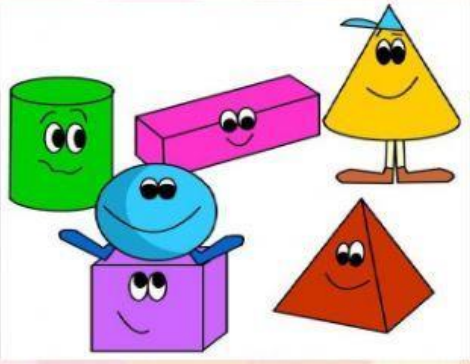

Parte I

CUERPOS GEOMÉTRICOS

1. Completa la tabla.

CUERPO	NOMBRE COMPLETO	Nº DE BASES	Nº DE CARAS LATERALES	Nº DE VÉRTICES	Nº DE ARISTAS
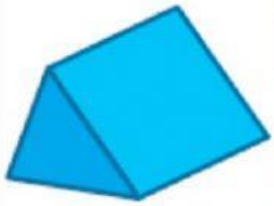					
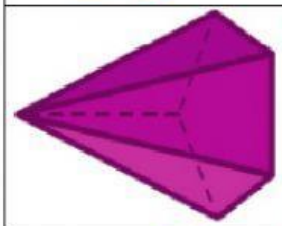					
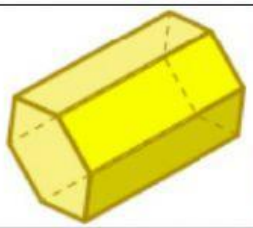					
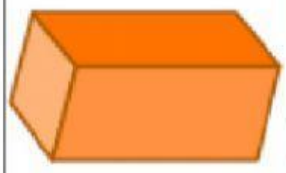					

2.

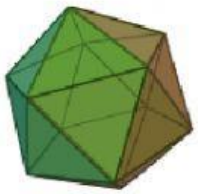

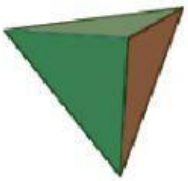

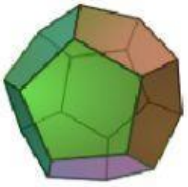

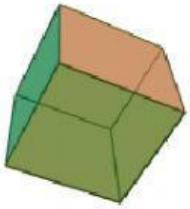

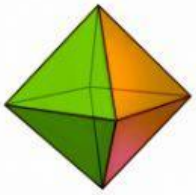

¿Cómo se denominan los siguientes poliedros?

3.

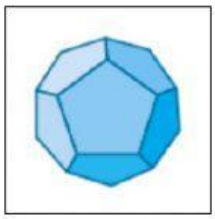

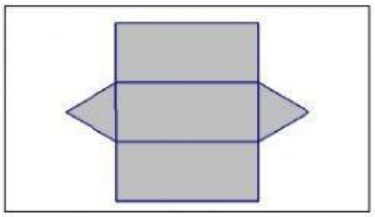

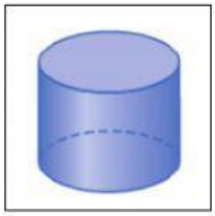

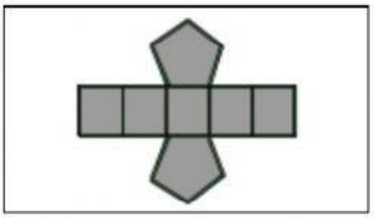

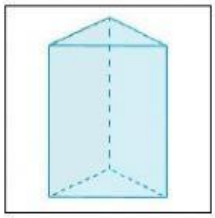

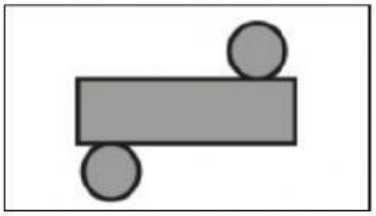

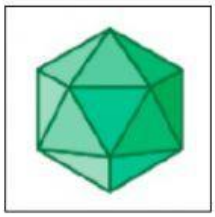

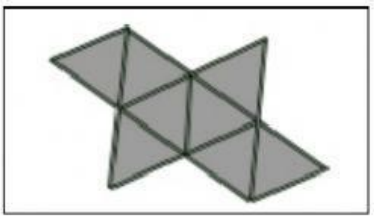

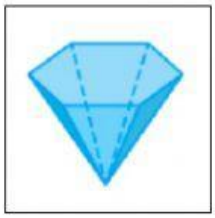

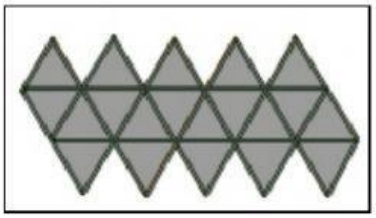

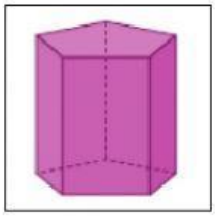

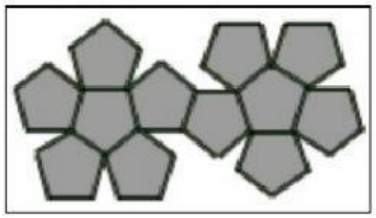

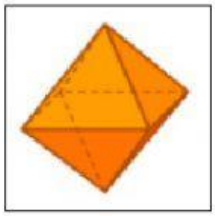

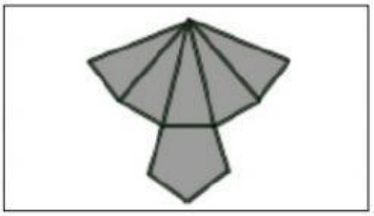

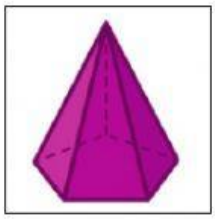

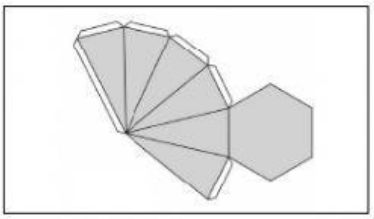

Une cada cuerpo con su desarrollo.