MATEMÁTICAS Singapur TEMA 11 - SUMAS REAGRUPANDO

COLEGIO DE FOMENTO MIRALVENT BILINGÜE CONCERTADO

1 Realiza estas sumas reagrupando:

dieces	unos
2	3
+	
	5

dieces	unos
2	3
+	
1	7

dieces	unos
3	1
+	
	9

dieces	unos
1	1
+	
	9

dieces	unos
1	7
+	
	7

dieces	unos
3	1
+	
	8

LIVEWORKSHEETS