Matemáticas Nombre: _____ N.L. _____

2° Fecha: _____ Grupo: _____

Conceptos

Une.

Harina	metro
ventana	kilo
agua	litro

Geometría

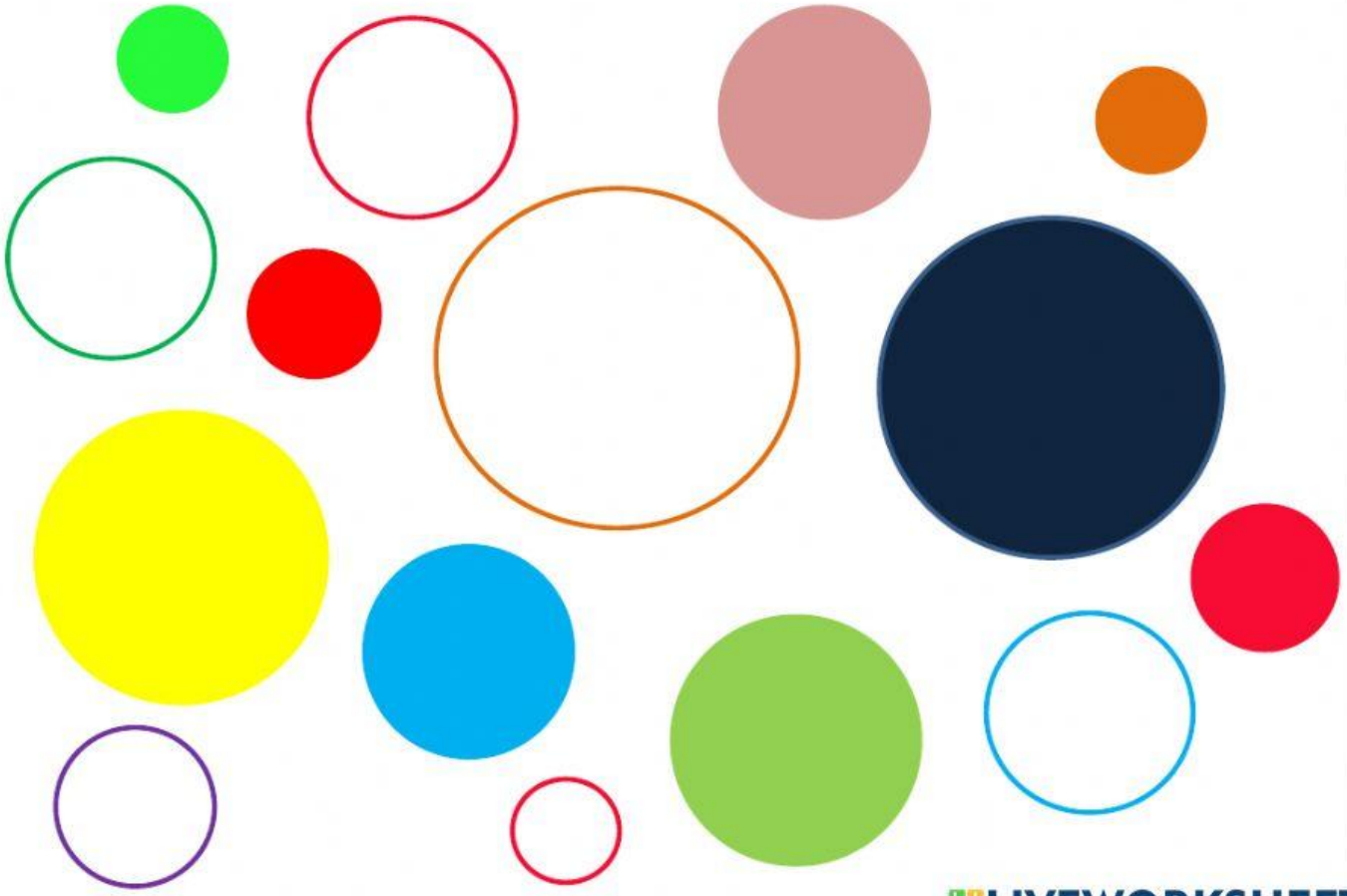

Cuenta.

¿Cuántas circunferencias hay? _____ ¿Y círculos?_____

LIVEWORKSHEETS

Selecciona las circunferencias

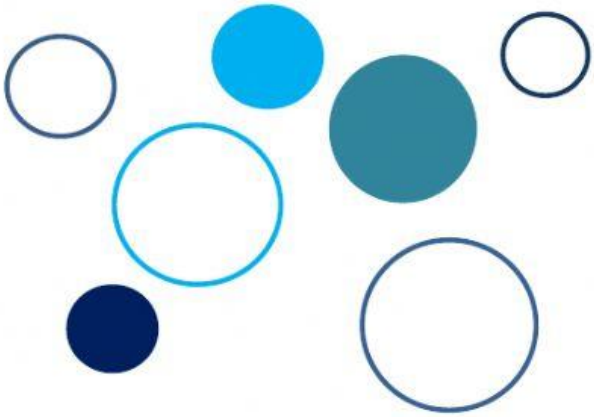

Selecciona los círculos

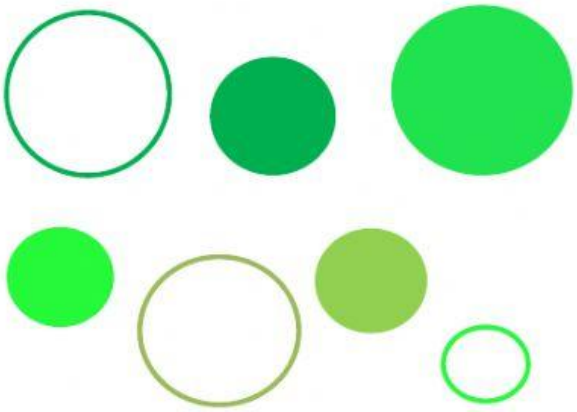

Problema

1.- Axel compró en la farmacia 25 cubrebocas. Cada uno costó $9. ¿Cuánto pagó?

Operación

Resultado

Mecanizaciones

	5	1	2			9	6	2				2	5				3	4				6	9
	3	2	4		-	6	3	1				x	7				x	7				x	7
+	1	3	2																				

LIVEWORKSHEETS