EVALUACIÓN PARCIAL DE FÓRMULAS DEL PERÍMETRO

[Seleccione la fecha]

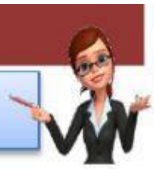

NOMBRE:

ESCRIBE LAS FÓRMULAS Y EL NOMBRE DE CADA FIGURA CON PURAS MAYÚSCULAS

FIGURA Y NOMBRE	PERIMETRO
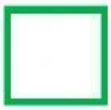	P= A=
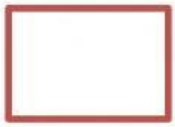	P= A=
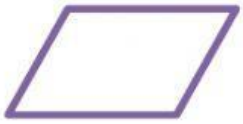	P= A=
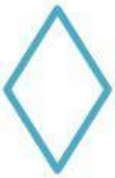	P= A=
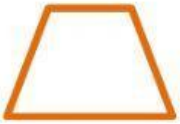	P= A=
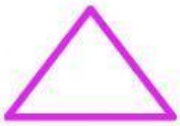	P= A=
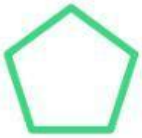	P= A=

LIVEWORKSHEETS