3ª. EVALUACIÓN PARCIAL DE FÓRMULAS DEL PERÍMETRO [Seleccione la fecha]

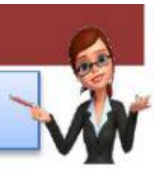

NOMBRE:

ESCRIBE LAS FÓRMULAS Y EL NOMBRE DE CADA FIGURA CON PURAS MAYÚSCULAS

FIGURA Y NOMBRE	PERIMETRO
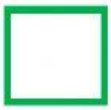	P=
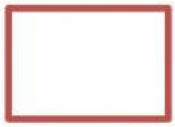	P=
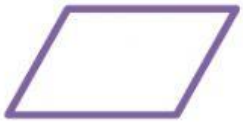	P=
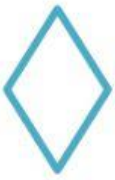	P=
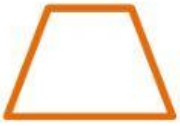	P =
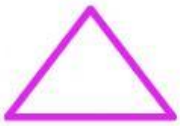	P =
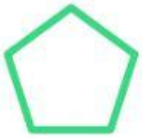	P =

LIVEWORKSHEETS