CUERPOS REDONDOS

Los cuerpos redondos son cuerpos geométricos que no están delimitados por polígonos, sino por alguna superficie curva, como el cilindro, el cono y la esfera.

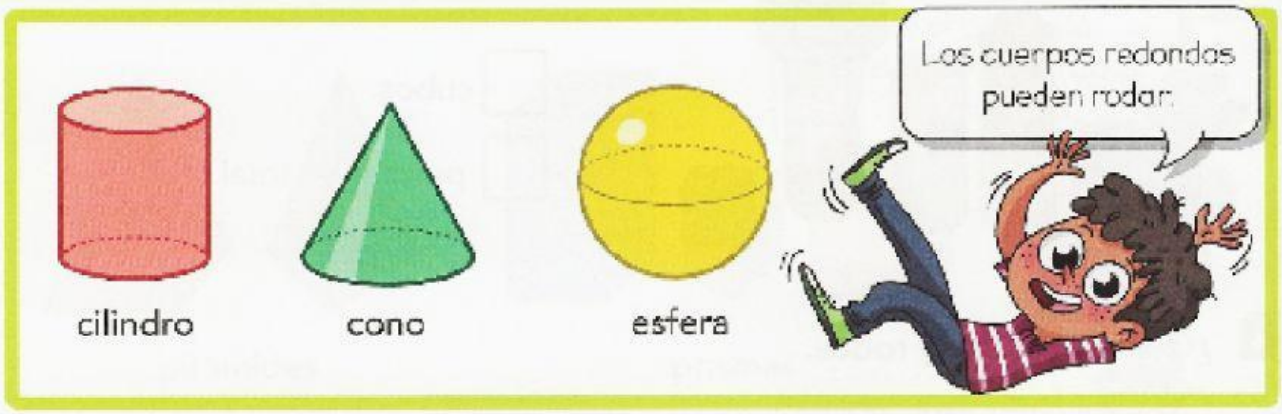

¿Qué forma tienen estos objetos? Escribe cilindro, cono o esfera.

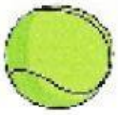

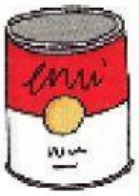

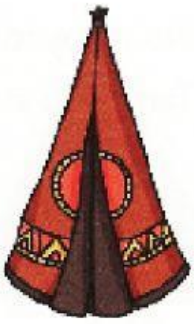

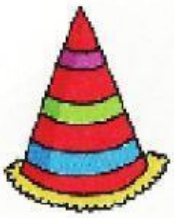

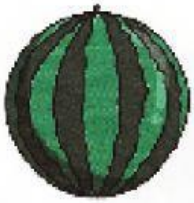

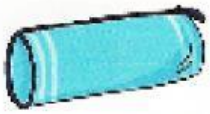

¿Cuáles son los cuerpos redondos? Marca

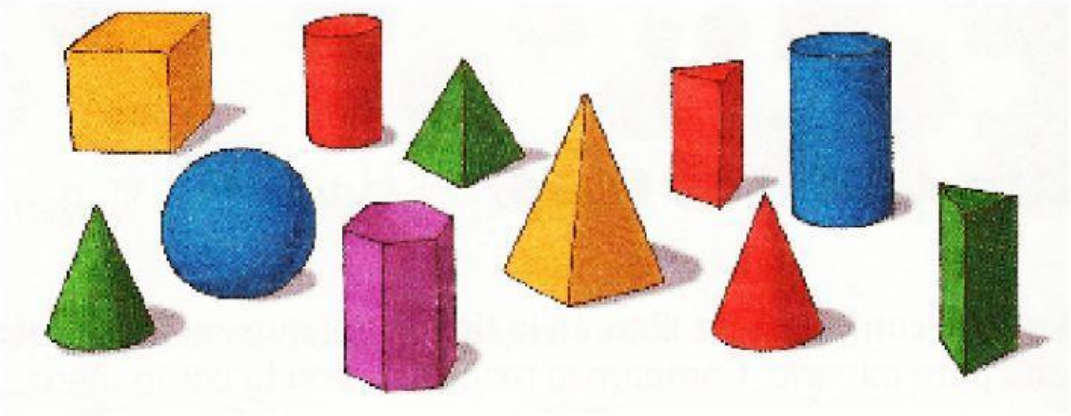

Escribe el nombre de cada cuerpo geométrico y responde.

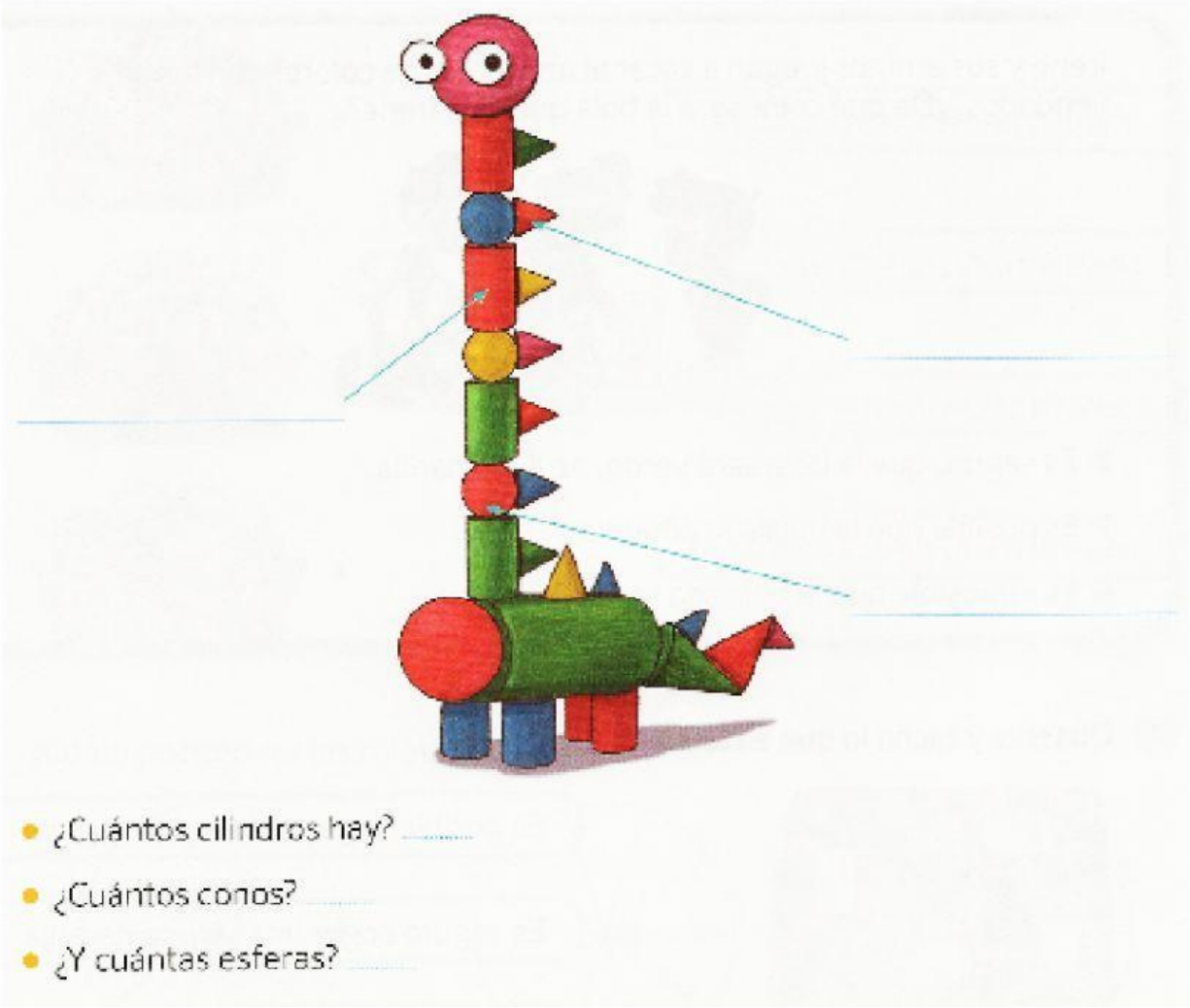

- ¿Cuántos cilindros hay? .....
- ¿Cuántos conos? .....
- ¿Y cuántas esferas? .....

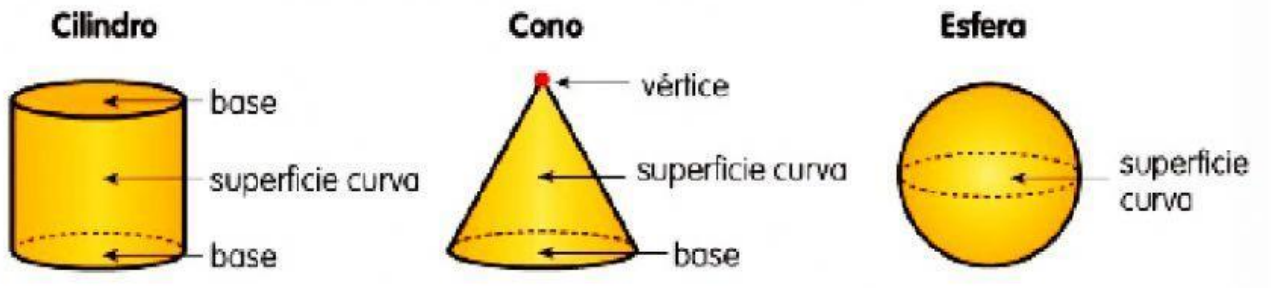

PARTES DE LOS CUERPOS REDONDOS

El cilindro tiene dos _____ y una _____.

El cono tiene una _____, un _____ y una

_____.

La esfera no tiene _____ y su superficie es totalmente

_____.