ACTIVIDAD EN CLASE

1.

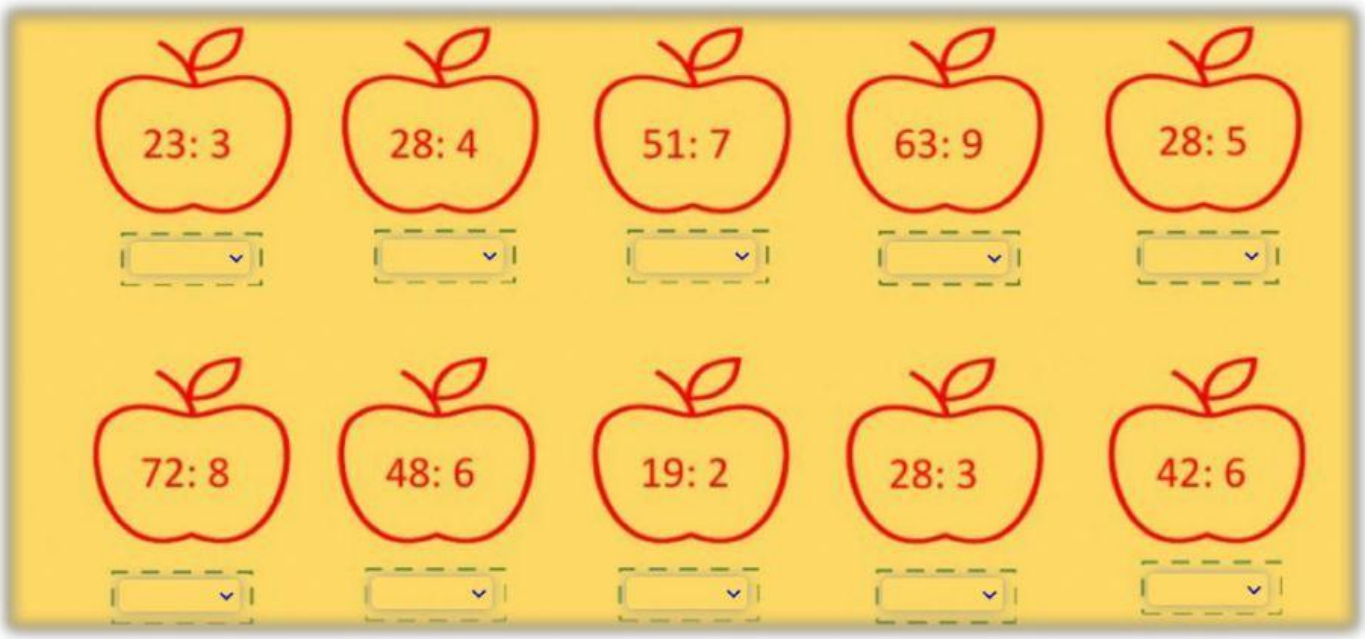

Seleccione una E en las divisiones exactas y una I en las divisiones inexactas.

2.

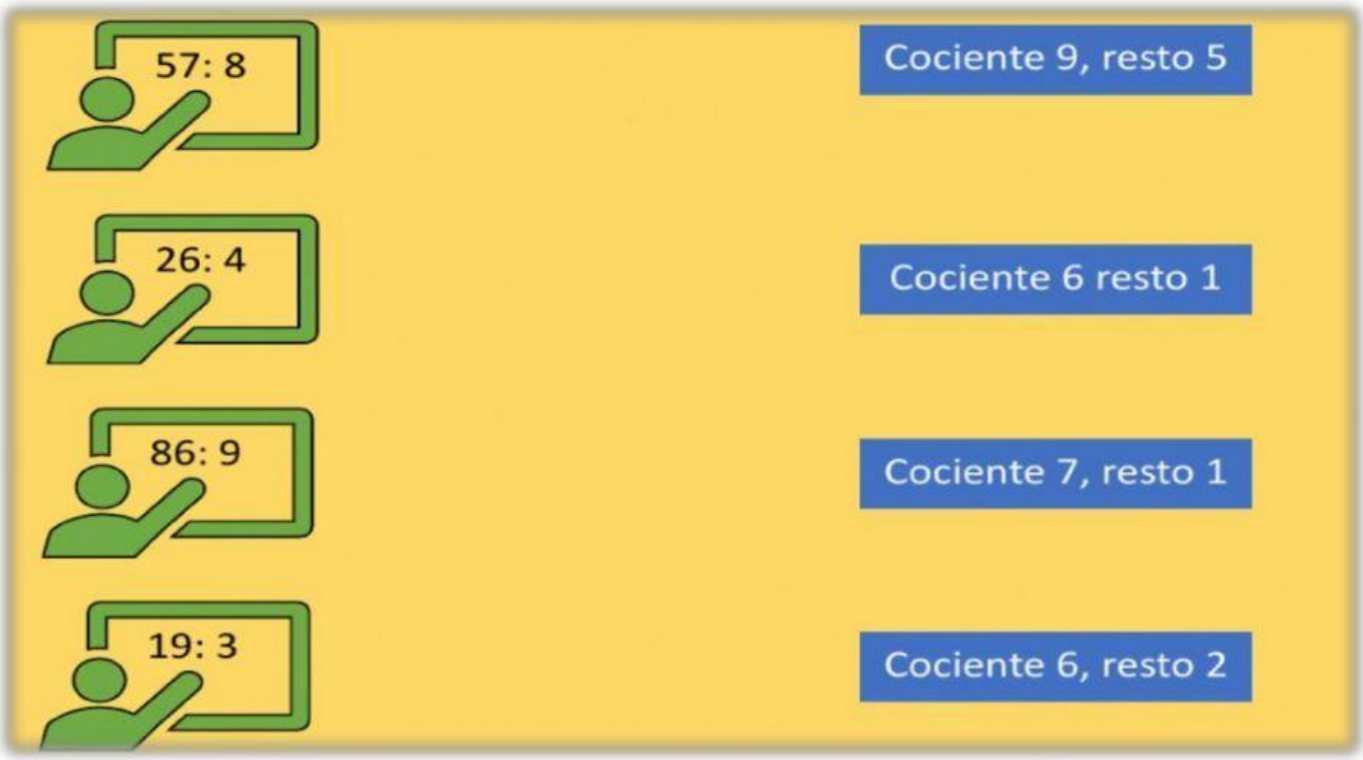

Una cada división con su solución.

LIVEWORKSHEETS