Volumen

Observa las siguientes imágenes para calcular el volumen de los objetos que se presenta

1.-

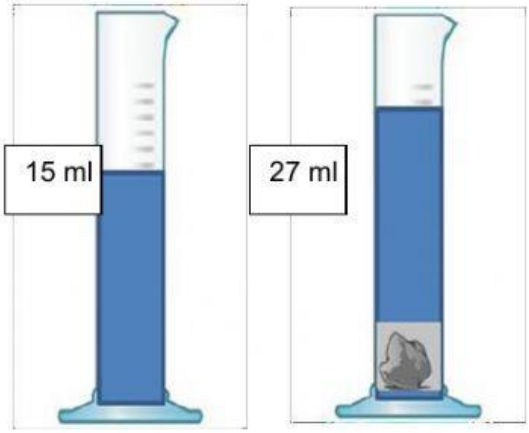

¿Cuál es el volumen de la piedra?

- 12 ml
- 15 cm^3
- 12 cm3

2.-

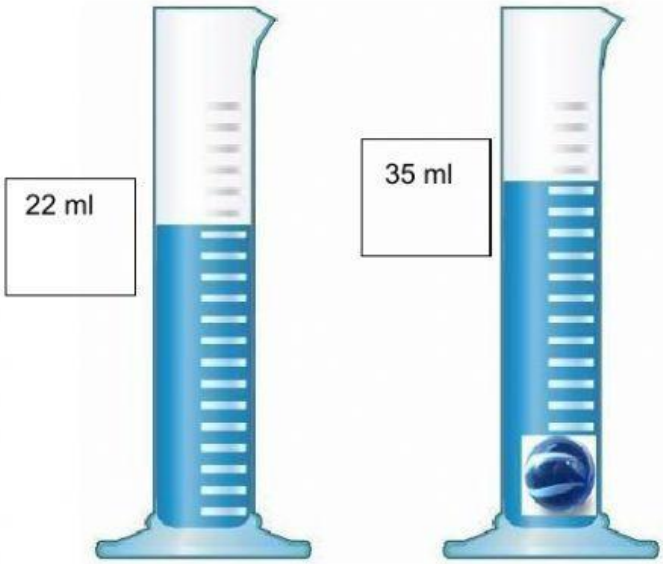

¿Cuál es el volumen de la pelota?

- 13 cm^3

  57 cm^3
- 13 ml

LIVEWORKSHEETS

3.

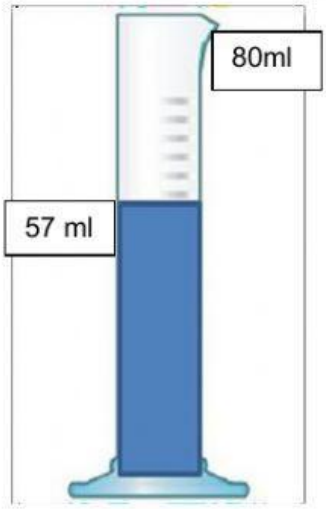

¿Cuánto líquido hay en la probeta?

4.

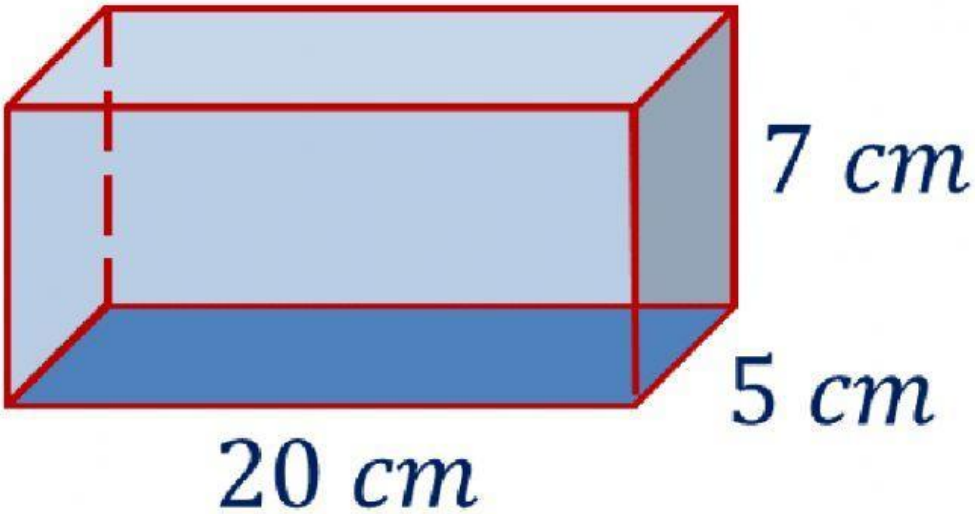

¿Cuál es el volumen del siguiente objeto?

_____ cm3

LIVEWORKSHEETS