SECRETARIA MUNICIPAL DE EDUCAÇÃO, CIÊNCIA E TECNOLOGIA

EDUCAÇÃO ILUMINA VIDAS

PREFEITURA DE CAMPOS UMA NOVA HISTÓRIA

ESCOLA MUNICIPAL CONSELHEIRO JOSINO	
LABORATÓRIO DE TECNOLOGIAS DIGITAIS	
PROFESSORA: Andréa Jardim	**DATA:**
ALUNO (A):	**TURMA:** 1º ano
CAMPO DO CONHECIMENTO: Matemática	**CÓDIGO:** EF01MA21
HABILIDADES: Leitura de tabelas e gráficos de colunas simples. Ler dados expressos em tabelas.	

Sistema Monetário

LIVEWORKSHEETS

1.

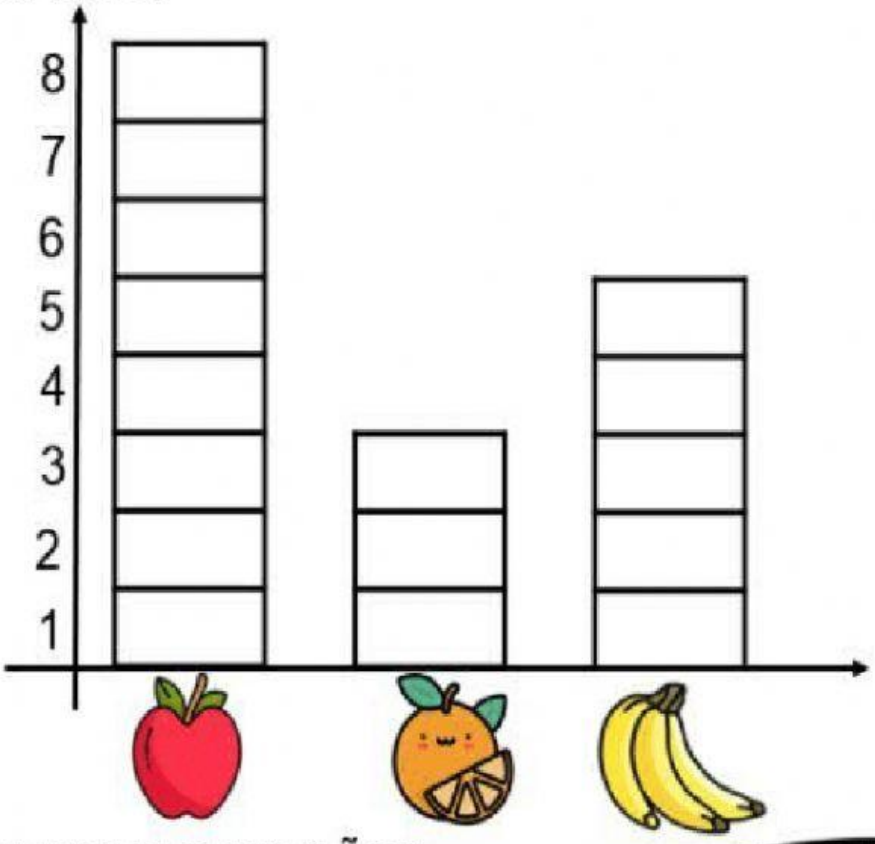

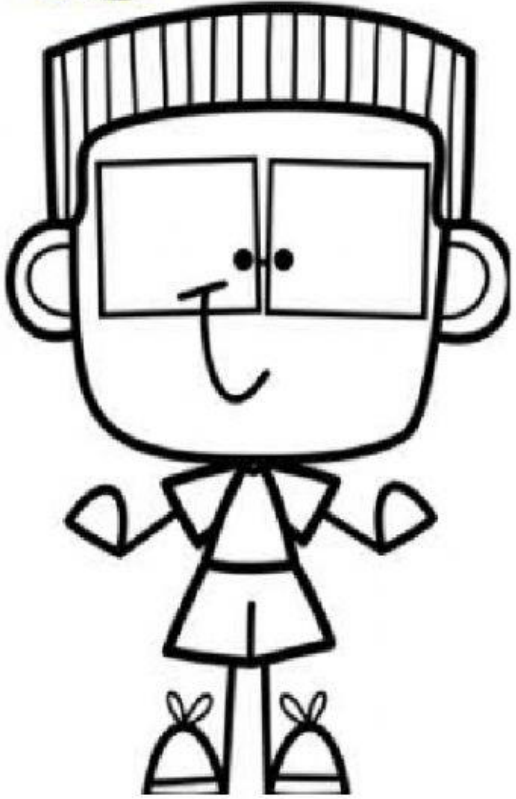

OBSERVE O GRÁFICO DE FRUTAS QUE CAIO COMPROU.

A)QUANTOS MAÇÃS?

B) QUANTAS LARANJAS?

C) QUANTAS BANANAS?

LIVEWORKSHEETS

Carlos adora brinquedos. Veja a quantidade que ele tem no quadro abaixo:

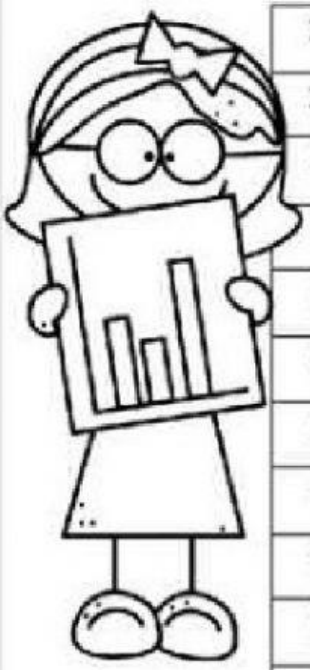

11				
10				
9				
8				
7				
6				
5				
4				
3				
2				
1				

De acordo com o quadro, responda:

Quantos brinquedos ao todo ele tem:

- Cavalinho: ☐
- Bicicleta: ☐
- Bola: ☐
- Caminhão: ☐

LIVEWORKSHEETS

BRINCADEIRA: ACERTE A BOLA NA CESTA

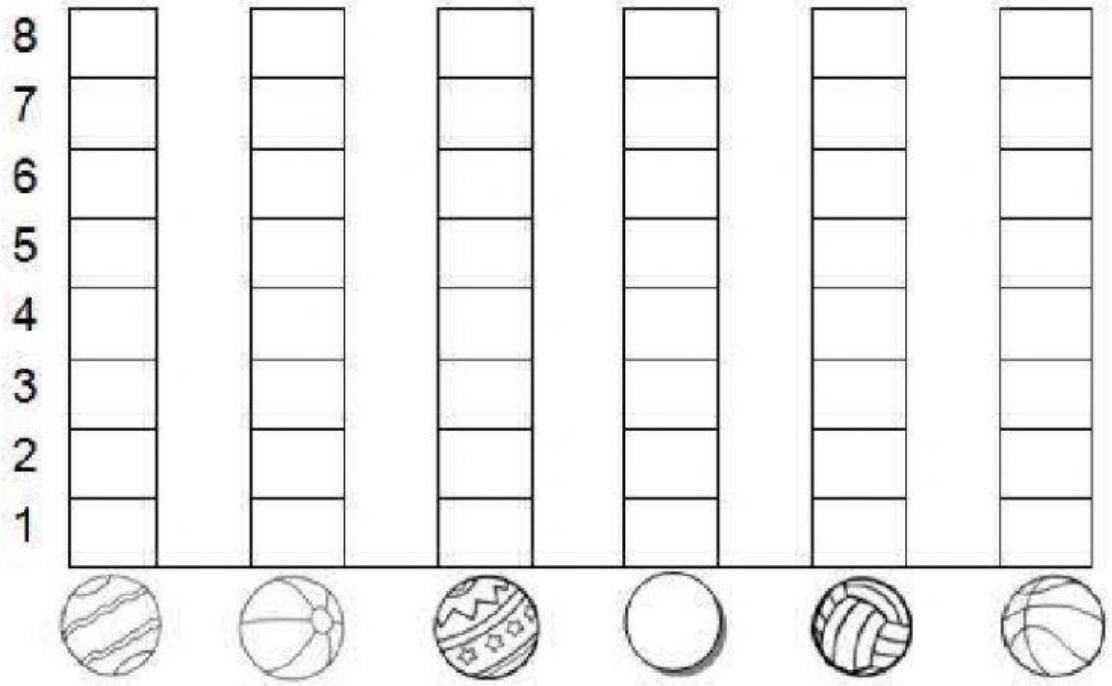

- DESCUBRA QUANTAS BOLAS, CADA CRIANÇA ACERTOU NA CESTA:

CRIANÇAS	QUANTIDADE DE BOLAS NA CESTA	NÚMERO
CARLOS		
FELIPE		
PEDRO		
GIOVANI		
VÍTOR		
FÁBIO		

- AGORA, VOCÊ DEVERÁ **MARCAR** O GRÁFICO COM AS INFORMAÇÕES DA TABELA QUE VOCÊ ACABOU DE COMPLETAR:

LIVEWORKSHEETS