CHE COSA MANCA?

1 COMPLETA LA TABELLA CON LE QUANTITÀ, I NUMERI SCOMPOSTI IN DECINE E UNITÀ E I NOMI MANCANTI.
TRASCINA LE CANNUCCE (1 DA) AL POSTO GIUSTO
RICORDA: È UNA DECINA.

QUANTITÀ	DECINE (da)	UNITÀ (u)	NOME
	.....	.....	DICIASSETTE
	2	0	.....
		2	DUE
	1	.....	.....
	.....	.....	DIECI
		5	.....
	.....	.....	.....