matemática
2° básico

nombre

curso fecha

ACTIVIDADES: LEER Y ESCRIBIR NÚMEROS MENORES DE 50 B

1.

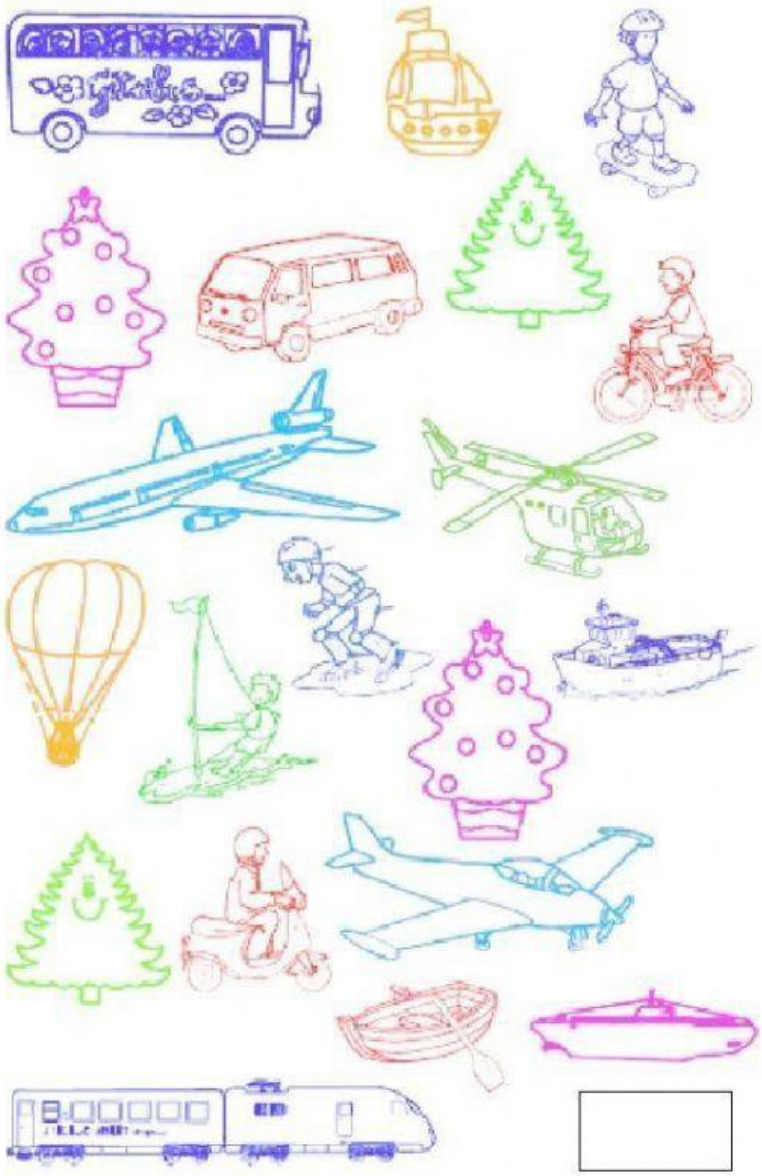

Cuente cuántos medios de transportes hay en la lámina y escriba la cantidad en el recuadro inferior.

LIVEWORKSHEETS

2. Complete la siguiente tabla con los números que faltan

0	1	2	3	4	5	6		8	9
				14					
20		22							
30					35		37		
40		42							

3.

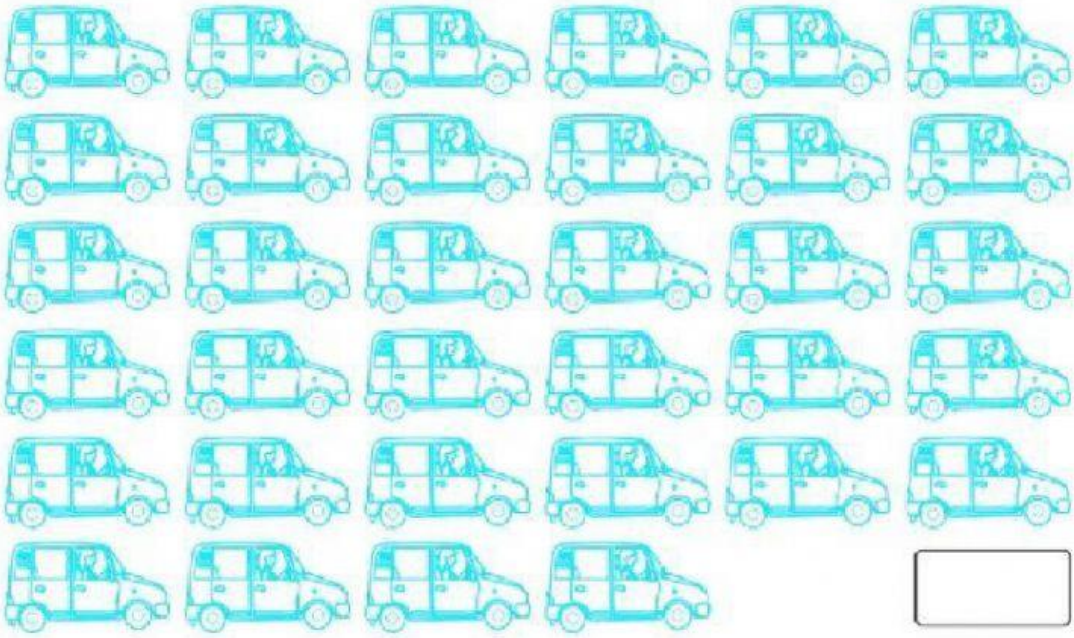

Cuente los autos y anote la cantidad en el recuadro inferior.

LIVEWORKSHEETS

4.

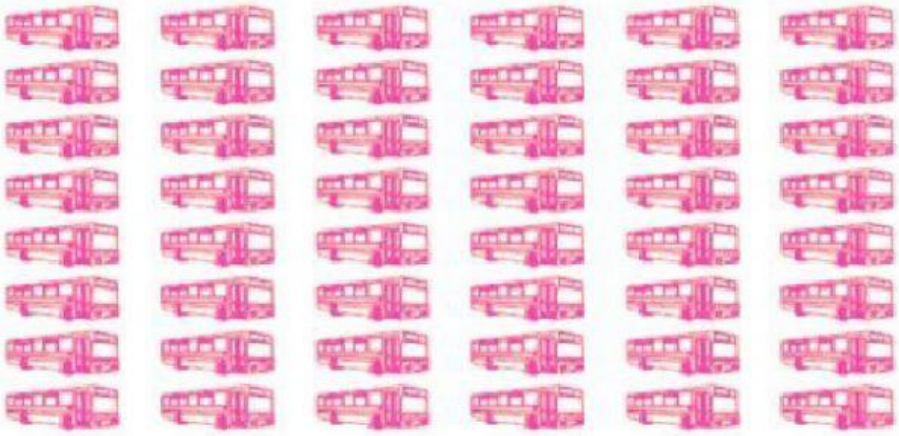

Cuente los buses y escriba la cantidad total en el recuadro de la derecha.

5. Cuente los elementos y una con una línea cada imagen con el número correspondiente.

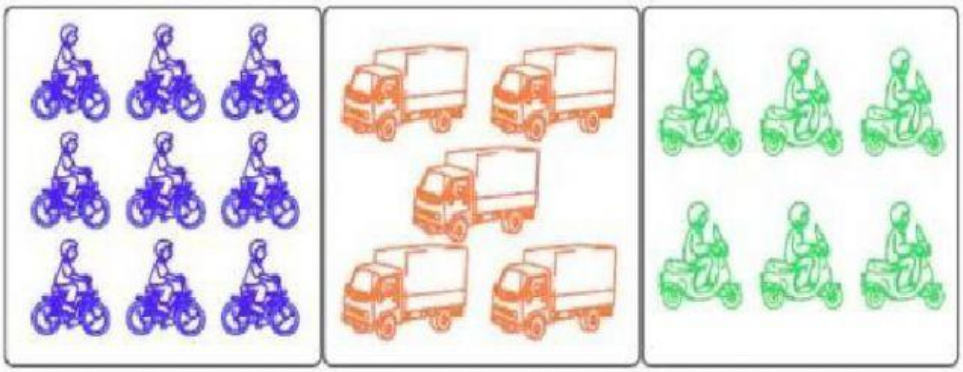

12	6	15	9	18	5

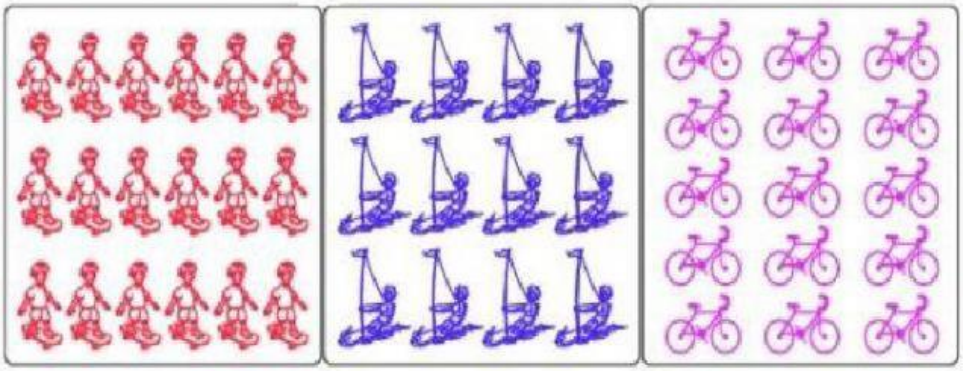

LIVEWORKSHEETS

6.

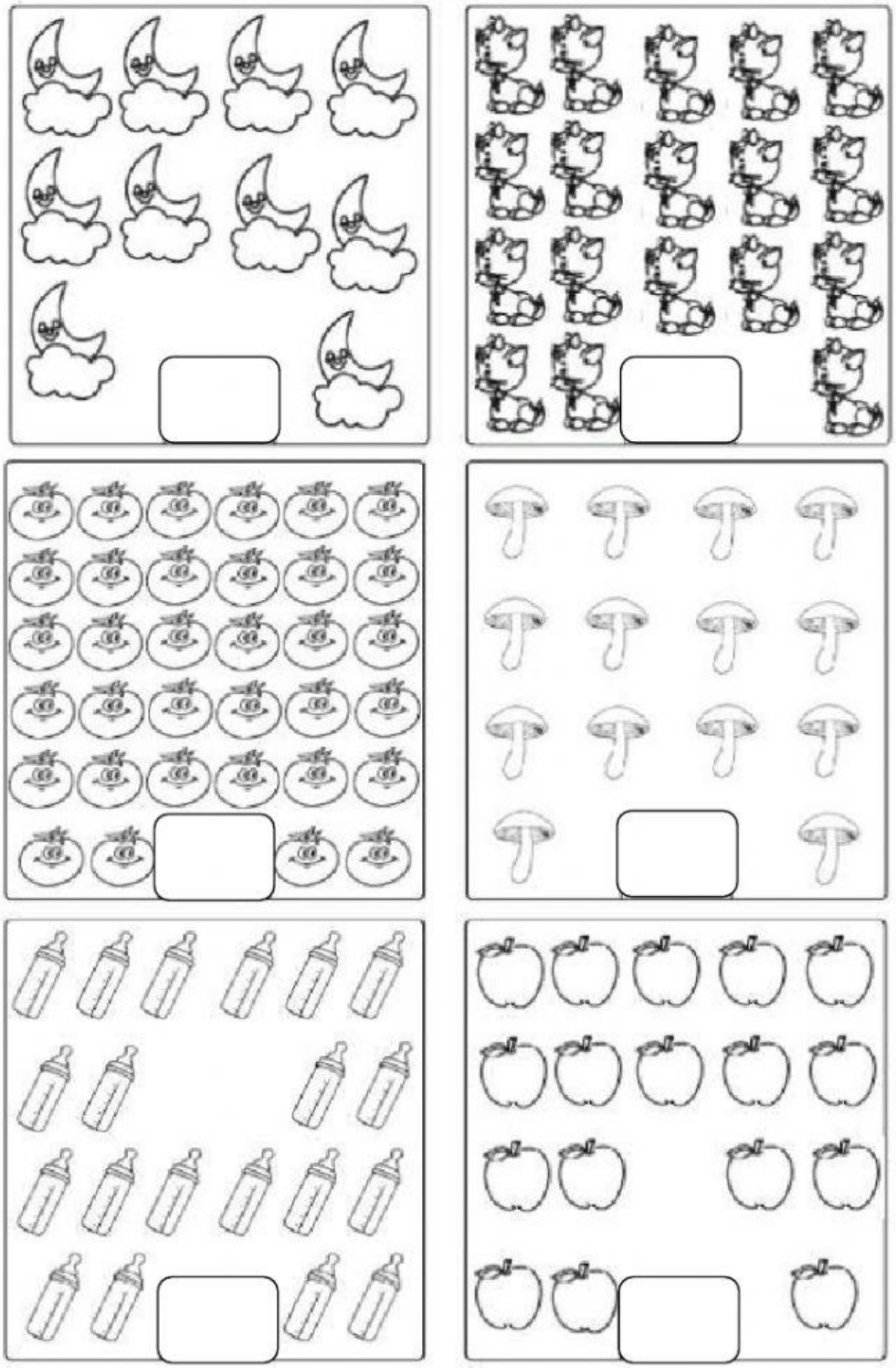

Cuente los elementos de cada conjunto y escriba la cantidad

LIVEWORKSHEETS