Profesoras: Teresa Guadalupe/Carolina Montero.

Evaluación adaptada: Ciencias naturales

Objetivo: Identificar los estados del agua y su ciclo.

1.

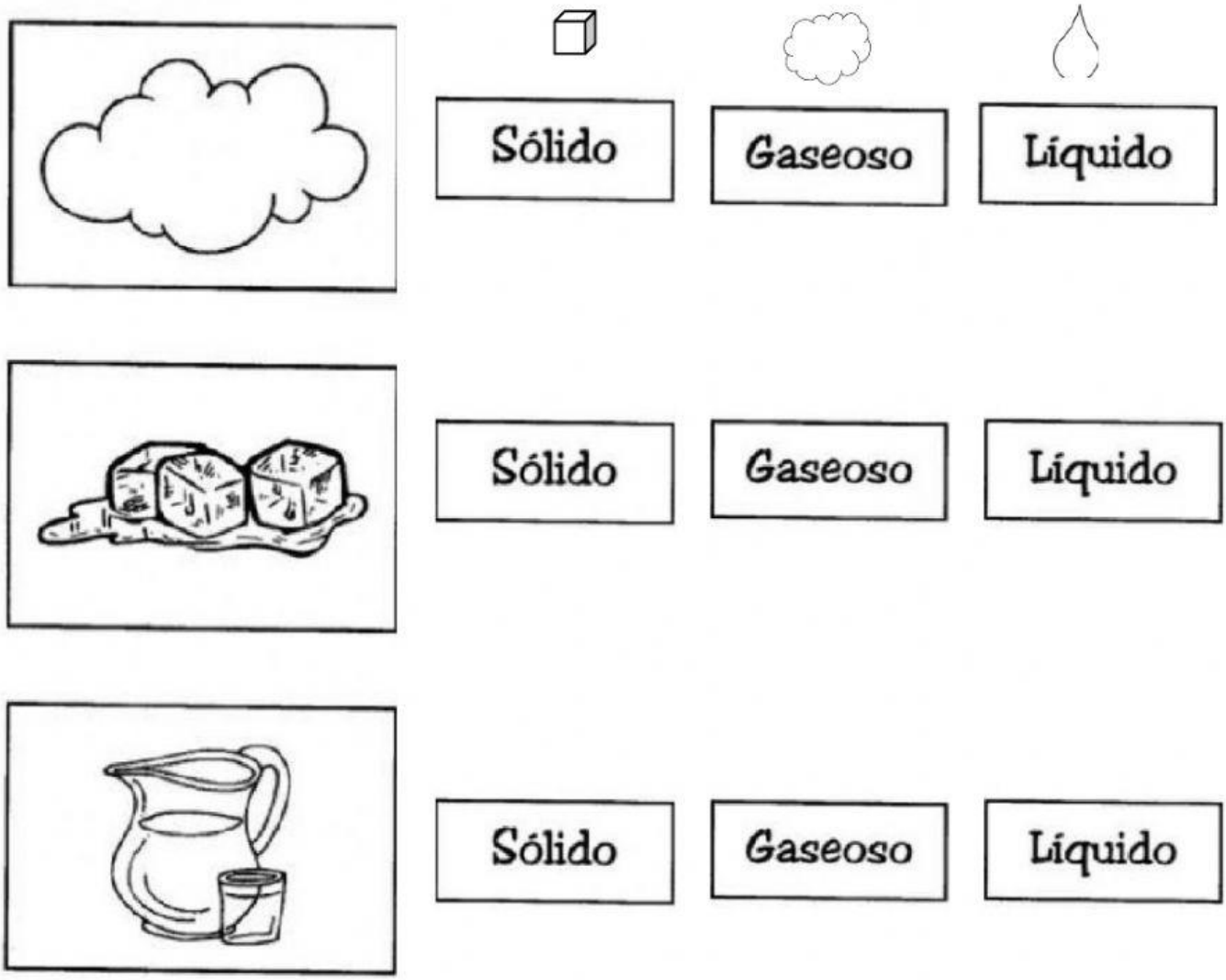

Marca en qué estado se encuentra el agua en las imágenes (6pts).

LIVEWORKSHEETS

2.

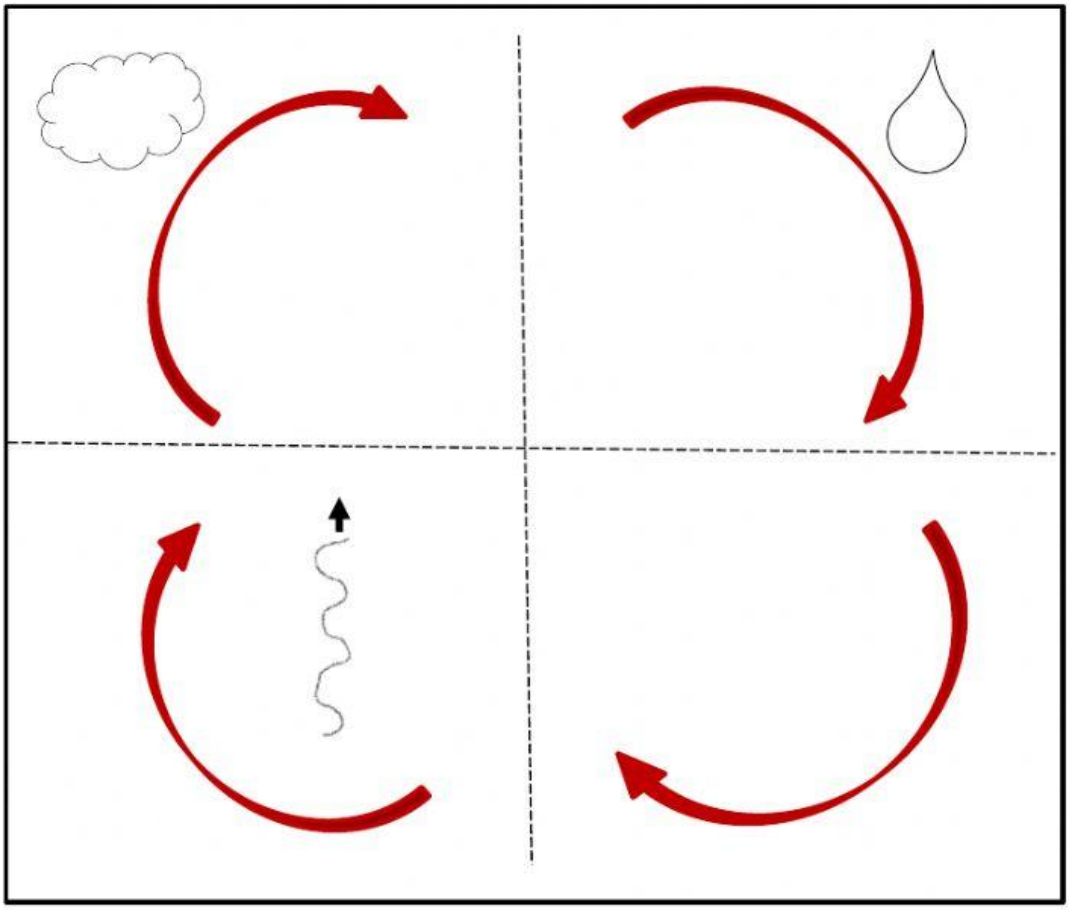

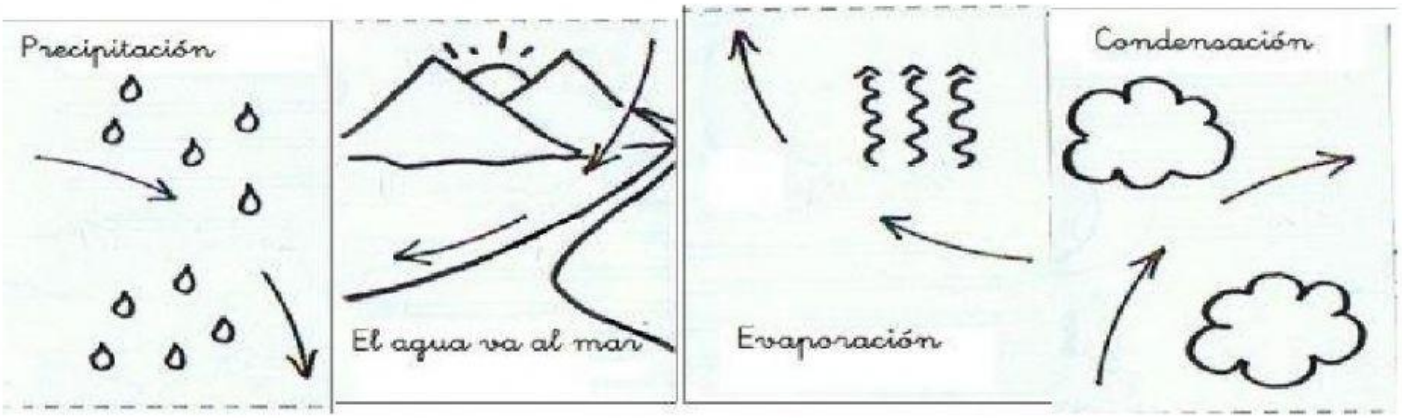

Ordena El "ciclo del agua".

   Arrastra cada imagen a su recuadro correspondiente (8pts).

LIVEWORKSHEETS

3.

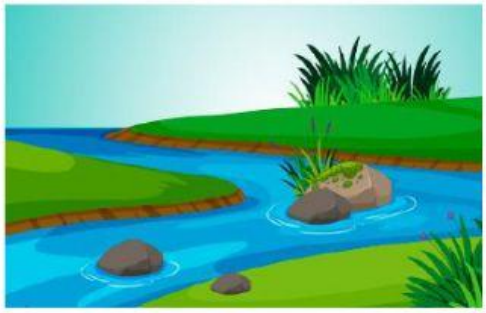

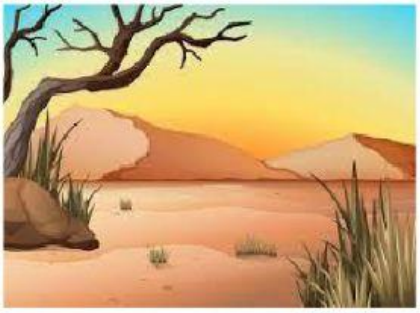

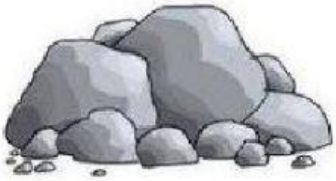

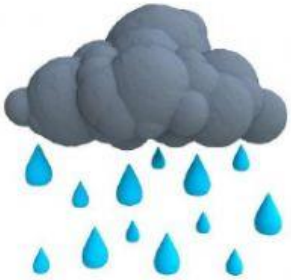

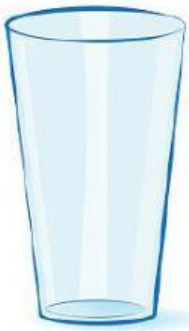

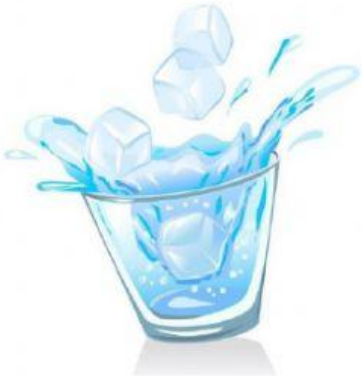

Selecciona las imágenes donde se muestra agua (6 pts).

LIVEWORKSHEETS