	ACADEMIA AERONÁUTICA "MAYOR PEDRO TRAVERSARI" *"Disciplinar, Aprender y Enseñar es la llave para triunfar"* COMPUTACIÓN	**Año Lectivo 2021 - 2022**

TEMA: Mapas Felices

Arrastre las flechas para que el Flurb llegue a la fruta.

1.

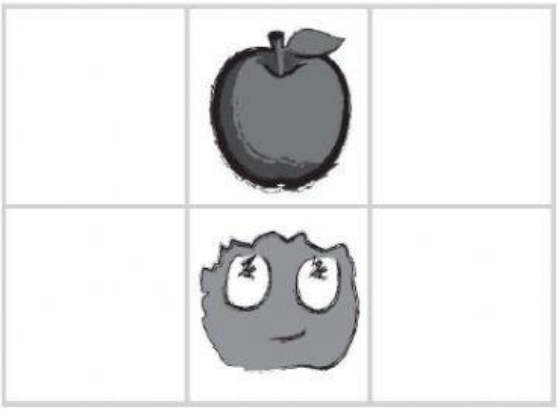

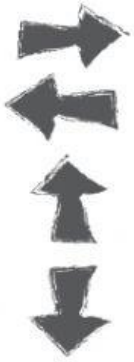

¿En qué dirección debe ir el Flurb para llegar a la fruta?

2.

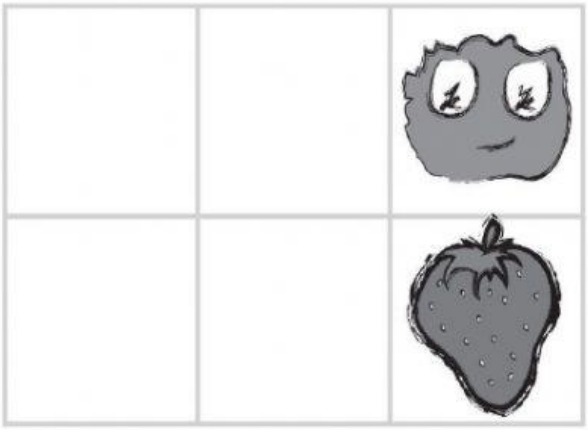

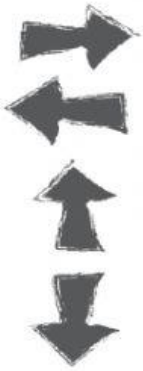

¿En qué dirección debe ir el Flurb para llegar a la fruta?

3.

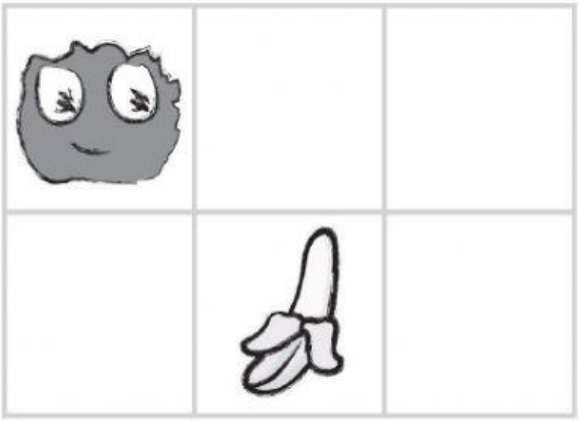

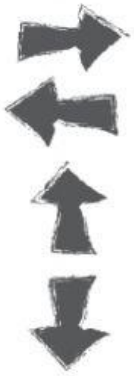

¿En qué dos direcciones debe ir el Flurb para llegar a la fruta?

LIVEWORKSHEETS

4.

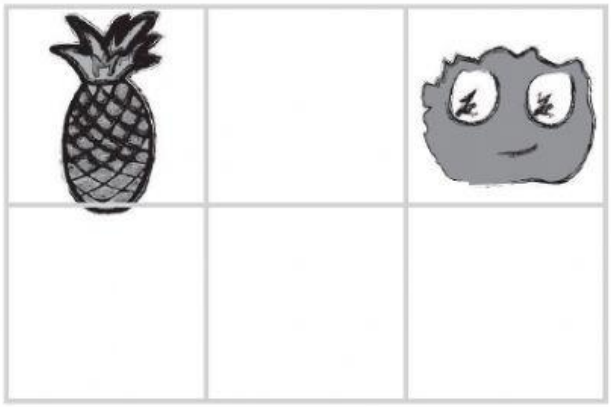

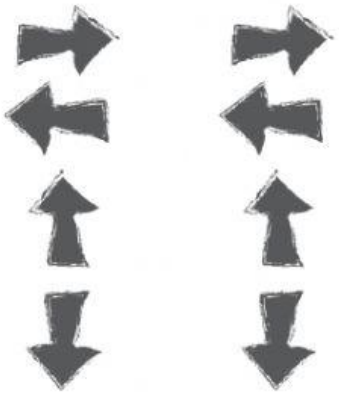

¿En qué dos direcciones debe ir el Flurb para llegar a la fruta?

5.

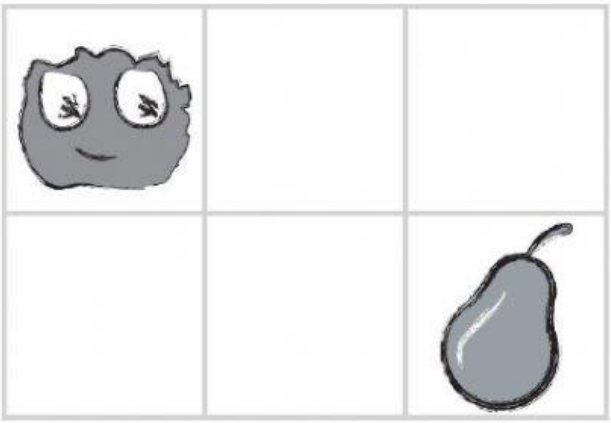

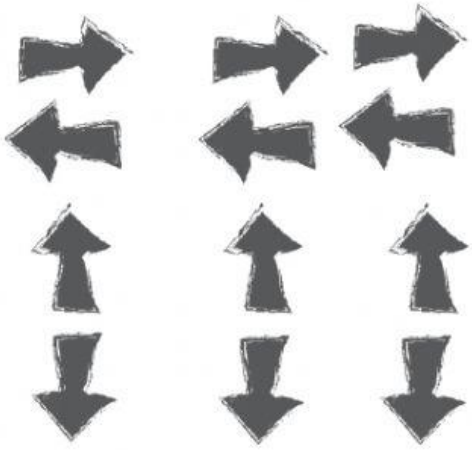

¿Qué debe hacer el Flurb para llegar a la fruta?

6.

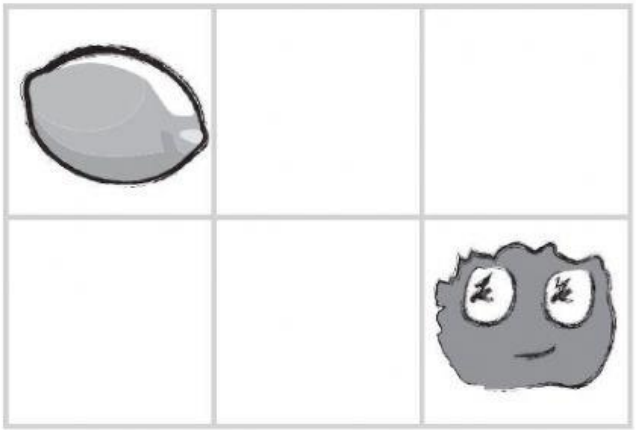

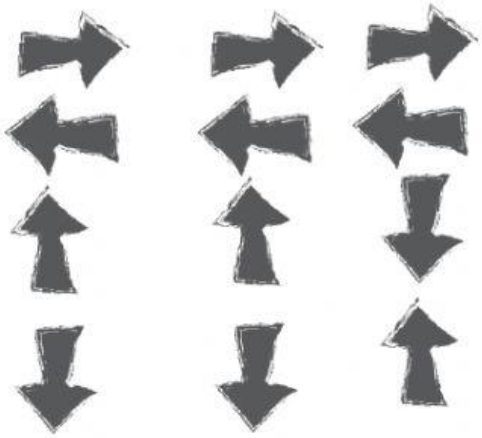

¿Qué debe hacer el Flurb para llegar a la fruta?

LIVEWORKSHEETS