# POLÍGONOS Y POLIEDROS

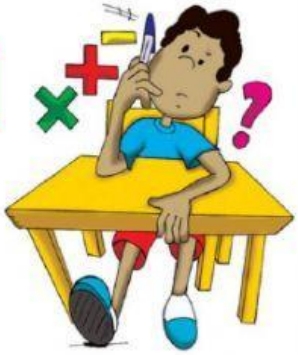

1.

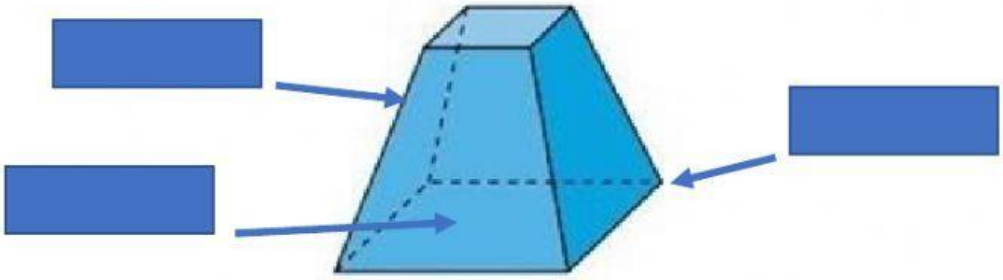

Señala las partes del poliedro.

2. Completa la tabla.

| Figura | Número de caras o lados | Figura o cuerpo | Número de Vértices | Nombre común |
|---|---|---|---|---|
| 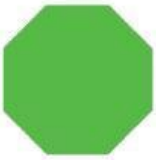 | | | | |
| 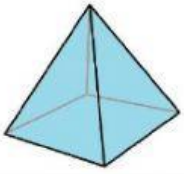 | | | | |
| 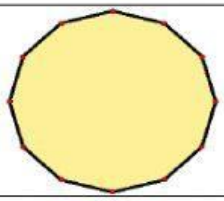 | | | | |
| 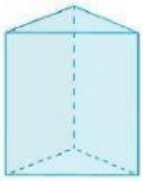 | | | | |

LIVEWORKSHEETS

3.

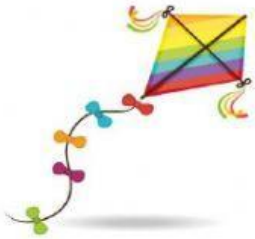

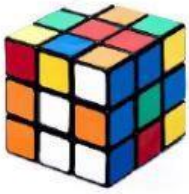

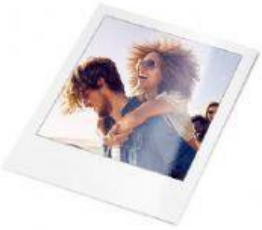

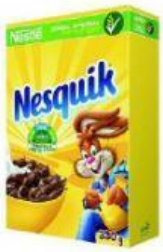

Coloca cada objeto de acuerdo con el tipo de figura o cuerpo geométrico que representa.

| POLÍGONO REGULAR | POLÍGONO IRREGULAR |
|---|---|
| | |
| POLIEDRO REGULAR | POLIEDRO IRREGULAR |
| | |

4.

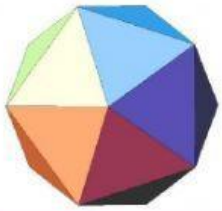

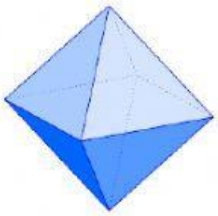

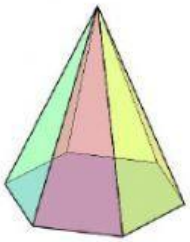

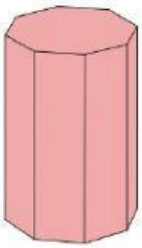

Elige el nombre correcto en cada figura.

LIVEWORKSHEETS