Colegio Emprender Temuco.
Matemática. 3° A-B

Hora reloj digital

1.- Escribe con palabras la hora que se señala el reloj digital.

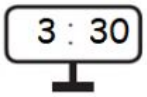

_____

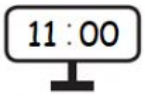

_____

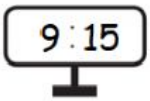

_____

2.- Representa las siguientes horas en relojes digitales.

a) Dos y media: 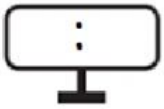

b) Tres de la tarde con quince minutos. 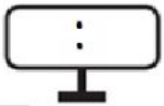

c) Diez en punto de la noche 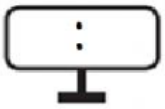

d) Doce de la noche: 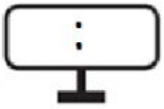

3.-

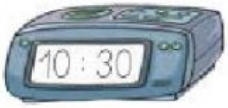

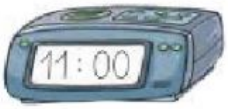

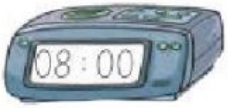

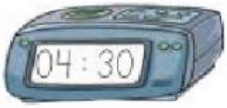

Relaciona uniendo con una línea.

Cuatro y media | Ocho en punto | Diez y media | Once en punto

LIVEWORKSHEETS