Segundo grado de primaria

GEOPLANO

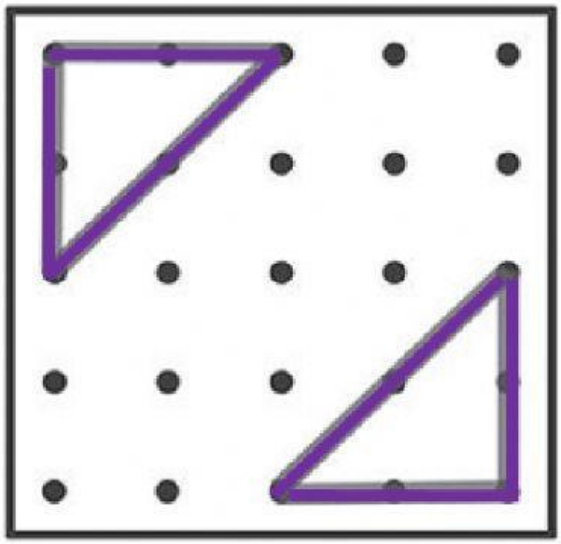

¿Cuántos puntos hay en el perímetro

De ambas figuras?

¿Cuántos puntos hay dentro

De ambas figuras?

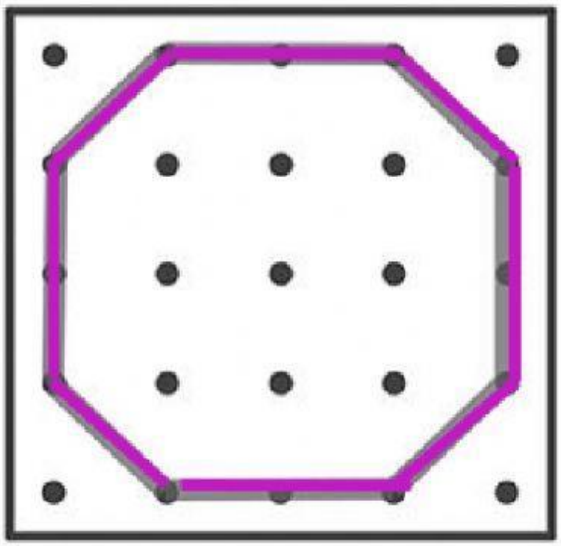

¿Cuántos puntos hay en el perímetro

de esta figura?

¿Cuántos puntos hay dentro

de esta figura?

LIVEWORKSHEETS

Segundo grado de primaria

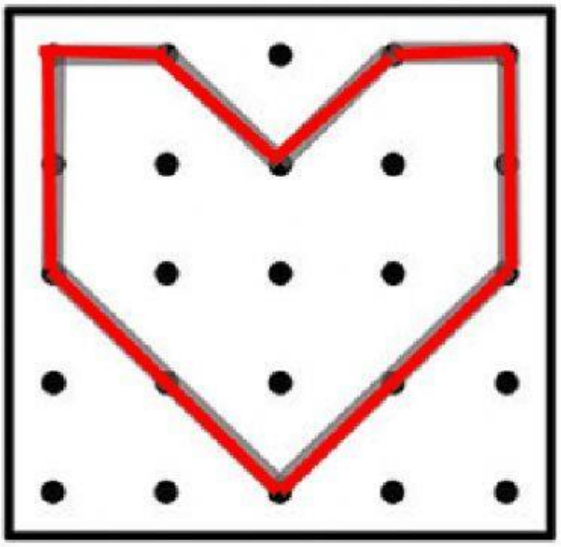

¿Cuántos puntos hay en el perímetro de esta figura?

¿Cuántos puntos hay dentro de esta figura?

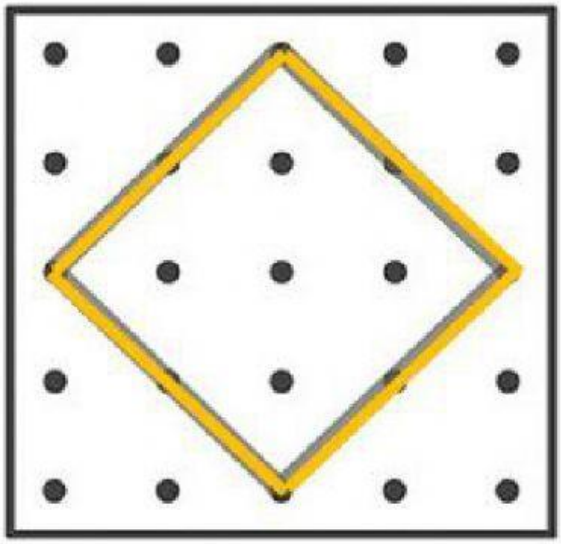

¿Cuántos puntos hay en el perímetro de esta figura?

¿Cuántos puntos hay dentro de esta figura?

LIVEWORKSHEETS