แบบฝึกทักษะที่ 4

คำชี้แจง จงบอกชนิดของรูปสามเหลี่ยมตามลักษณะของมุม

รูปสามเหลี่ยม	ชนิดของรูปสามเหลี่ยม เมื่อแบ่งตามลักษณะของมุม
1. 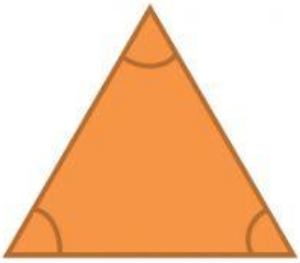	
2. 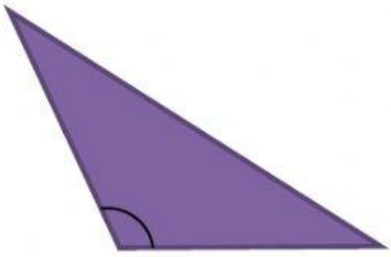	

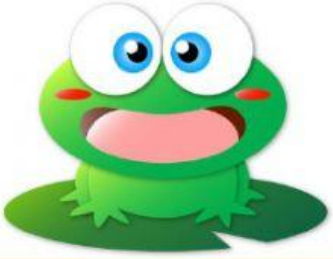

LIVEWORKSHEETS

รูปสามเหลี่ยม	ชนิดของรูปสามเหลี่ยม เมื่อแบ่งตามลักษณะของมุม
3. 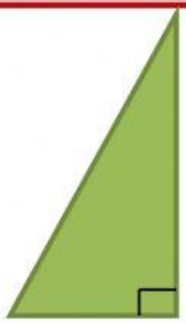	
4. 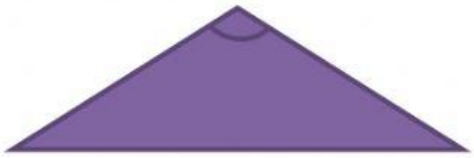	
5. 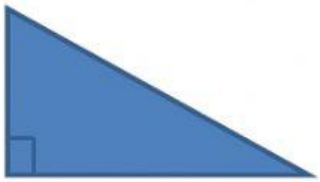	

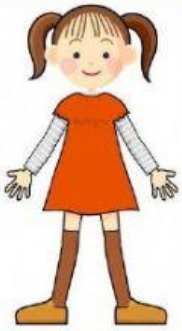

LIVEWORKSHEETS