EJERCICIO DE MATEMÀTICA
TEMA: FORMA GEOMETRICA

NOMBRE:

I. CIERTO Y FALS. COLOCA C PARA CIERTO Y F PARA FALSO.

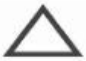
Esta figura geométrica es un triángulo.

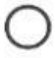
Esta figura geométrica es un rombo.

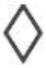
Esta figura geométrica es un cuadrado.

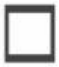
Esta figura geométrica es un rectángulo.

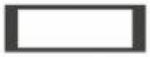
Esta figura geométrica es un rectángulo.

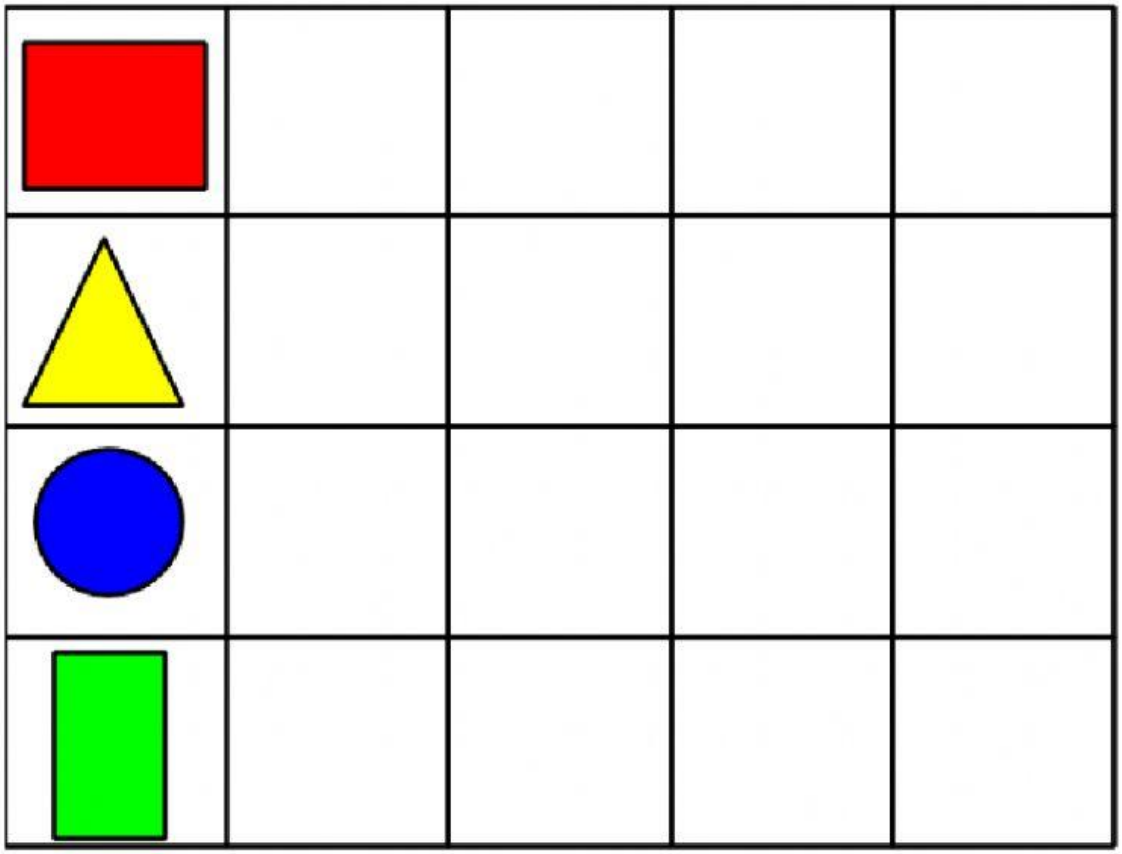

Observe los objeto y arrastra en su forma geométrica correcta.

LIVEWORKSHEETS
LIVEWORKSHEETS

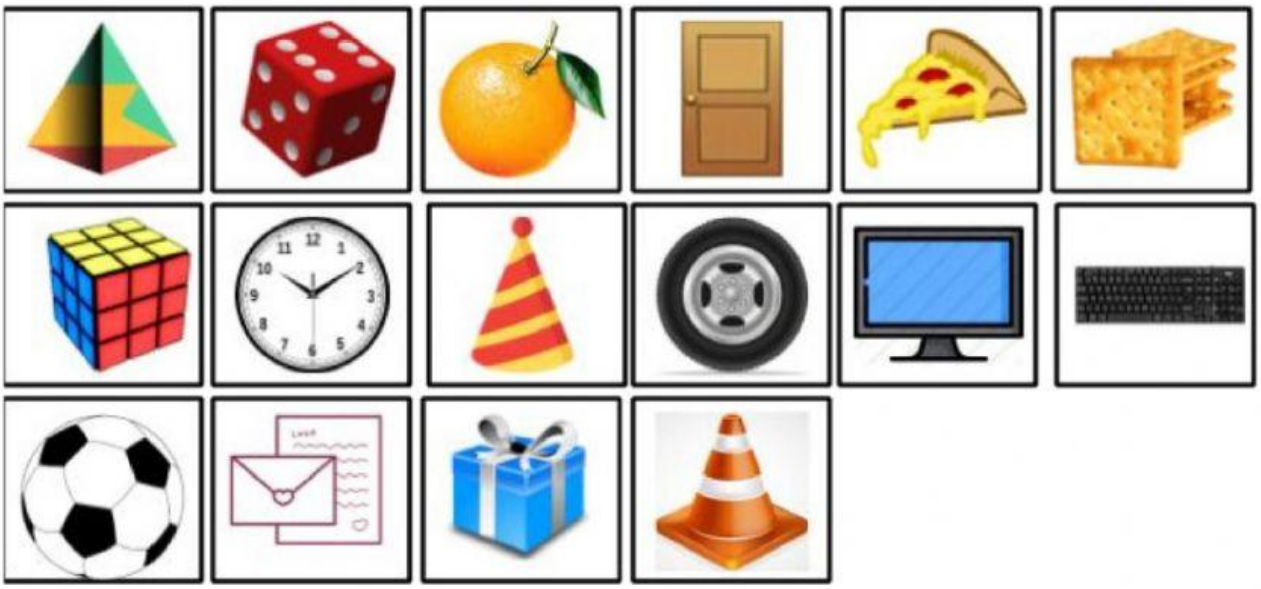

Escribe que figura geométrica es: rectángulo, rombo, circulo, cuadrado y triangulo.

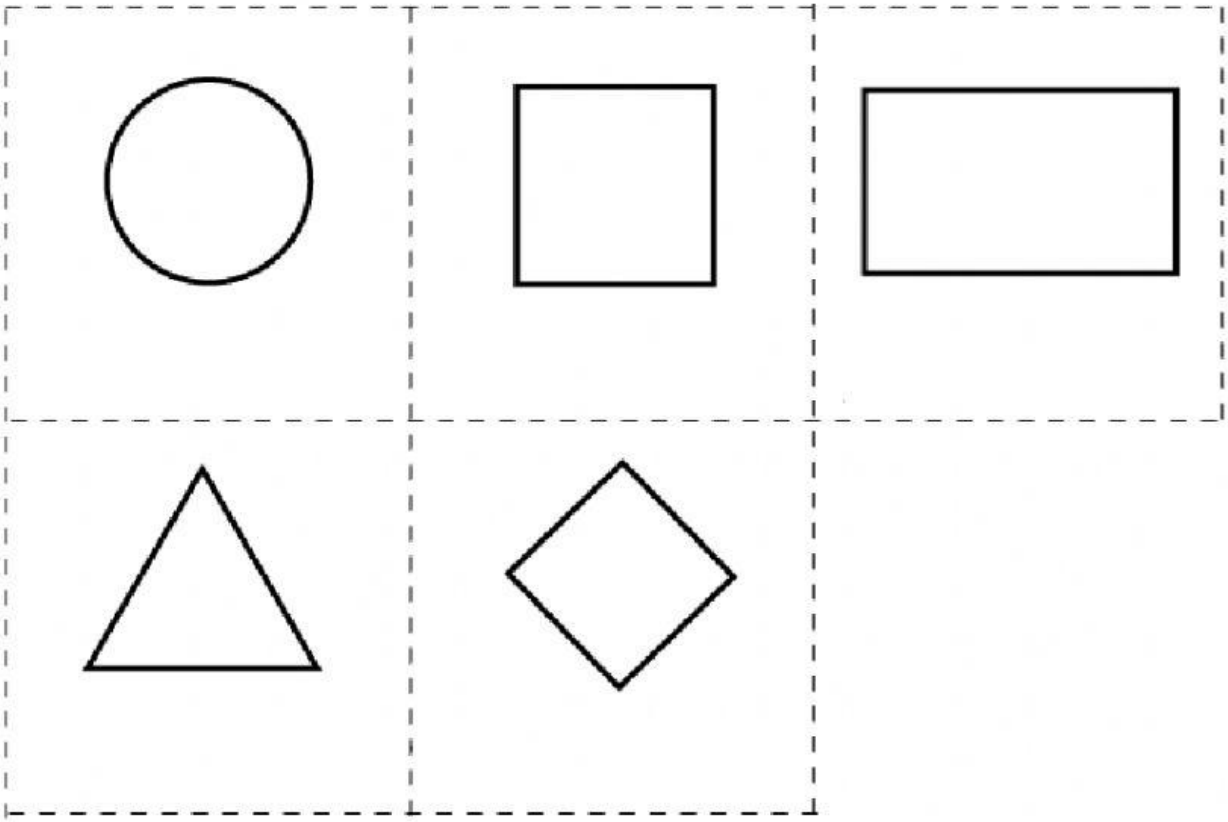

LIVEWORKSHEETS