اسم الطالب : ---------- الصف: ----------

اكتشف العدد

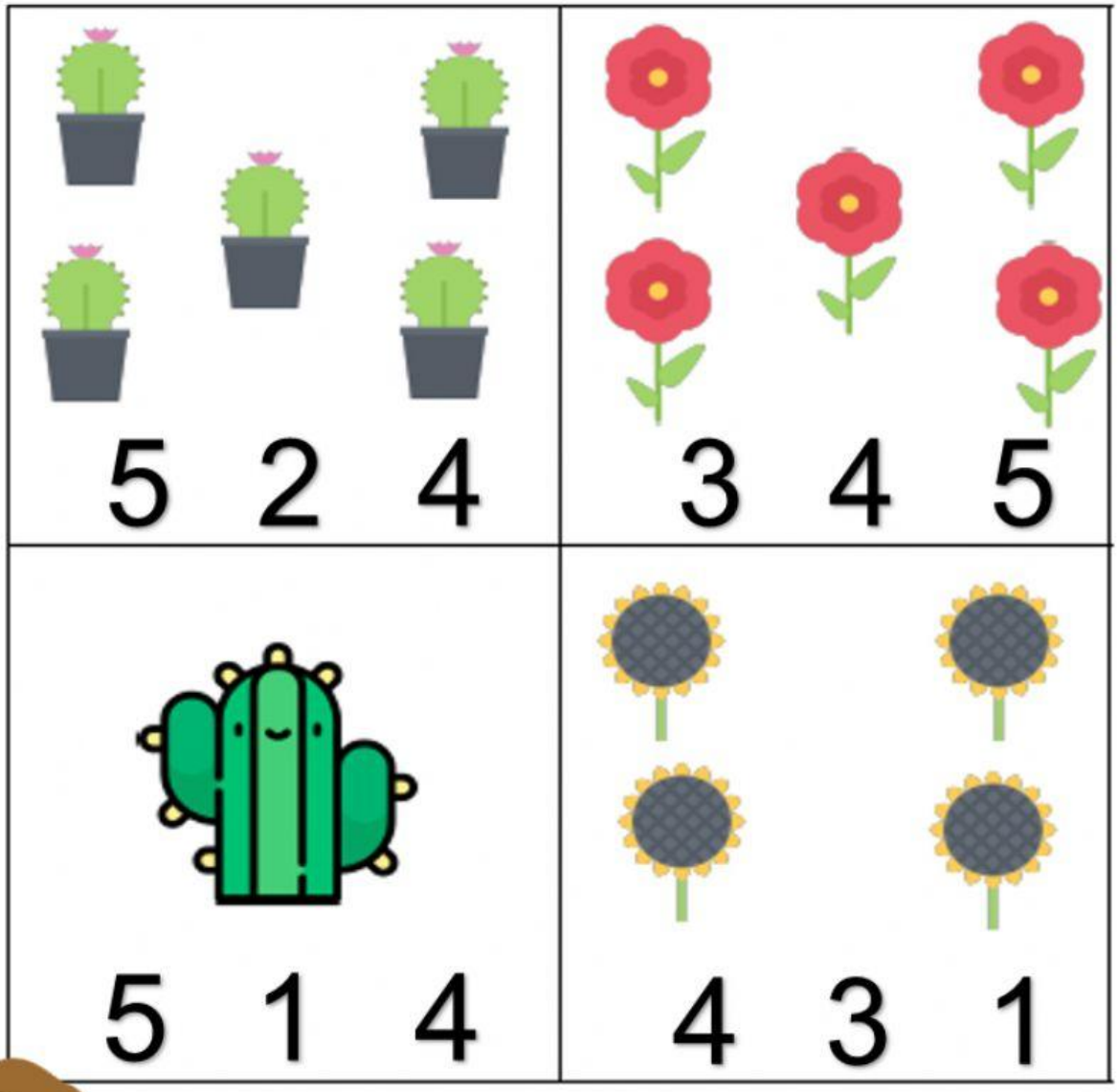

ضع دائرة ◯ حول العدد الصحيح :

LIVEWORKSHEETS