	COLEGIO SANTO TOMAS MORO
	TALLER EL PLANISFERIO

1. ¿Qué es un planisferio?
2. ¿Para qué sirve el planisferio?
3.

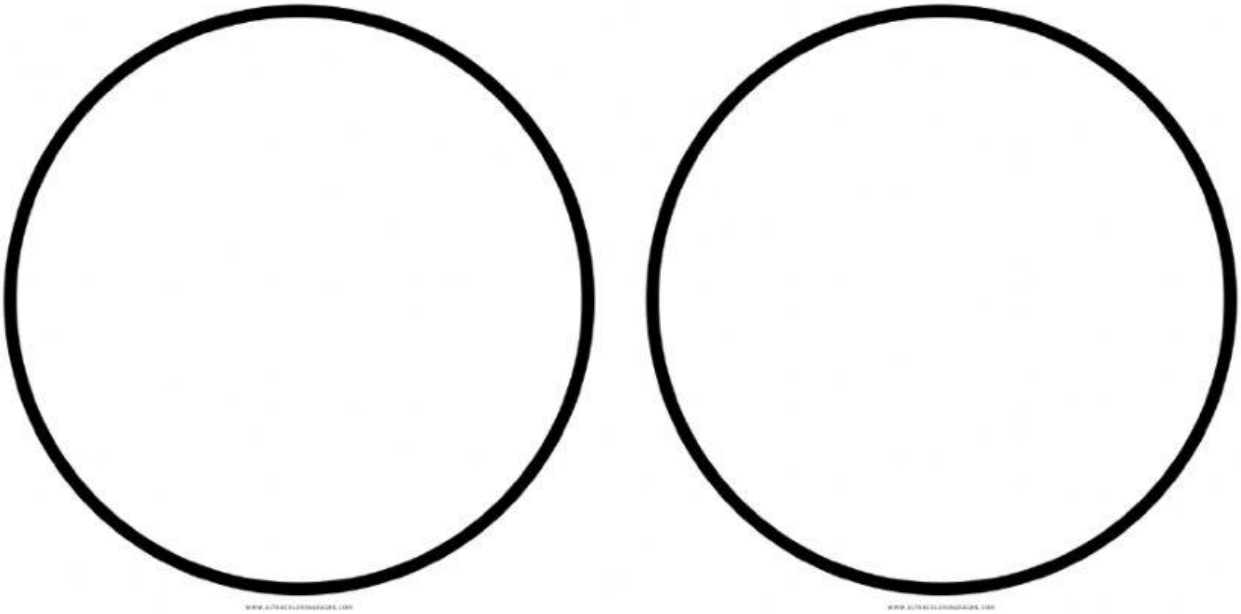

Dibuja las líneas imaginarias y escribe su nombre en la siguiente representación del planeta tierra

4. Completa la siguiente información
   Los _____se refiere a los cuatro sentidos o direcciones que permiten a una persona orientarse en el espacio. Estos son: _____, _____, _____ y _____

5.

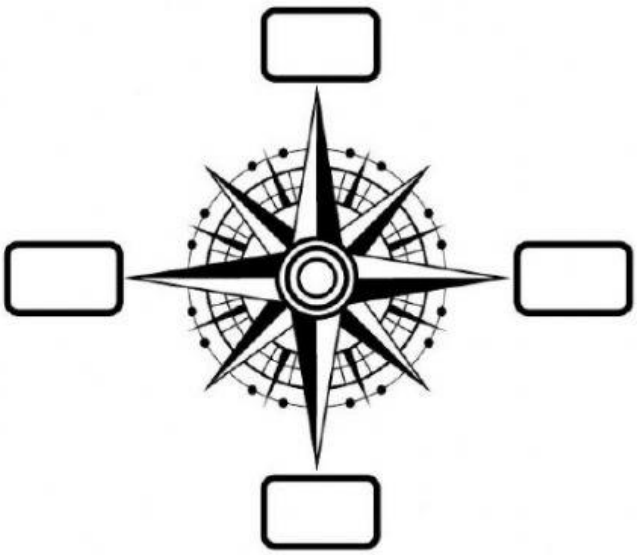

Escribe en la rosa de los vientos los puntos cardinales

LIVEWORKSHEETS

	COLEGIO SANTO TOMAS MORO
	TALLER EL PLANISFERIO

6.

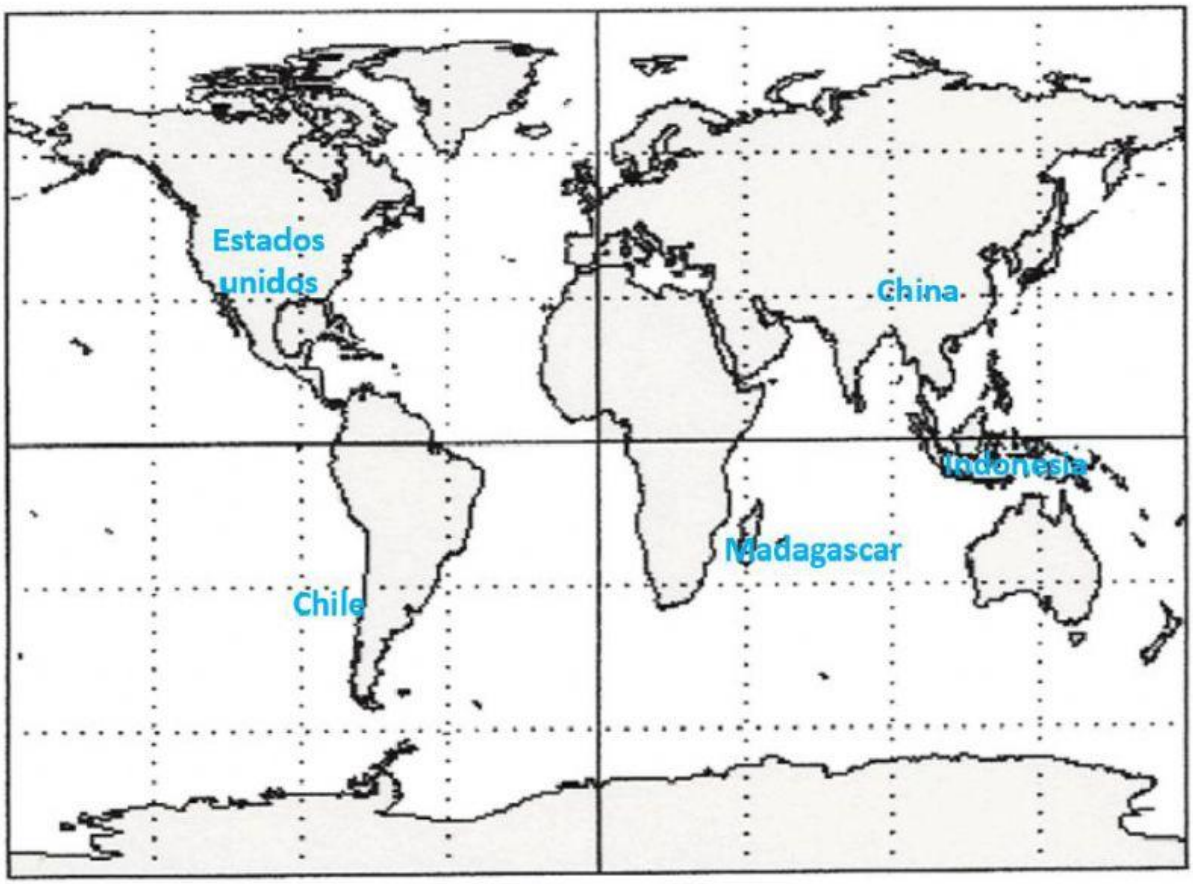

Ubica las coordenadas de los siguientes países

Estados unidos_____
Chile_____
China_____
Indonesia_____
Madagascar_____

LIVEWORKSHEETS