CICLO ESCOLAR 2021-22
MATEMÁTICAS I

NOMBRE: _____ GRUPO: ____ FECHA: _____

ACTIVIDAD DE LA SEMANA #6

I. Escribe el perímetro de cada figura, y con una línea relacionarlo con su respectivo nombre.

PERÍMETRO	FIGURA	NOMBRE
P =	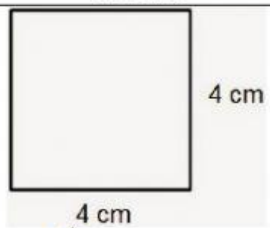	**ROMBO**
P =	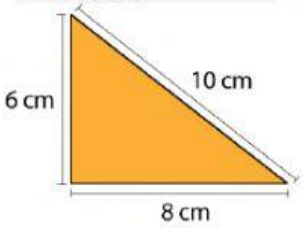	**CUADRADO**
P =	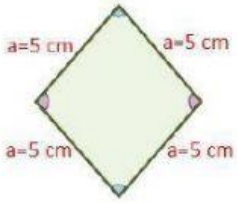	**OCTÁGONO**
P =	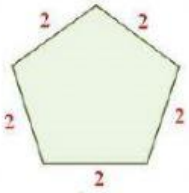	**TRIÁNGULO**
P =	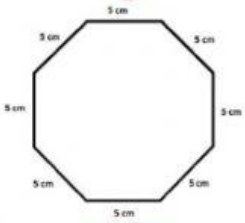	**CÍRCULO**
P =	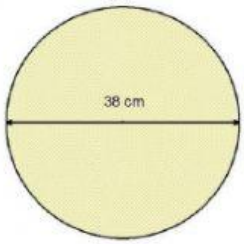	**PENTÁGONO**

LIVEWORKSHEETS