Nama:_____ Tarikh:_____

Apakah cuaca yang diperlukan pada setiap situasi di bawah?Pilih jawapan yang betul.

1. 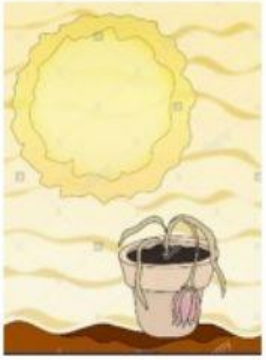	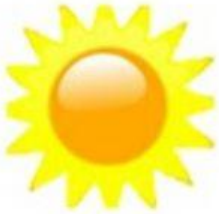	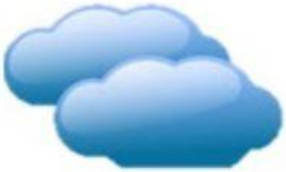	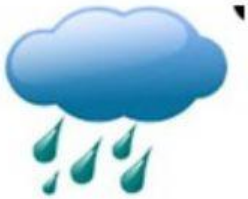
2. 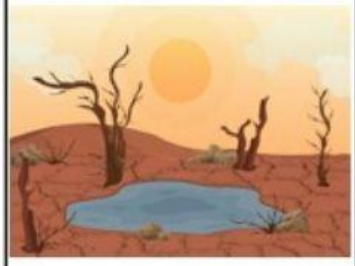	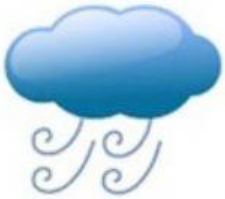	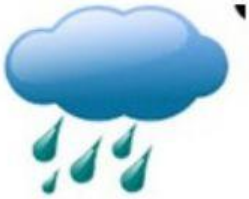	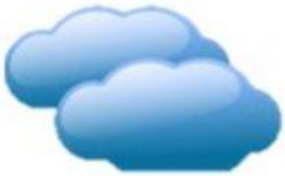
3. 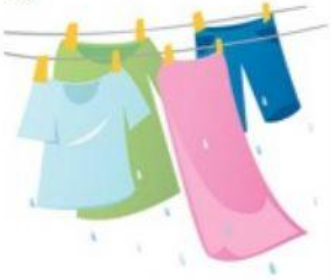	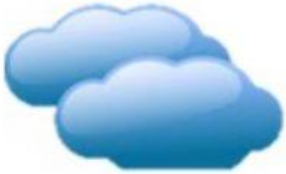	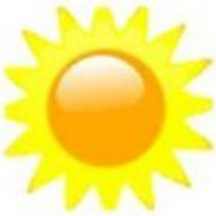	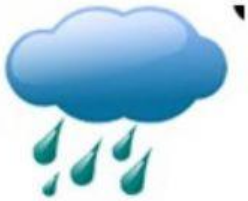
4. 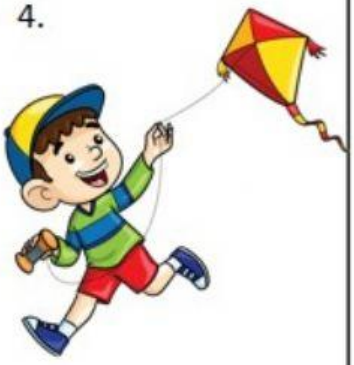	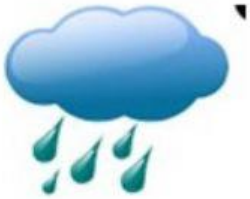	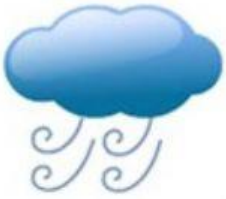	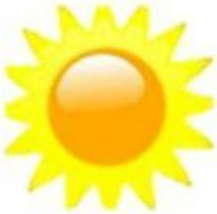

LIVEWORKSHEETS