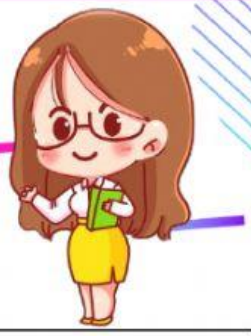

# แบบทดสอบที่ 8

## เรื่อง การเปรียบเทียบยาว – สั้น

**คำสั่ง** ให้นักเรียน **เลือก** หมายเลขที่ยาวกว่าหรือสูงกว่า

| | |
|---|---|
| 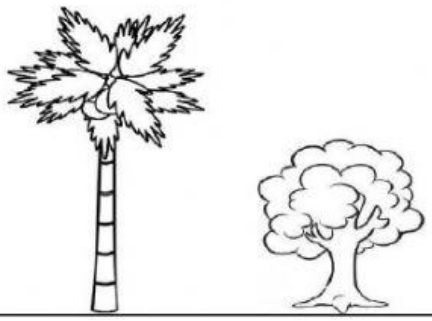 | 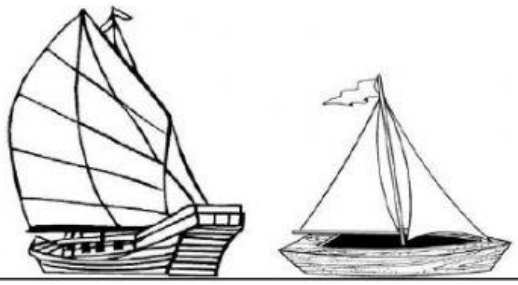 |
| 1 2 | 1 2 |
| 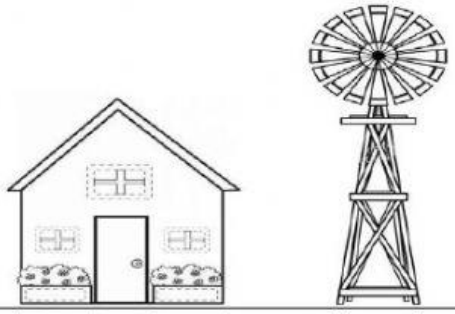 | 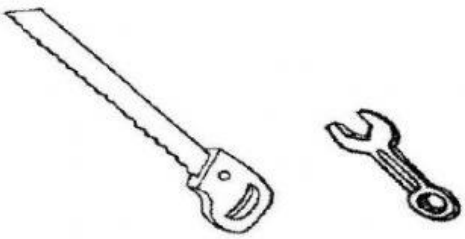 |
| 1 2 | 1 2 |

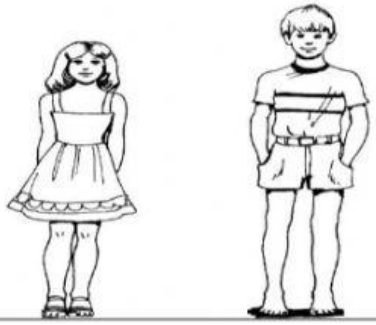

1 2

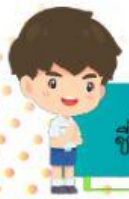

ชื่อ-สกุล .....เลขที่..... ชั้น อนุบาล 1

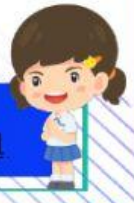

LIVEWORKSHEETS