1.

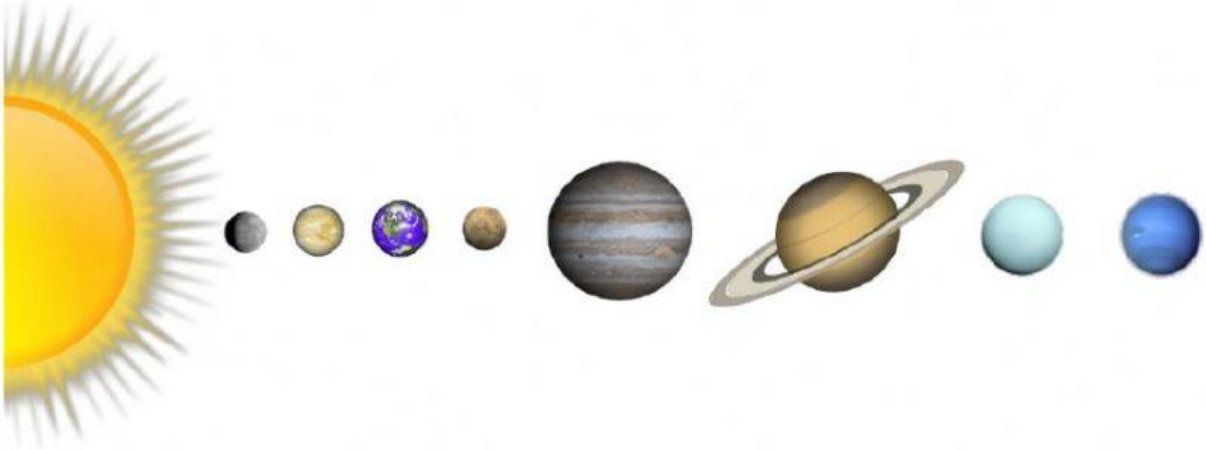

Une el nombre con el planeta correspondiente.

Sol Venus Marte Mercurio Urano La Tierra Neptuno Saturno Júpiter

2.

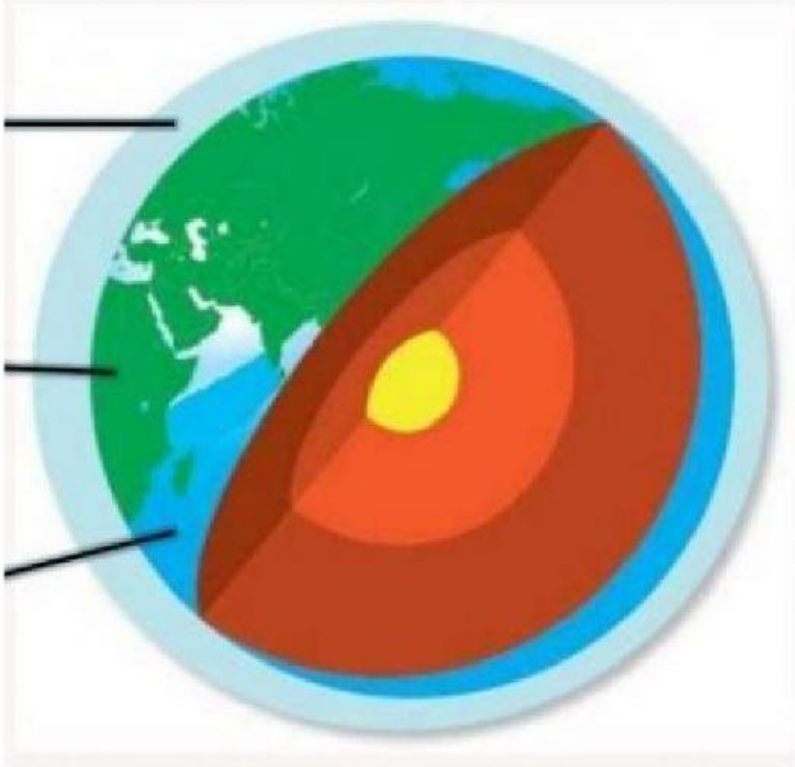

Escribe el nombre de la capa correspondiente.

LIVEWORKSHEETS

3.

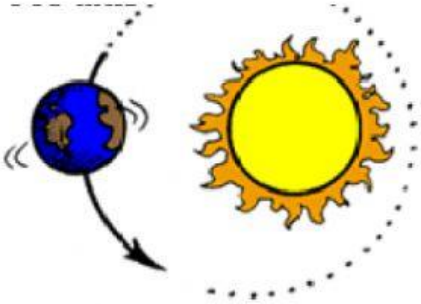

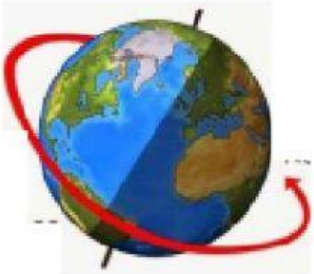

Escribe debajo de la imagen a qué movimiento de la Tierra pertenece.

4. **Arrastra las características al cuadro correspondiente.**

Gira alrededor del sol

Gira alrededor de su propio eje

Tarda 365 días en dar una vuelta

Produce las estaciones

Tarda 24 horas en dar una vuelta

Produce el día y la noche

TRASLACIÓN	ROTACIÓN

LIVEWORKSHEETS