Имя ученика: _____ Класс: _____

ВЫБЕРИ ЗНАК «+» ИЛИ «-» В КАЖДОМ КВАДРАТЕ ТАК, ЧТОБЫ ПОЛУЧИЛИСЬ ВЕРНЫЕ РАВЕНСТВА.

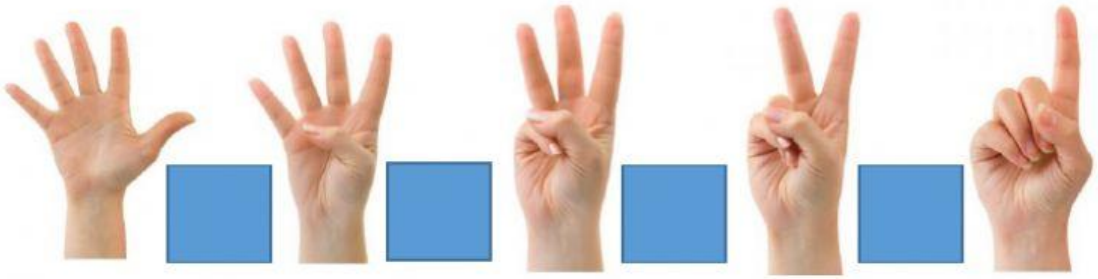

= 7

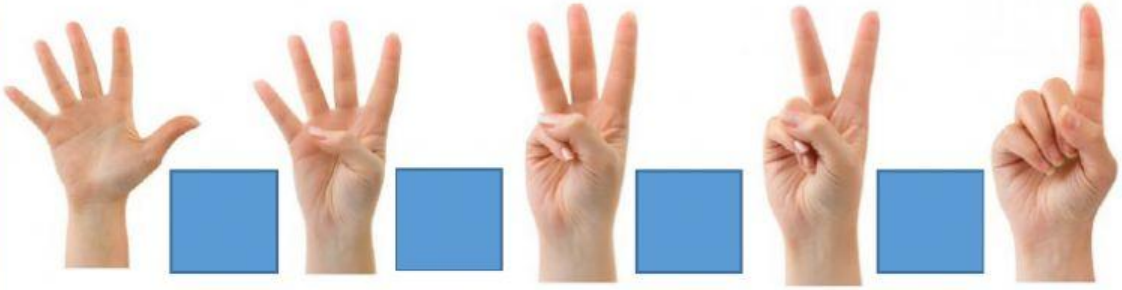

= 9

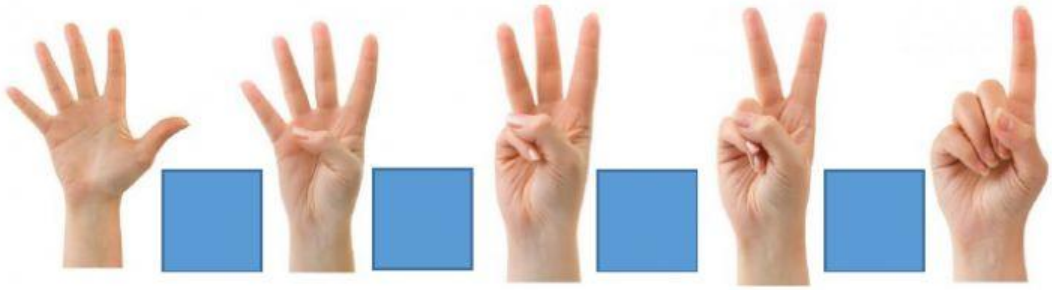

= 11

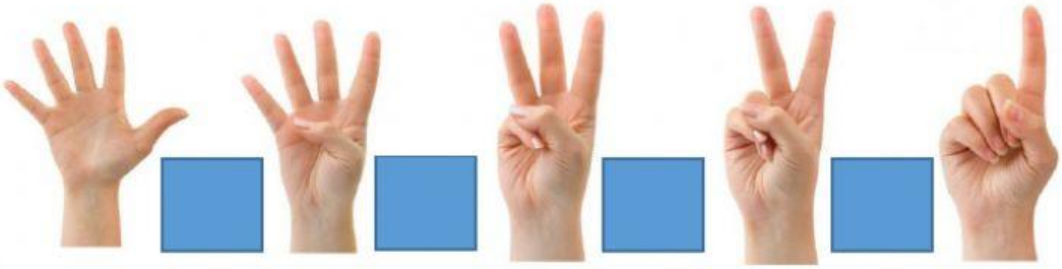

= 13

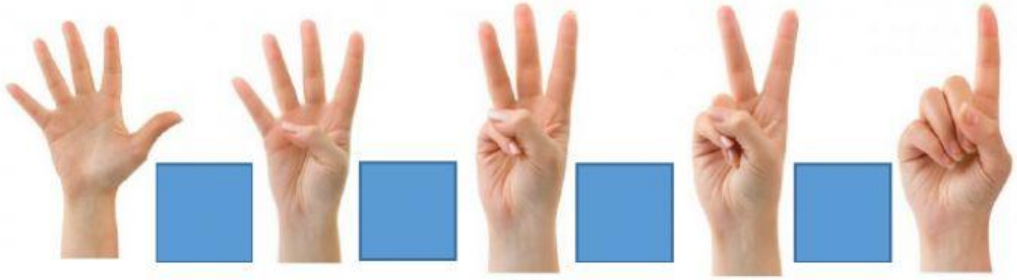

= 15

LIVEWORKSHEETS