- Completa el sudoku.
- Cuenta los objetos y coloca cuántos hay en la cuadrícula.
- Realiza las sumas.

2 2 2 3 3 4 6

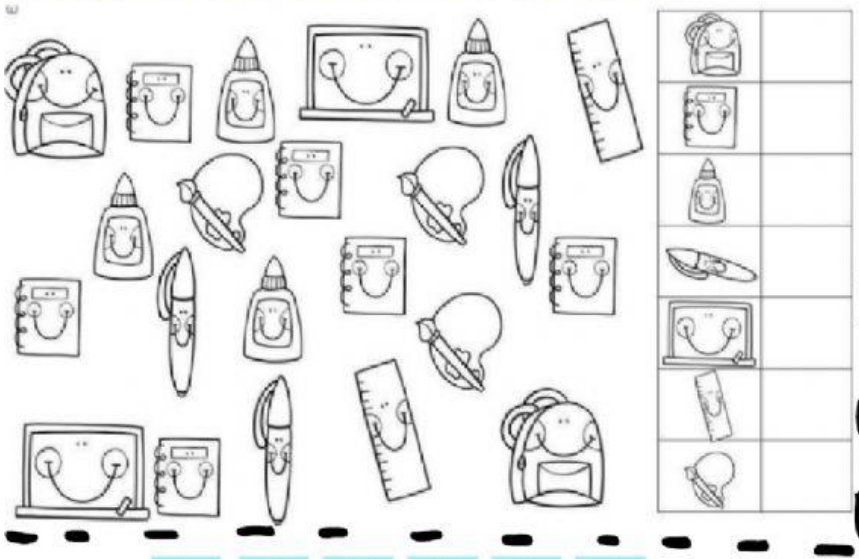

1 3 6 8 9 9

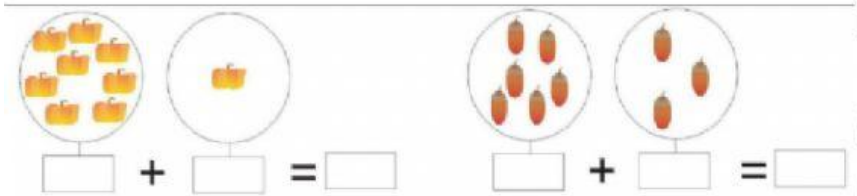

SUDOKU

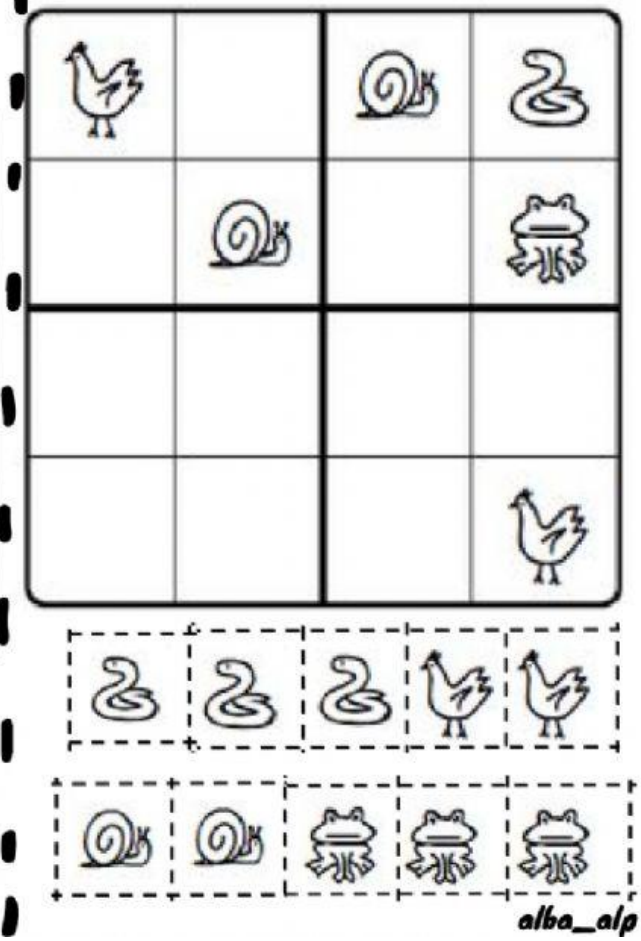

alba_alp