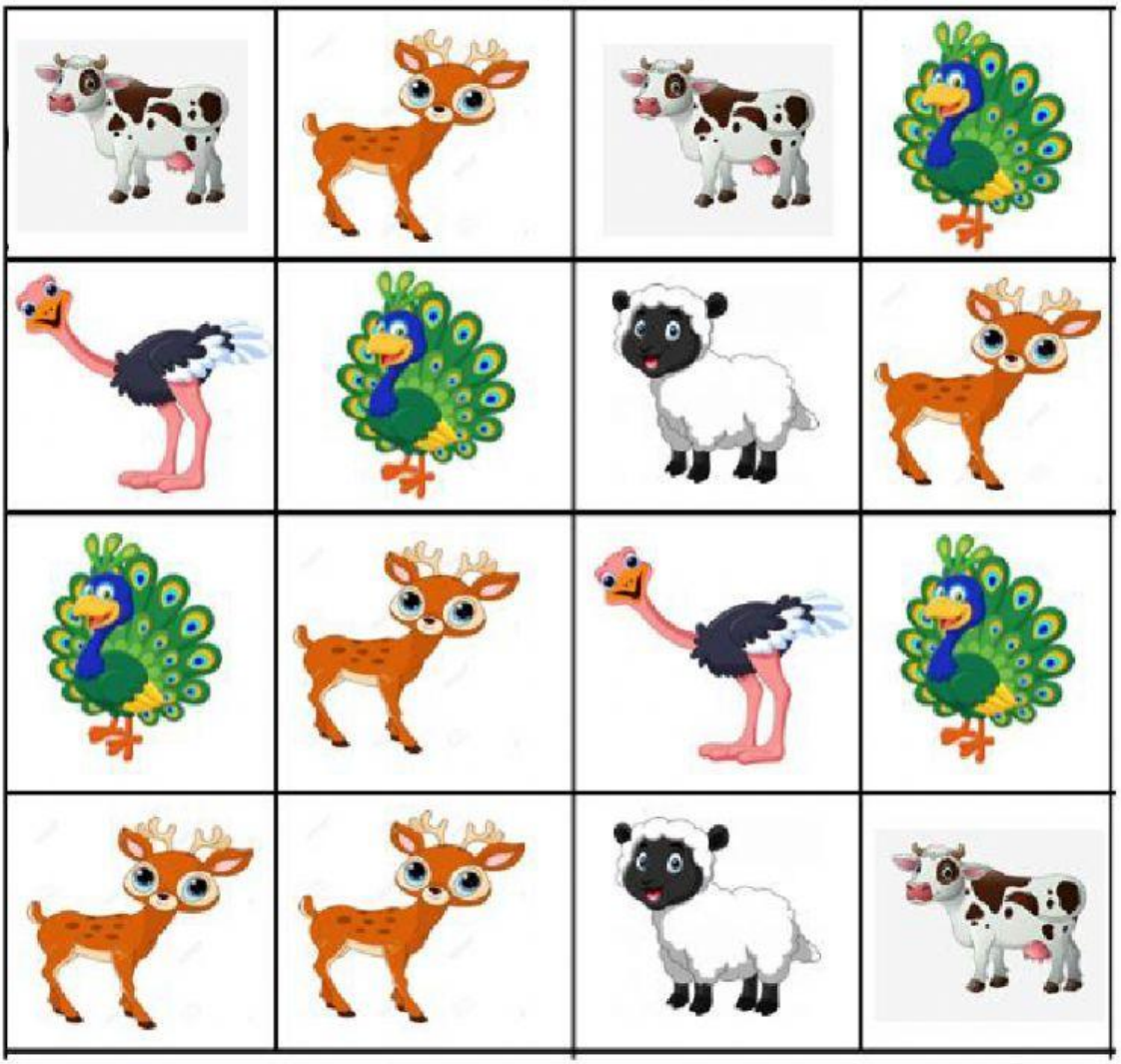

Los animales de la cuadricula representan cada uno un número par (2, 4, 6, 8, 10), descúbrelo sabiendo que la suma de cada columna es la indicada.

2. 4. 6. 8 10

28 18 22 24

LIVEWORKSHEETS