¿En qué coordenadas están?

Observa la cuadrícula:

	A	B	C	D	E	F	G
1							
2							
3							
4							
5							
6							
7							
8							

Encuentra los siguientes símbolos en la cuadrícula y registra sus coordenadas. Sigue el ejemplo.

A,1 _____ _____ _____

_____ _____ _____

_____ _____ _____

LIVEWORKSHEETS