ACTIVIDADES DE NIVELACIÓN PARA INICIAR SEGUNDO GRADO.

ESTUDIANTE _____

1.

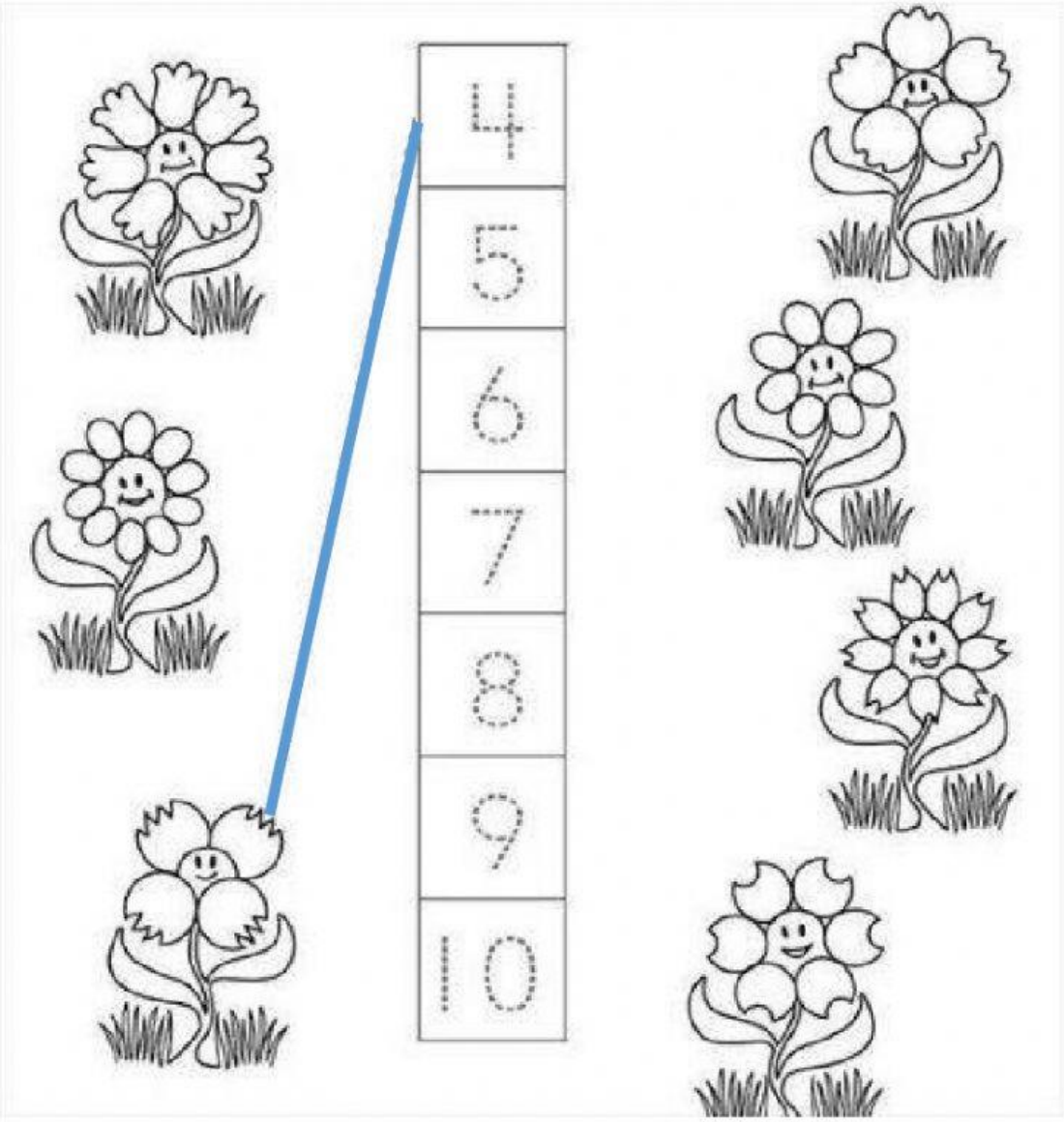

Cuente los pétalos de las flores y una con una línea con sus respectivos números.

LIVEWORKSHEETS

2.

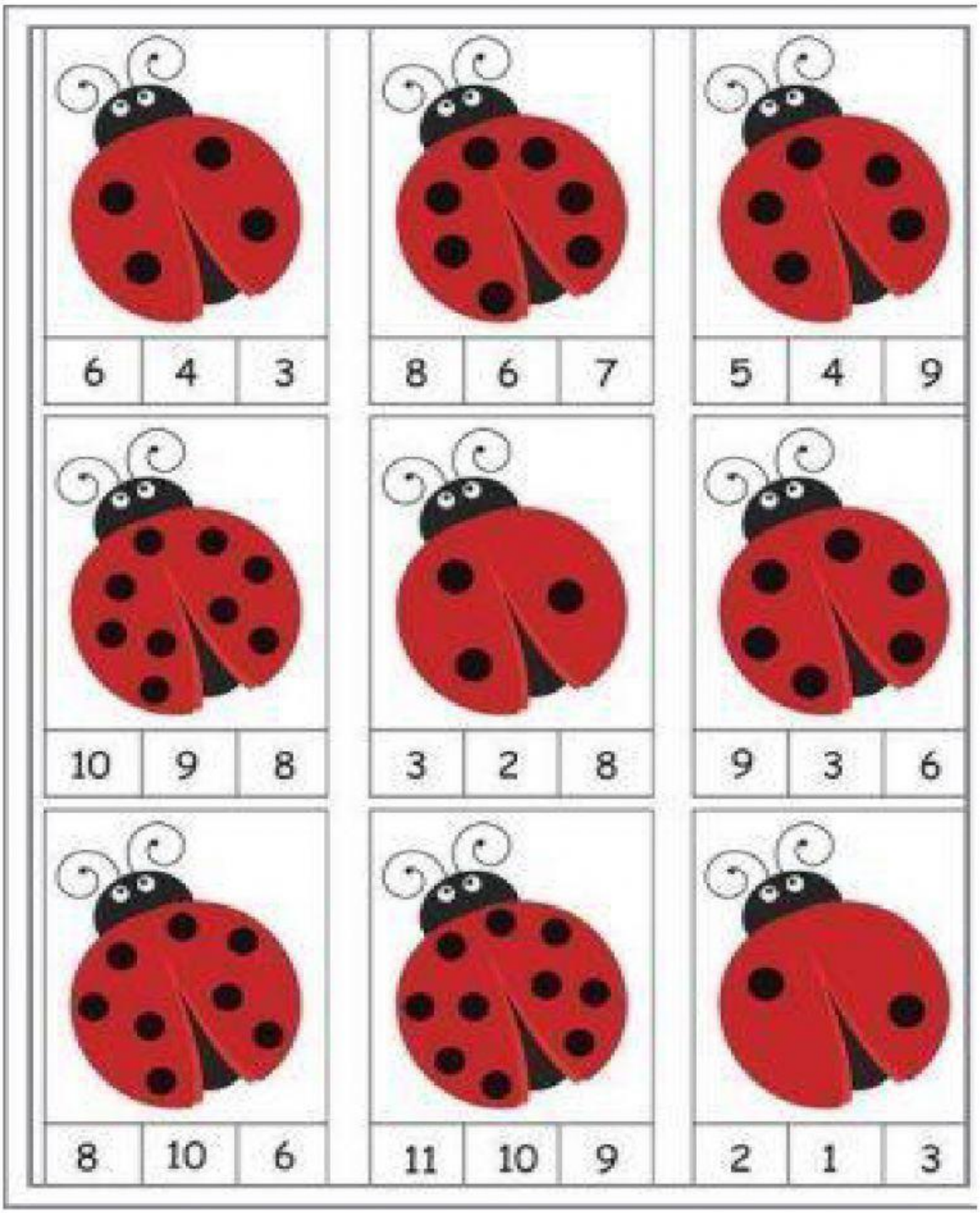

Cuente la cantidad de manchas que tenga cada mariquita y resalte el número que corresponda.

LIVEWORKSHEETS