PHIẾU ÔN TẬP TOÁN – TIẾT 1

1.

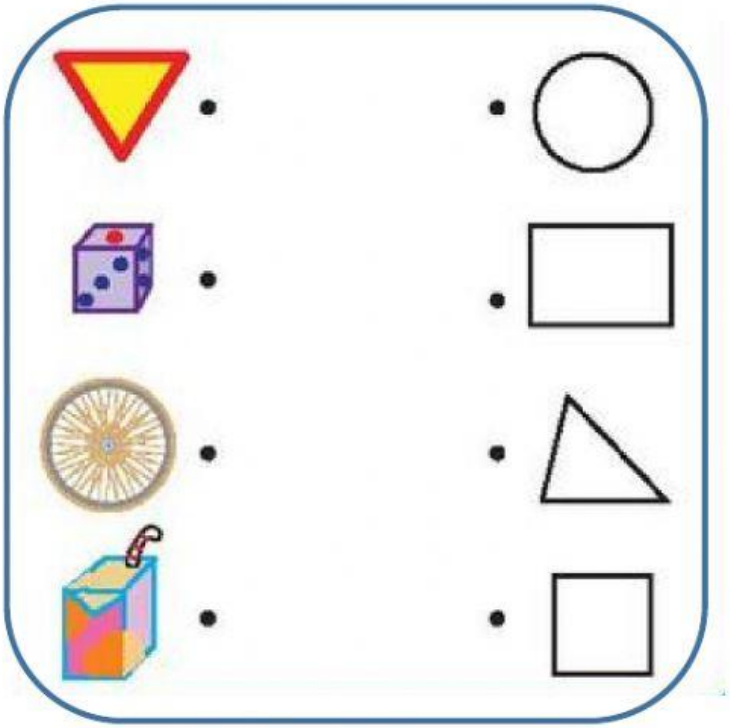

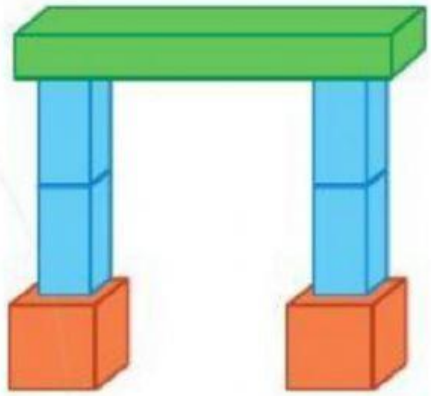

Nối (theo mẫu)

2. Hình trên có:

- [ ] khối hộp chữ nhật
- [ ] khối lập phương

3.

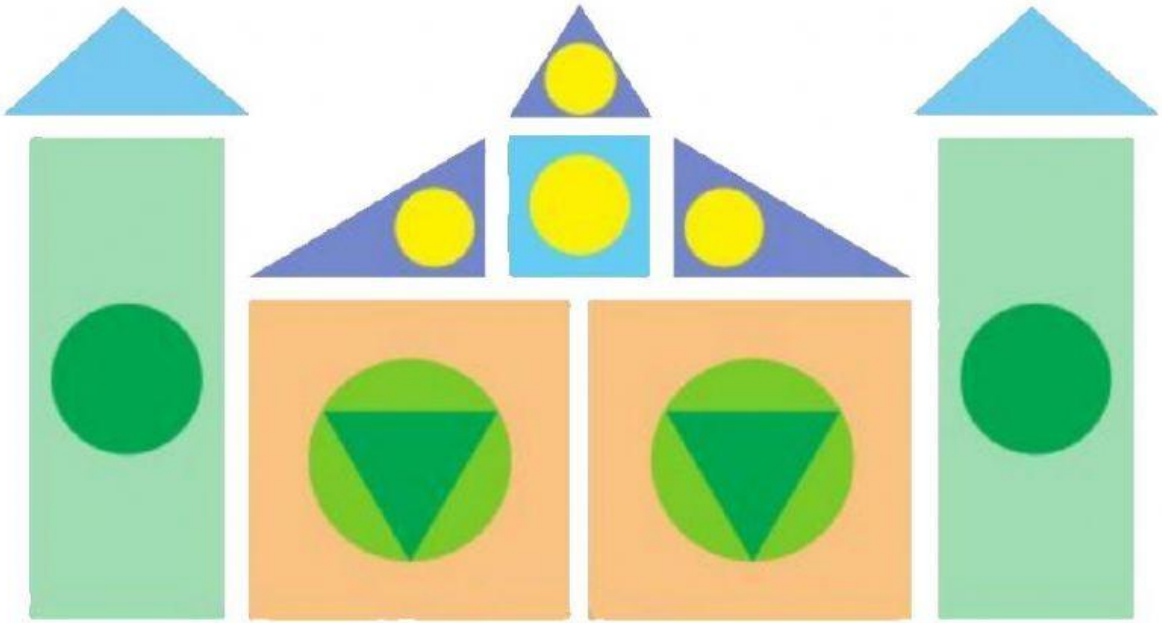

Hình dưới đây có:

- [ ] hình tam giác
- [ ] hình tròn
- [ ] hình vuông
- [ ] hình chữ nhật

LIVEWORKSHEETS

4.

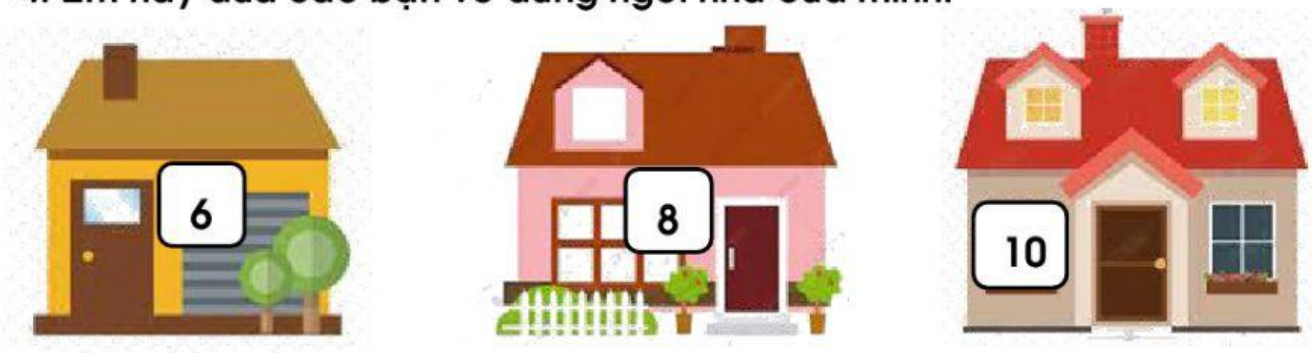

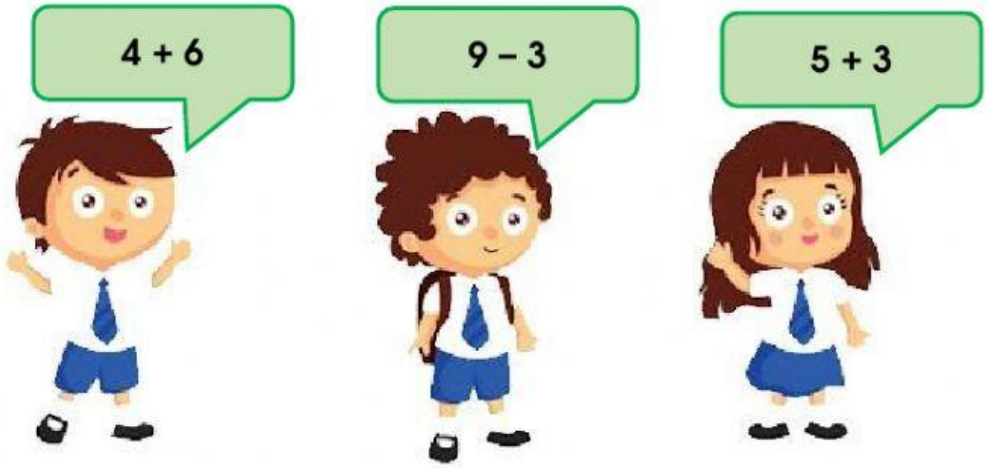

Em hãy đưa các bạn về đúng ngôi nhà của mình:

5.

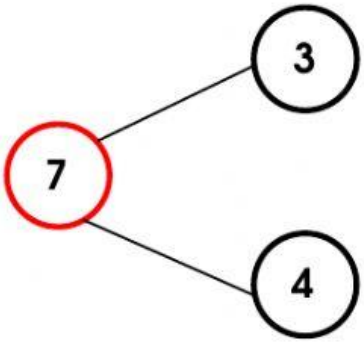

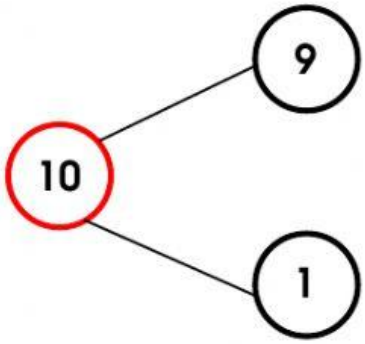

Hãy viết phép tính từ các sơ đồ sau:

LIVEWORKSHEETS

6.

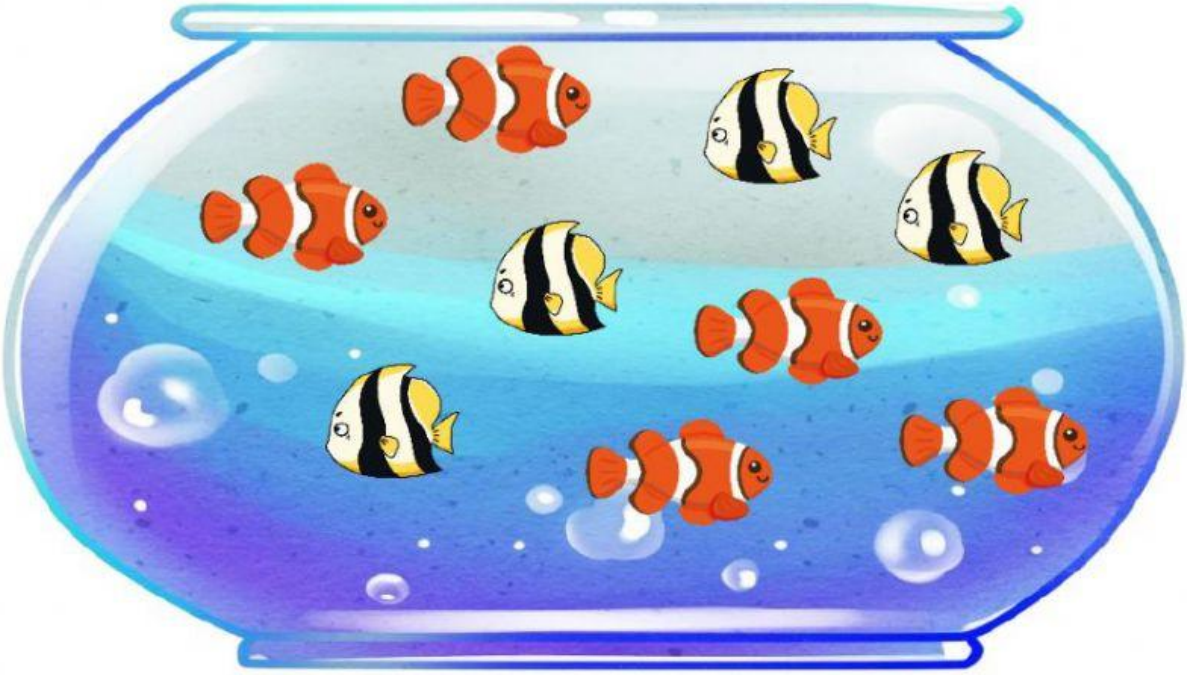

Quan sát tranh rồi điền số thích hợp vào ô trống:

Có **tất cả** 9 con cá trong bể

Trong đó có con cá màu cam

Còn lại con cá màu đen

Có 5 con cá màu cam

Và con cá màu đen

Có **tất cả** con cá trong bể

...

...

...

LIVEWORKSHEETS