PENYELENGGARA PENDIDIKAN YAYASAN SALIB SUCI
SD YOS SUDARSO SUBANG
Jl. Ahmad Yani No. 31 Subang 0260-411434

Matematika Tema 2 Subtema 3 " Pola Gambar"

KD 3.5

Lengkapilah pola gambar di bawah ini dengan memilih gambar yang tepat yang terdapat pada kotak !

1.

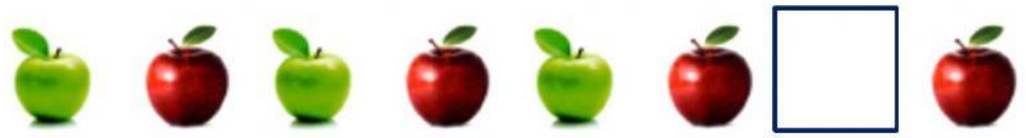

2.

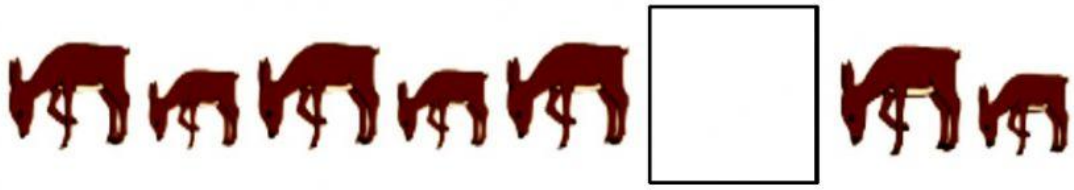

3.

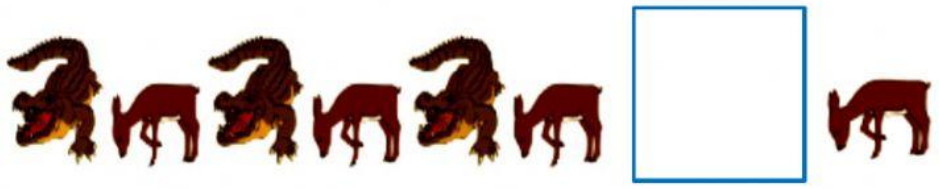

4.

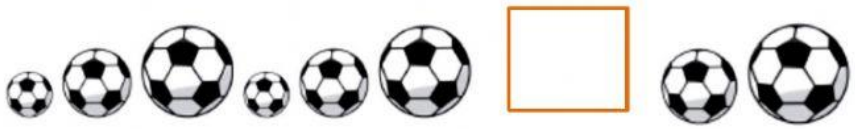

5.

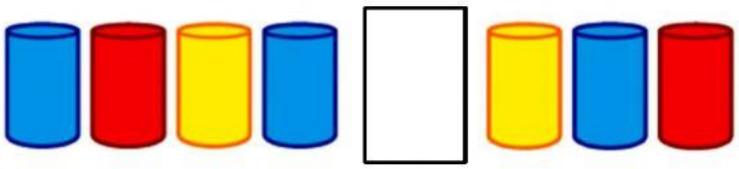

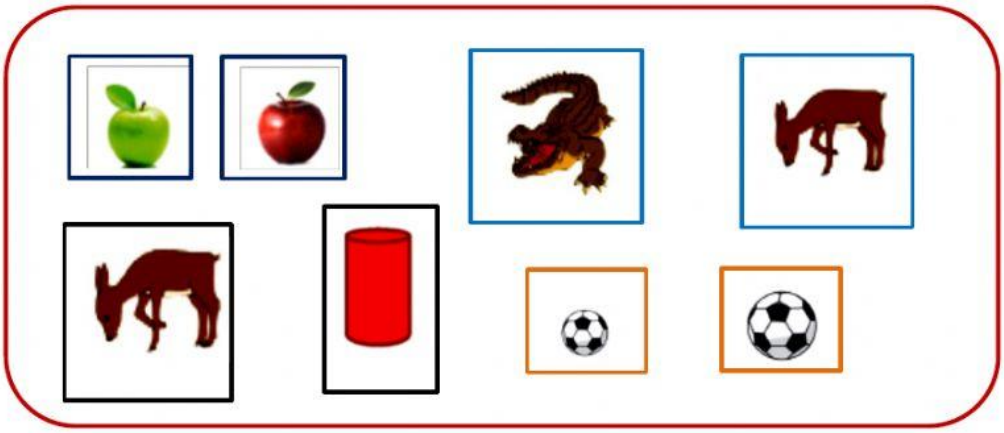

LIVEWORKSHEETS