**Họ và tên:**.....

## HÌNH VUÔNG, HÌNH TRÒN, HÌNH TAM GIÁC, HÌNH CHỮ NHẬT

Bài 1.

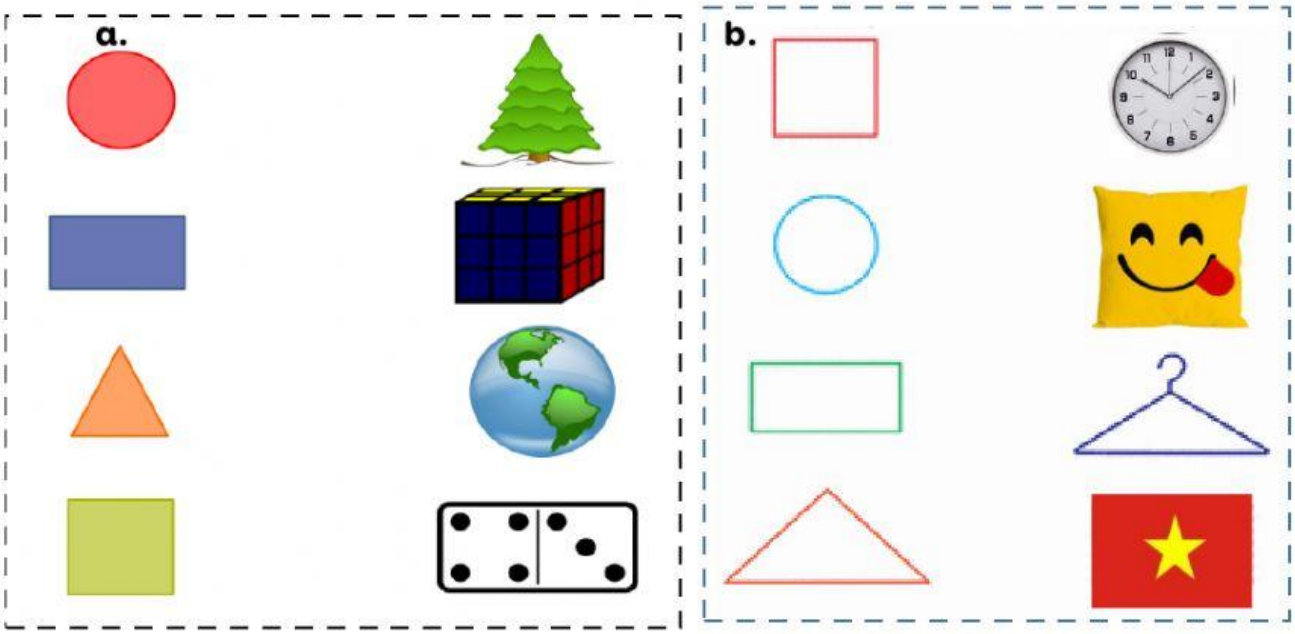

Nối ?

Bài 2.

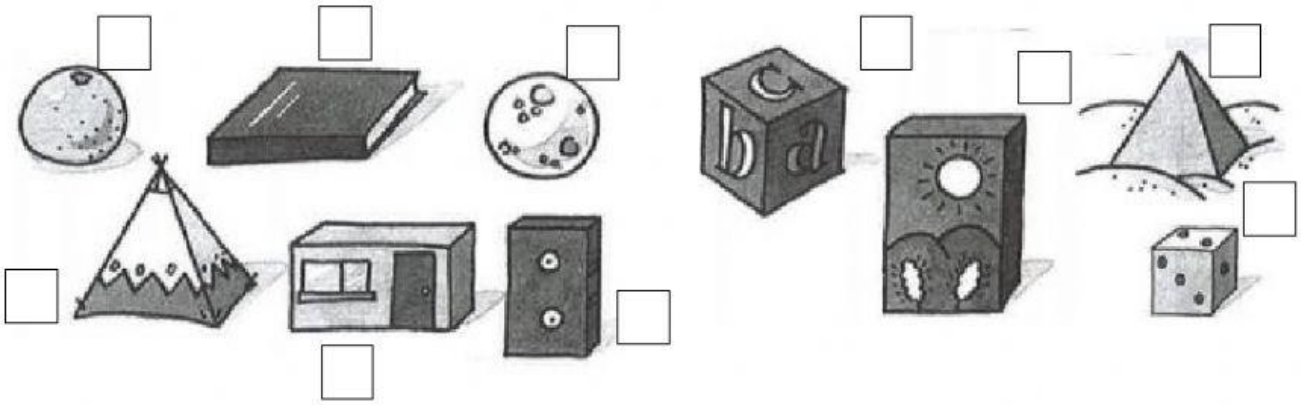

Đánh dấu ✔ vào ☐ bện cạnh các đồ vật có dạng hình chữ nhật.

Bài 3.

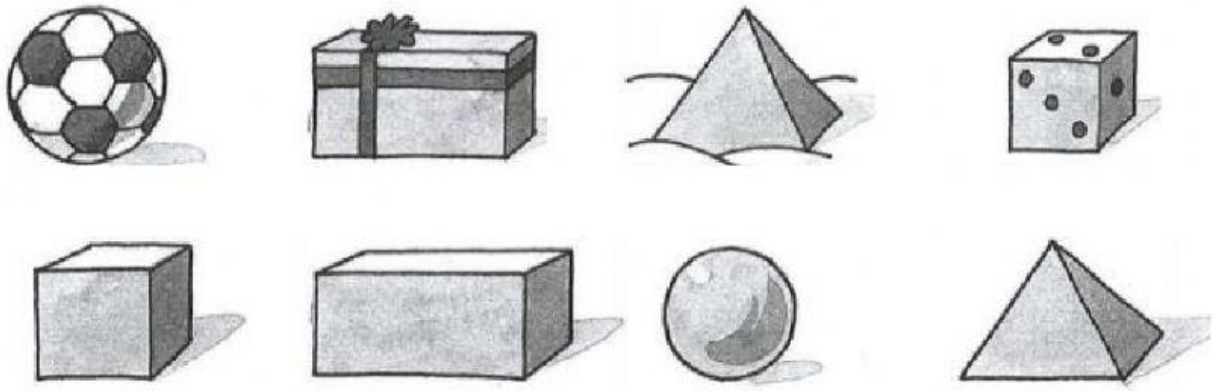

Khoanh vào các đồ vật có dạng hình tam giác:

LIVEWORKSHEETS

**Bài 4. Khoanh vào hình giống nhau.**

a.

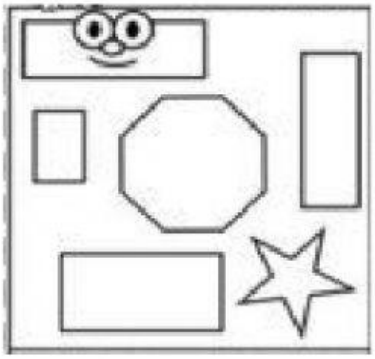

Hình chữ nhật

b.

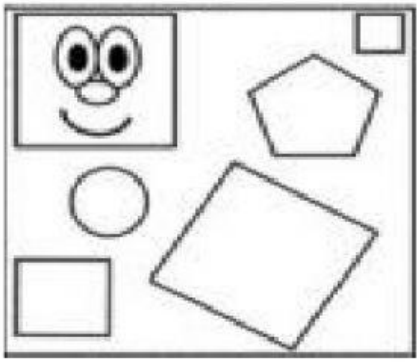

Hình vuông

c.

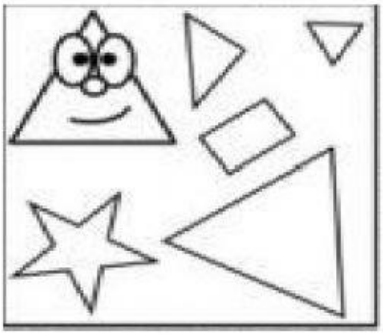

Hình tam giác

d.

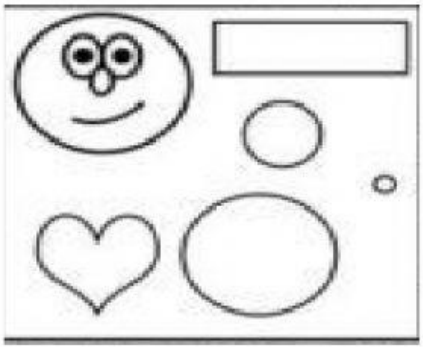

Hình tròn

**Bài 5. Khoanh vào hình đúng.**

| | | |
|---|---|---|
| a. 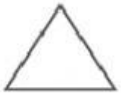 | | |
| A. 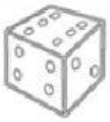 | B. 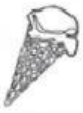 | C. 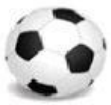 |

| | | |
|---|---|---|
| b. 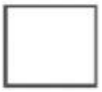 | | |
| A. 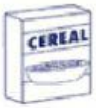  | B. 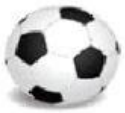 | C. 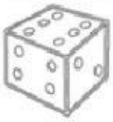 |

LIVEWORKSHEETS

LIVEWORKSHEETS