Componente Curricular: Matemática

Atividade disponibilizada pela Plataforma Google Classroom 3º ano/2021

IDEIA DE DIVISÃO

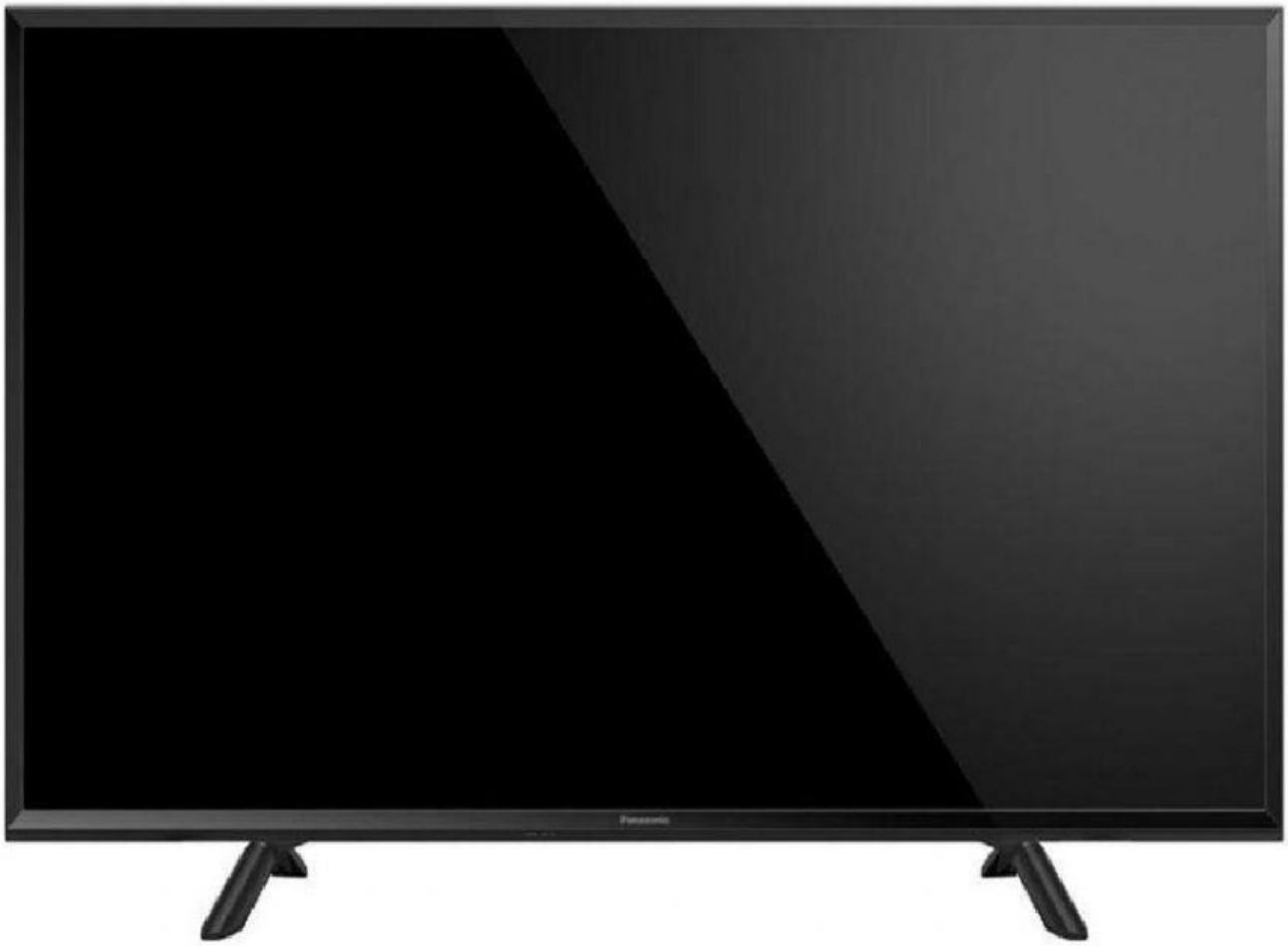

VAMOS PRESTAR ATENÇÃO NO VÍDEO:

LIVEWORKSHEETS

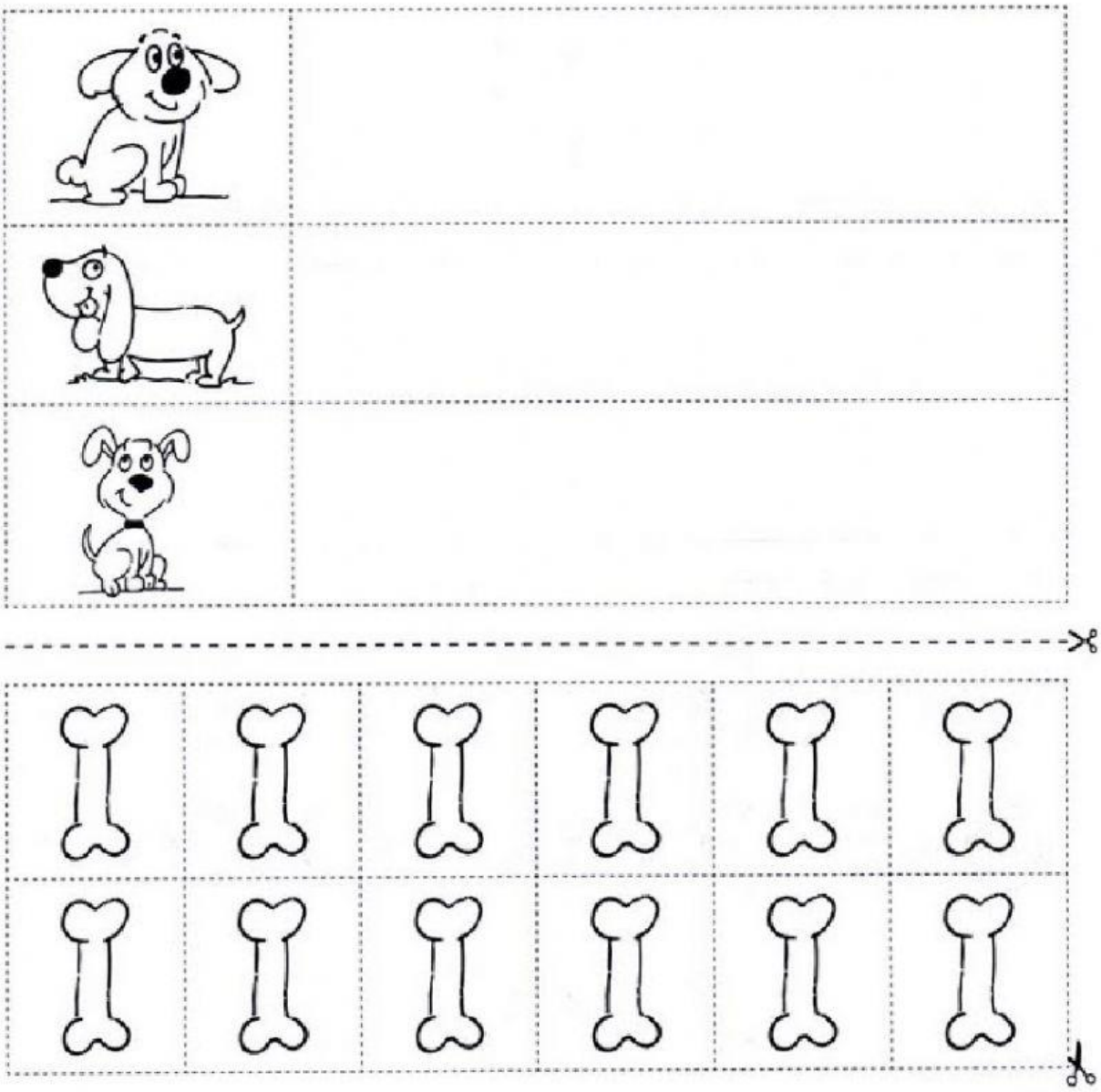

Animais de estimação

Sandra tem 3 cachorros em sua casa. Ela comprou um pacote com 12 biscoitos para cachorros e quer dividir igualmente entre eles. Arraste os biscoitos e ajude-a a distribuí-los para descobrir quantos biscoitos cada cachorro irá receber.

12 ÷ 3 = ☐

LIVEWORKSHEETS

AQUÁRIOS

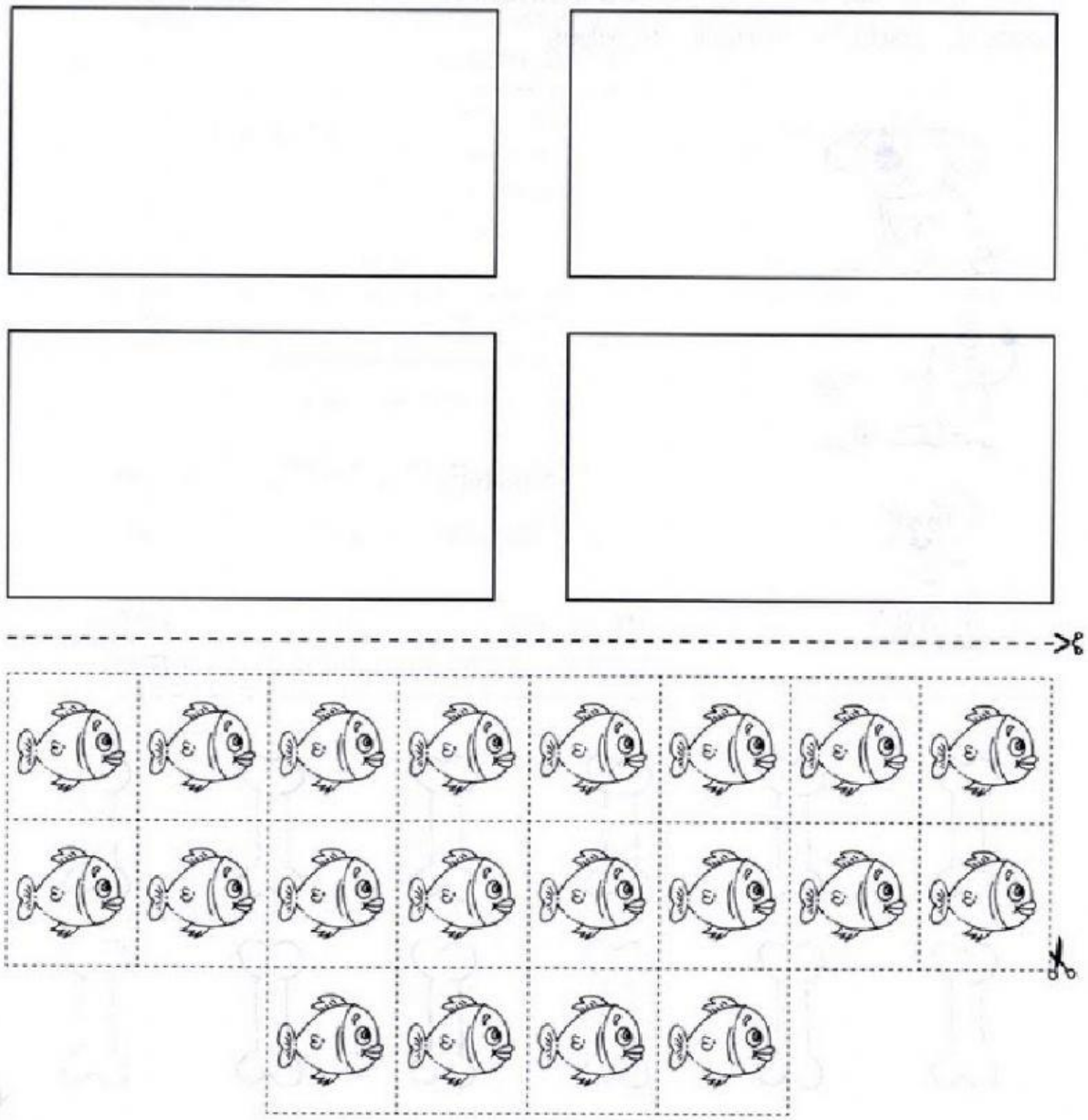

Dona Iracema vende aquários com peixes. Ela recebeu 20 peixes e quer dividi-los igualmente em 4 aquários. Arraste os peixes recebidos por dona Iracema e cole-os nos espaços que representam os aquários:

20 ÷ 4 = ☐

LIVEWORKSHEETS

AS OVELHAS

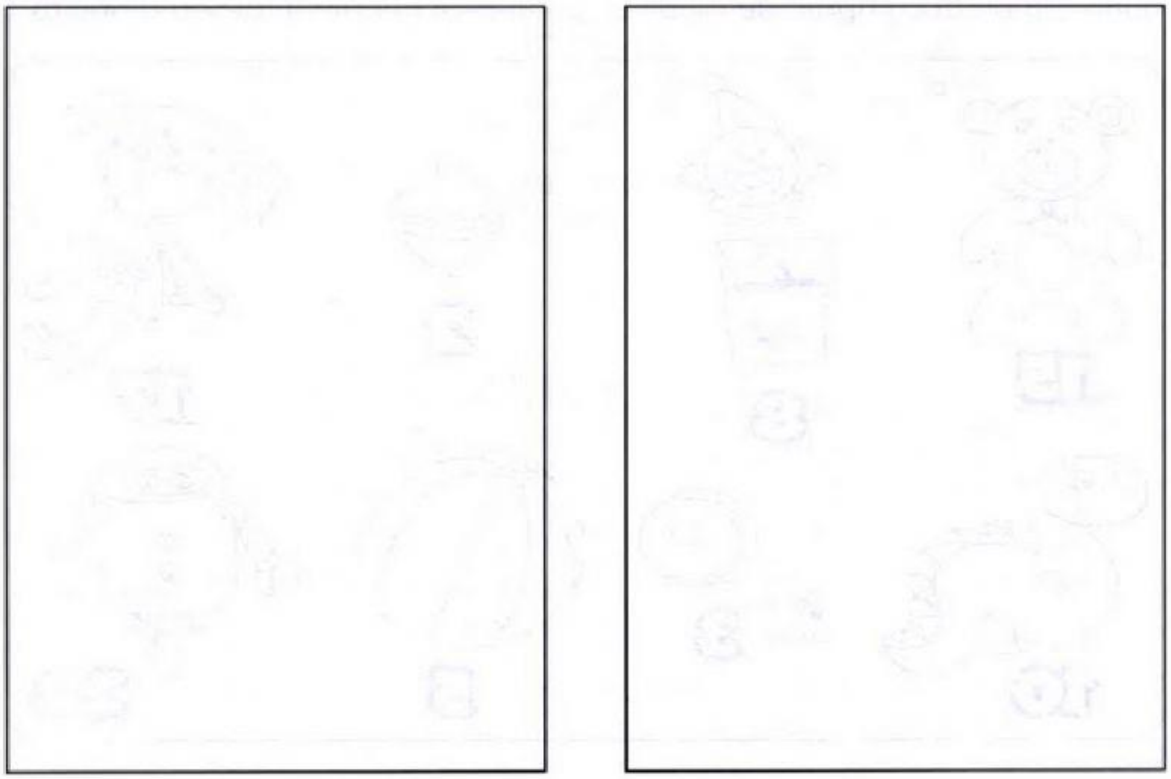

Dezesseis ovelhas se misturaram no campo de pastagem. Divida igualmente as ovelhas em dois pastos. Arraste as ovelhas e cole-as nos pastos.

16 ÷ 2 = ☐

LIVEWORKSHEETS