CUARTO GRADO

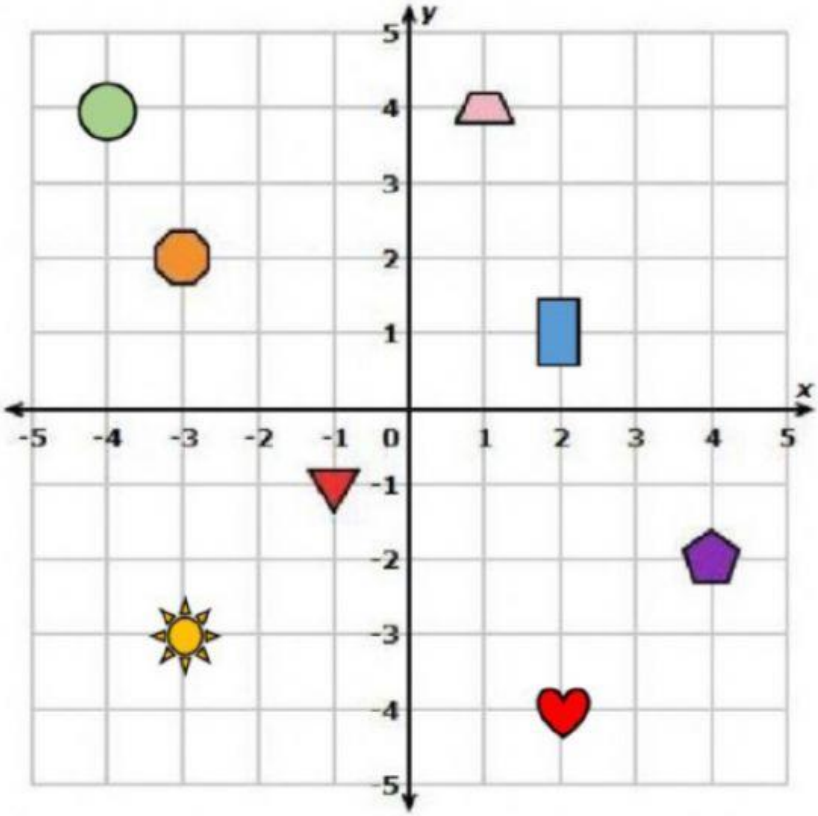

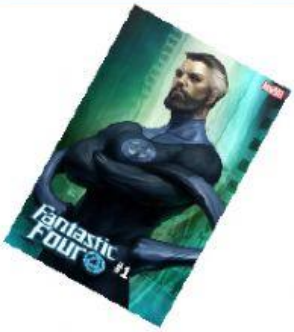

Escribe las coordenadas en las que se encuentran las siguientes figuras. Recuerda que primero se colocan abscisas y luego ordenadas (x,y).

(,)

(,)

(,)

(,)

(,)

(,)

(,)

(,)

LIVEWORKSHEETS