NAMA : _____ KELAS : _____

UNIT 10 : MESIN

TUAS

Nyatakan beban, daya dan fulkrum pada tuas di bawah dalam ruang yang disediakan.

1 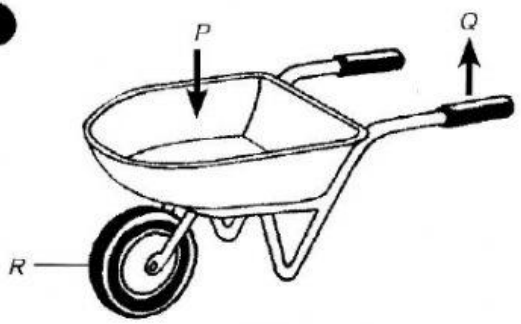	P	
	Q	
	R	
2 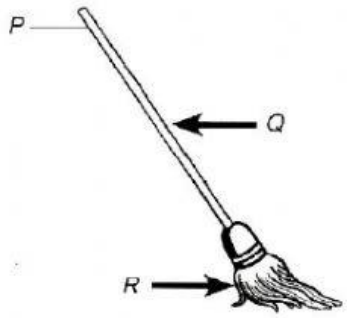	P	
	Q	
	R	
3 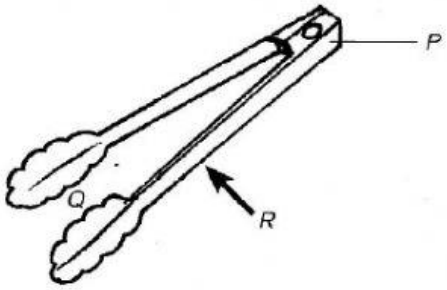	P	
	Q	
	R	
4 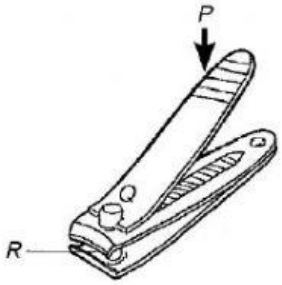	P	
	Q	
	R	

LIVEWORKSHEETS