แบบฝึกหัดคณิตศาสตร์

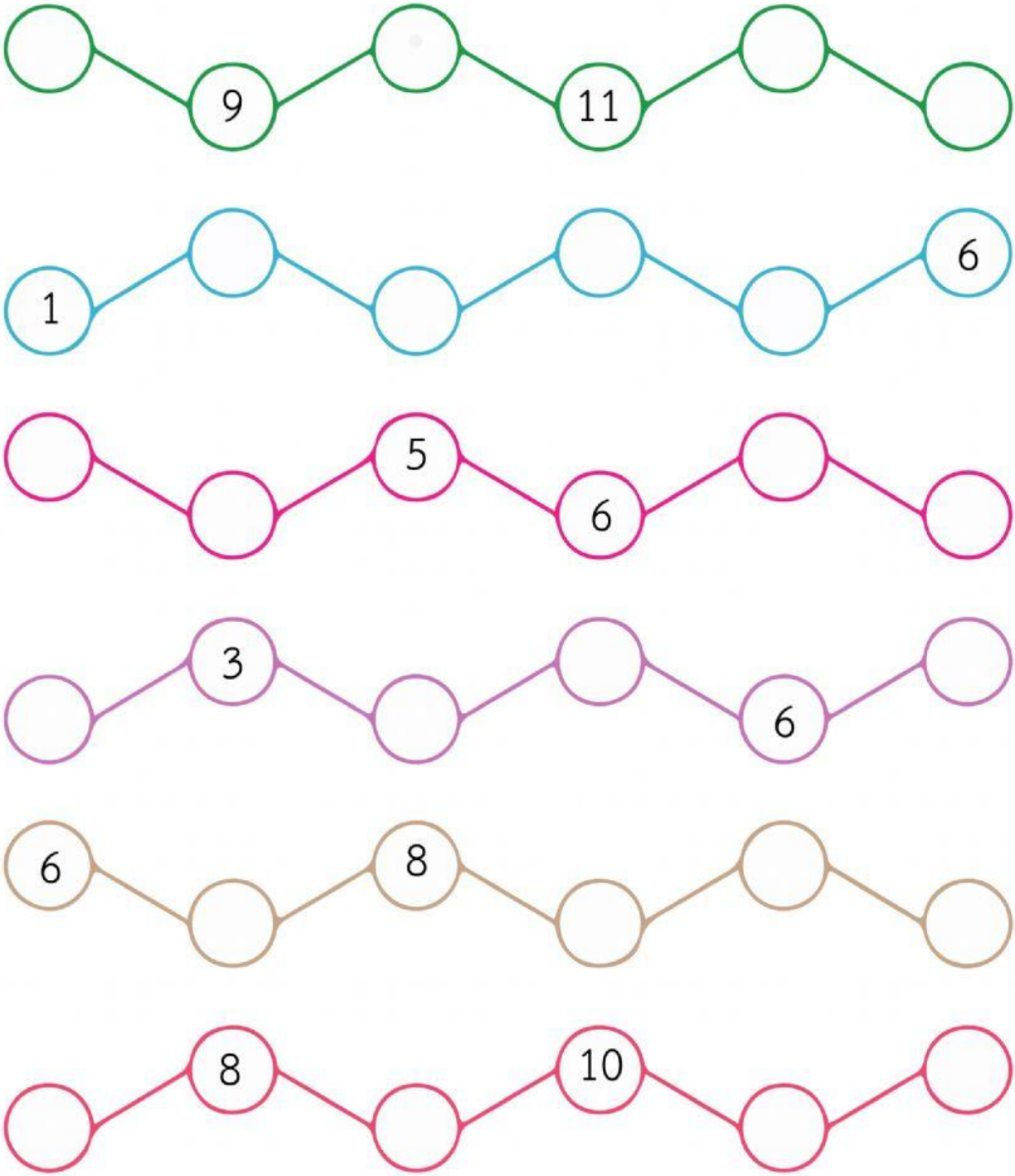

คำชี้แจง นับจำนวนและเติมตัวเลขที่หายไป

ชื่อ-นามสกุล .....

ระดับชั้น ..... เลขที่ .....

ห้องเรียนครูเม

LIVEWORKSHEETS