Guía de repaso "igualdad y desigualdad"

1. Escribe la cantidad de elementos en cada caso y luego pincha el signo >, < o =.

a.

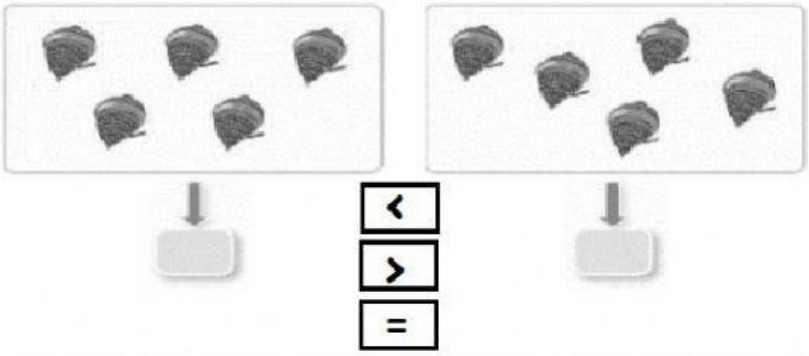

b.

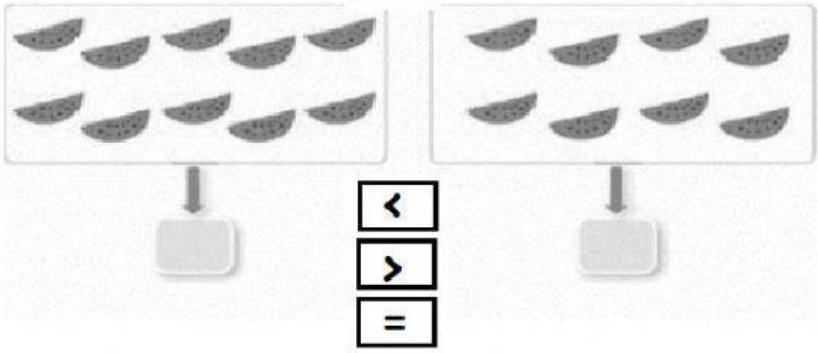

2. Identifica si es igualdad o desigualdad. Pincha.

a.

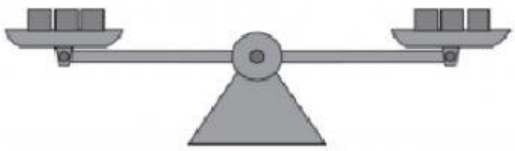

igualdad desigualdad

b.

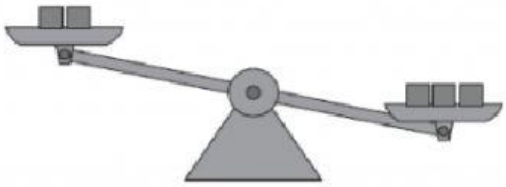

igualdad desigualdad

LIVEWORKSHEETS

c.

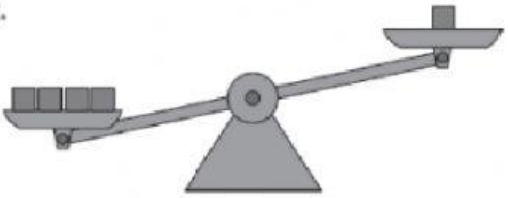

igualdad desigualdad

d.

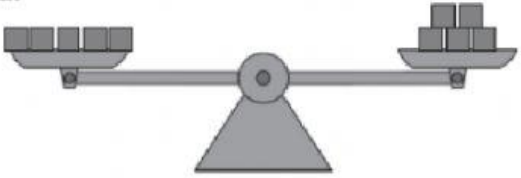

igualdad desigualdad

e.

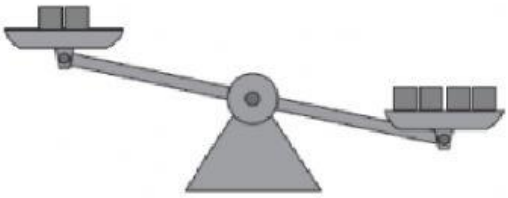

igualdad desigualdad

f.

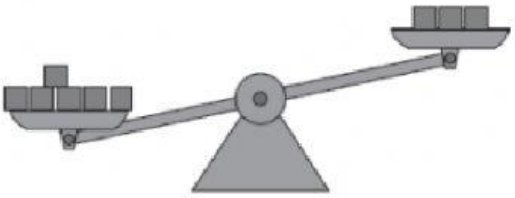

igualdad desigualdad

3. Escribe la cantidad de elementos y luego compara conlos signos <, > o =.

a.

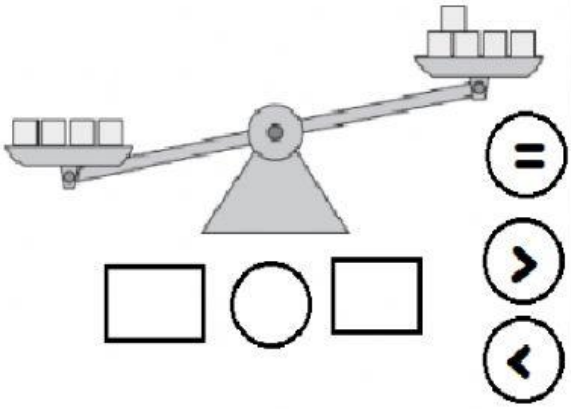

b.

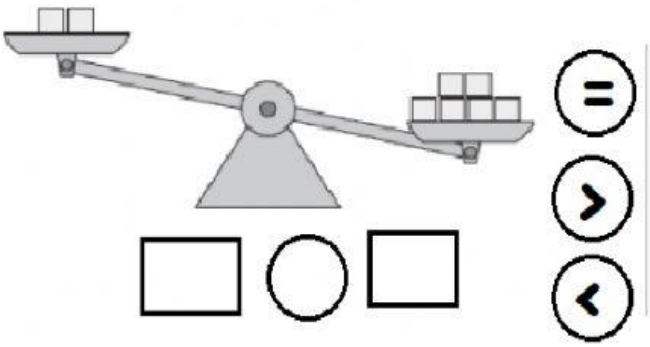

LIVEWORKSHEETS

c.

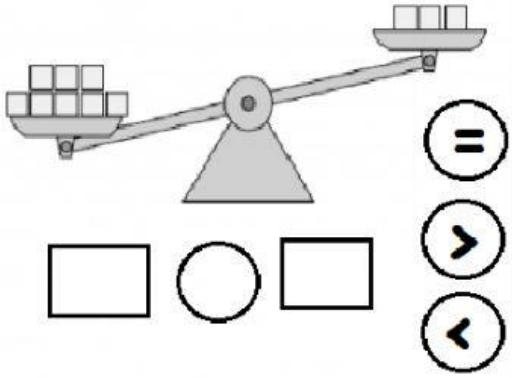

d.

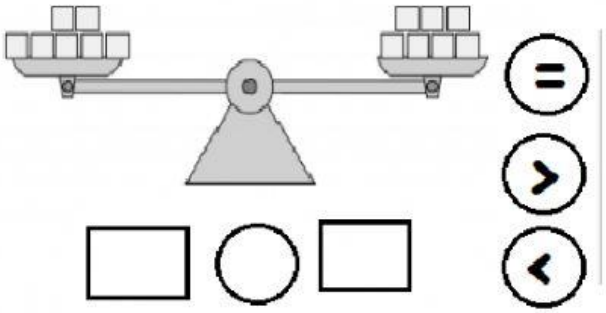

4. Escribe un número para que se cumpla la igualdad o desigualdad.

a.

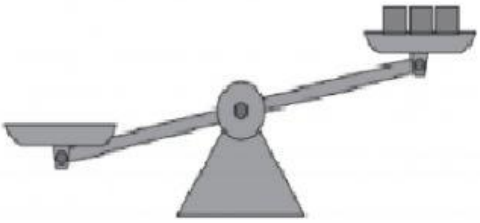

_____ > 3

b.

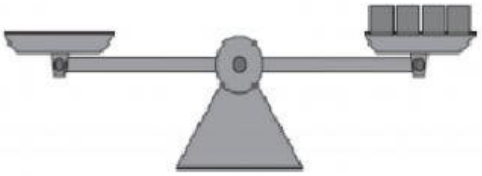

_____ = _____

c.

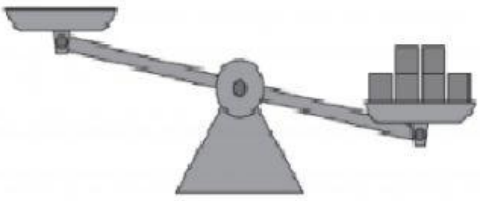

_____ < 6

d.

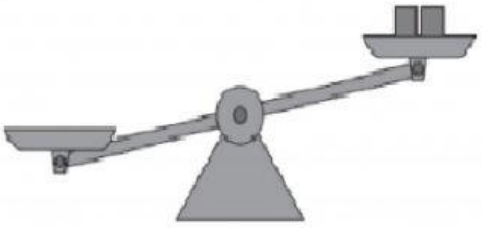

_____ > 2

LIVEWORKSHEETS

5. Escribe los números que podrían cumplir con la igualdad o desigualdad.

a.

_____ > 8

b.

_____ = 15

c.

10 < _____

d.

6 < _____

LIVEWORKSHEETS