Coloca el número anterior y el posterior

● ← ○ **y** ○ → ●

	5	
	8	
	3	

¿ Qué grupo tiene 8 ?

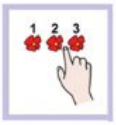

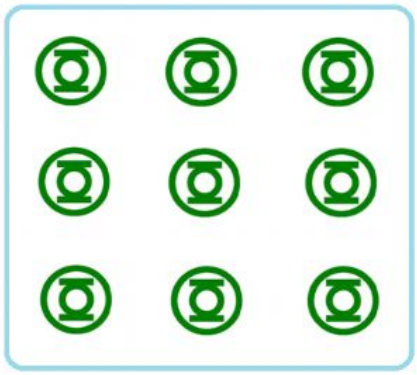

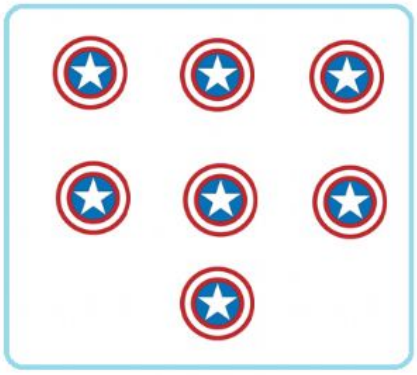

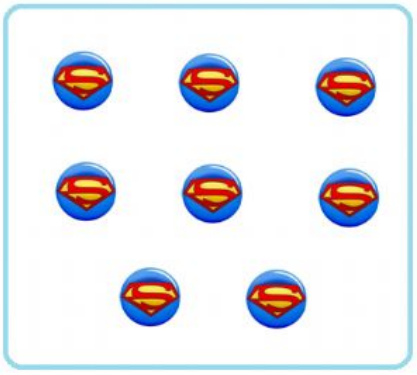

LIVEWORKSHEETS