ชื่อ:.....

ชุดที่ 9 ให้เขียนตัวเลขแสดงจำนวนลงใน ○ และเขียนคำว่า “มากกว่า” หรือ “น้อยกว่า” ลงในช่องสี่เหลี่ยม ▭ ให้สอดคล้องกับรูปภาพ

1) 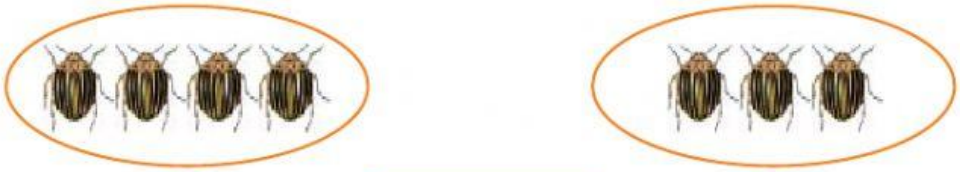

○ ▭ ○

2) 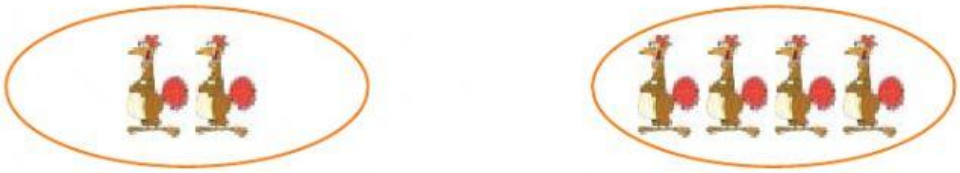

○ ▭ ○

3) 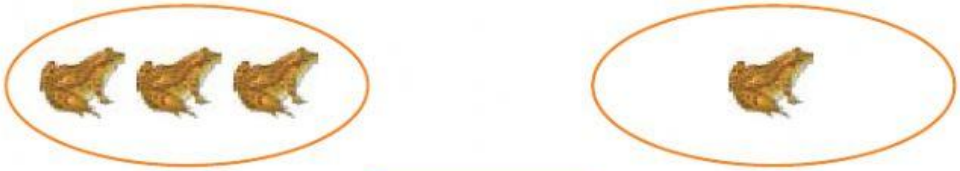

○ ▭ ○

4) 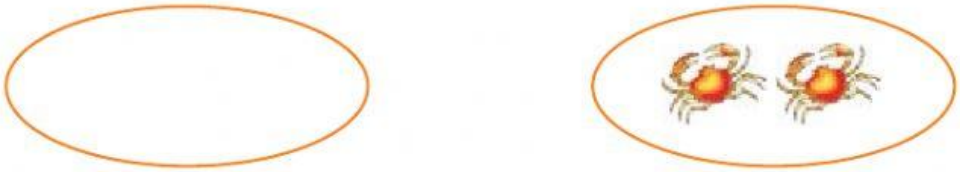

○ ▭ ○

5) 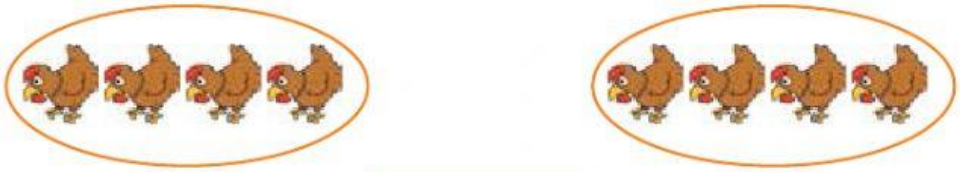

○ ▭ ○

LIVEWORKSHEETS