FICHA 3

FECHA

ARMA ENTEROS DE DECENAS CON BILLETES Y COMPLETA COMO EN EL 50

50

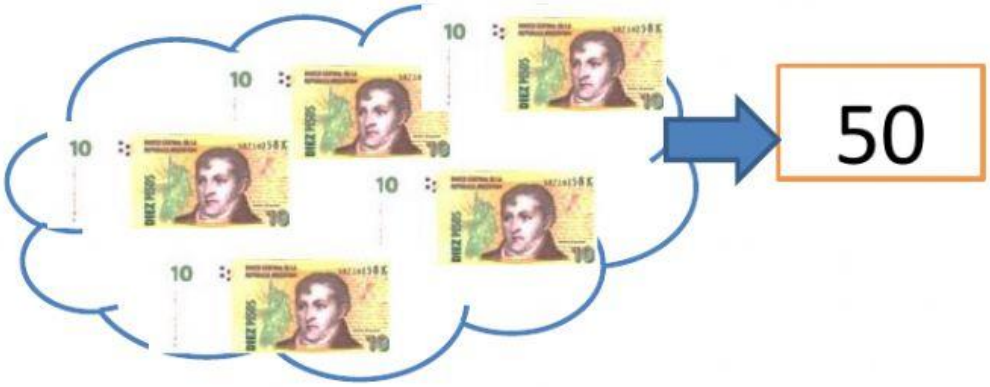

10 + 10+ 10 + 10 + 10 = 50

¿CUÁNTOS BILLETES DE NECESITO PARA TENER 50? 5

60

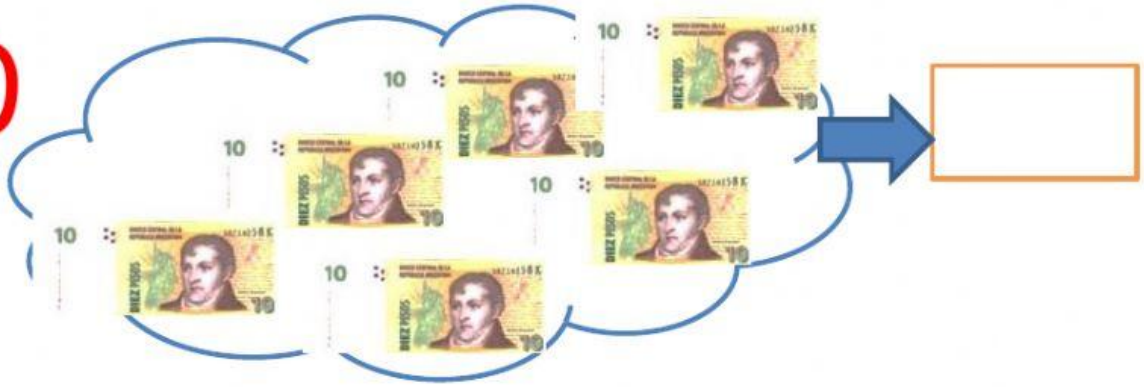

10 + 10+ 10+ 10 + 10 + 10 =

¿CUÁNTOS BILLETES DE NECESITO PARA TENER 60?

LIVEWORKSHEETS

70

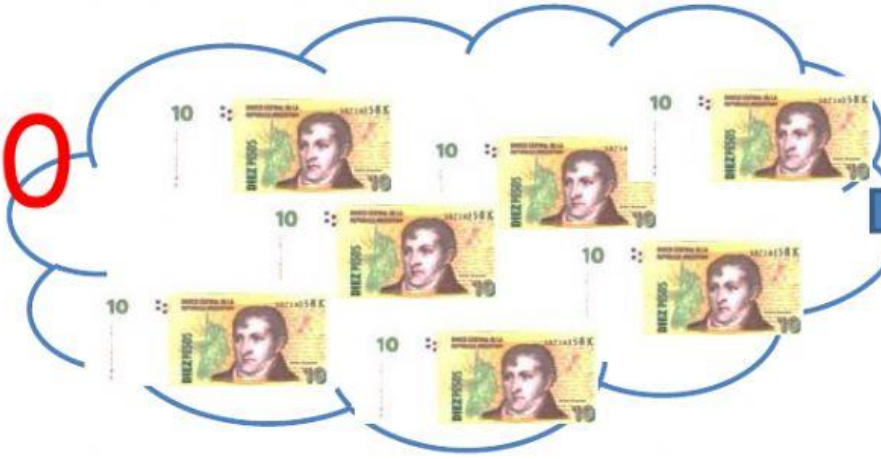

10 + 10+ 10+ 10 + 10 + 10+ 10 =

¿CUÁNTOS BILLETES DE NECESITO PARA TENER 70?

80

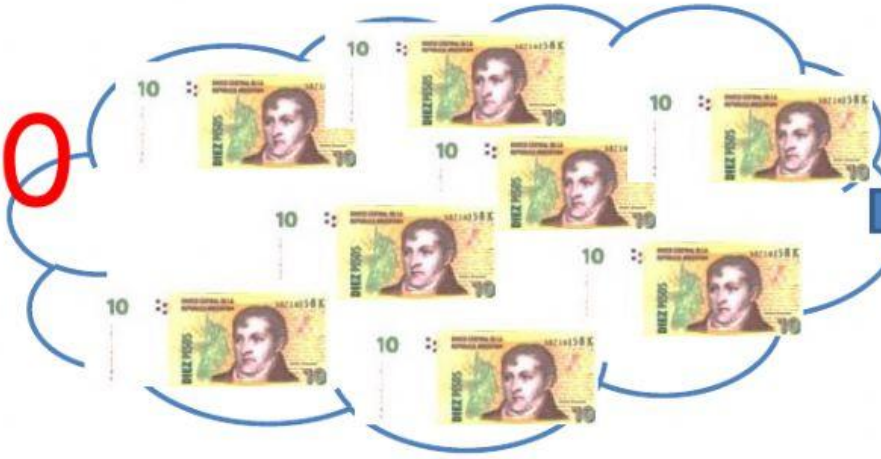

10 + 10 + 10+ 10+ 10 + 10 + 10+ 10 =

¿CUÁNTOS BILLETES DE NECESITO PARA TENER 80?

LIVEWORKSHEETS

90

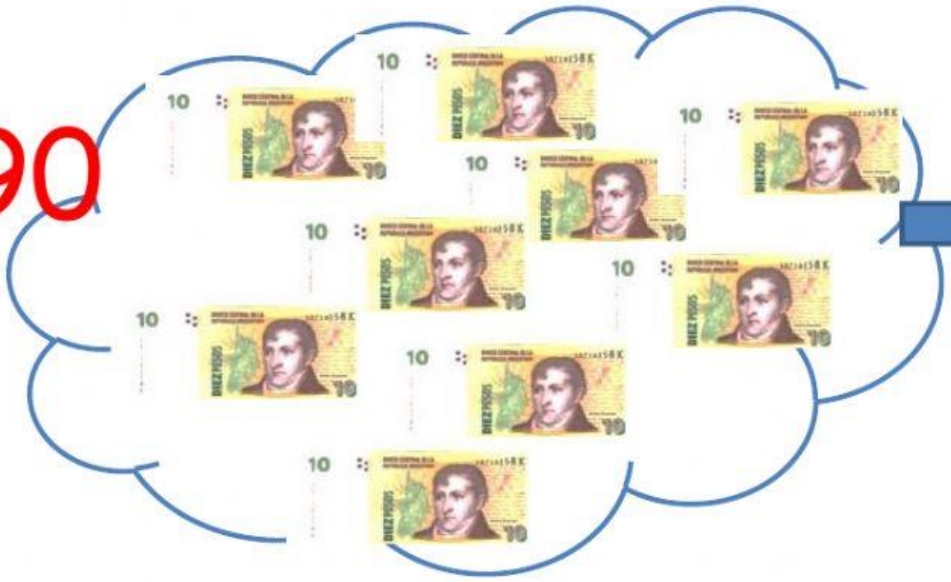

10 + 10 + 10+ 10+ 10 + 10 + 10+ 10 + 10 =

¿CUÁNTOS BILLETES DE NECESITO PARA TENER 90?

100

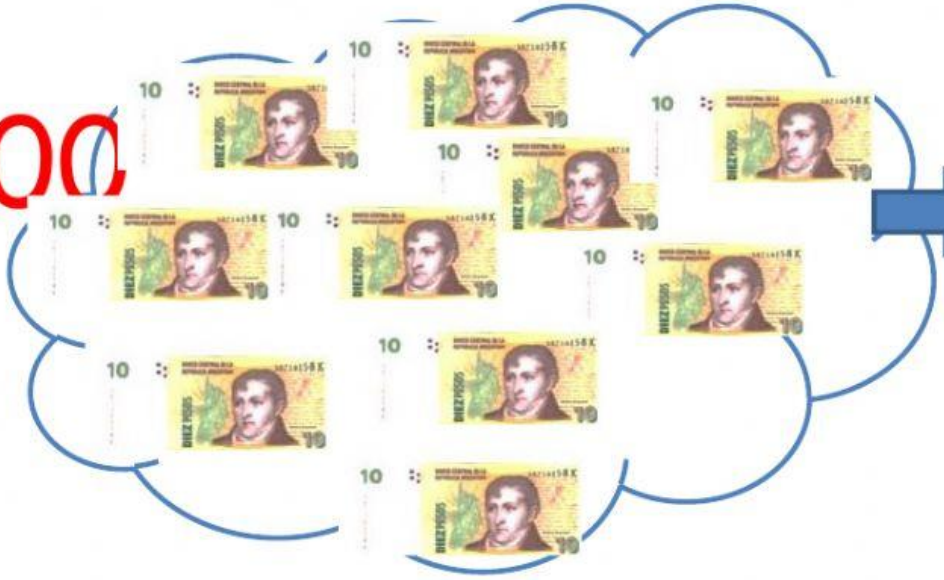

10 + 10 + 10+ 10+ 10 + 10 + 10+ 10 + 10 + 10 =

¿CUÁNTOS BILLETES DE NECESITO PARA TENER 100?

LIVEWORKSHEETS