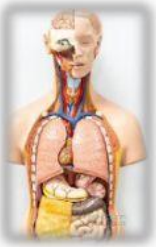

FICHA DE TRABAJO

ASIGNATURA: Biología Humana

Nombre: _____

INDICACIONES: Desarrolle lo que a continuación se solicita.

1.

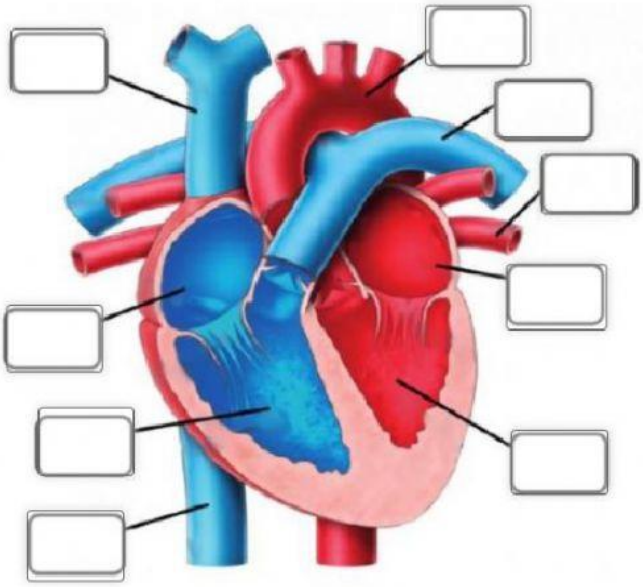

Escriba en el dibujo los números que corresponden a las partes del corazón.

1	Aurícula derecha	4	Ventrículo izquierdo	7	Arteria pulmonar
2	Aurícula izquierda	5	Vena cava superior	8	Arteria Aorta
3	Ventrículo derecho	6	Vena cava inferior	9	Venas pulmonares

2. Escriba las características y funciones de cada componente de la sangre.

Plasma	Glóbulos Rojos
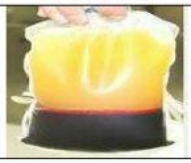	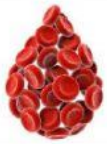
Plaquetas	**Glóbulos Blancos**
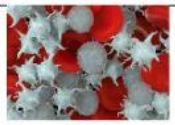	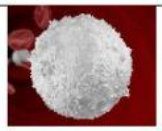

LIVEWORKSHEETS

3.

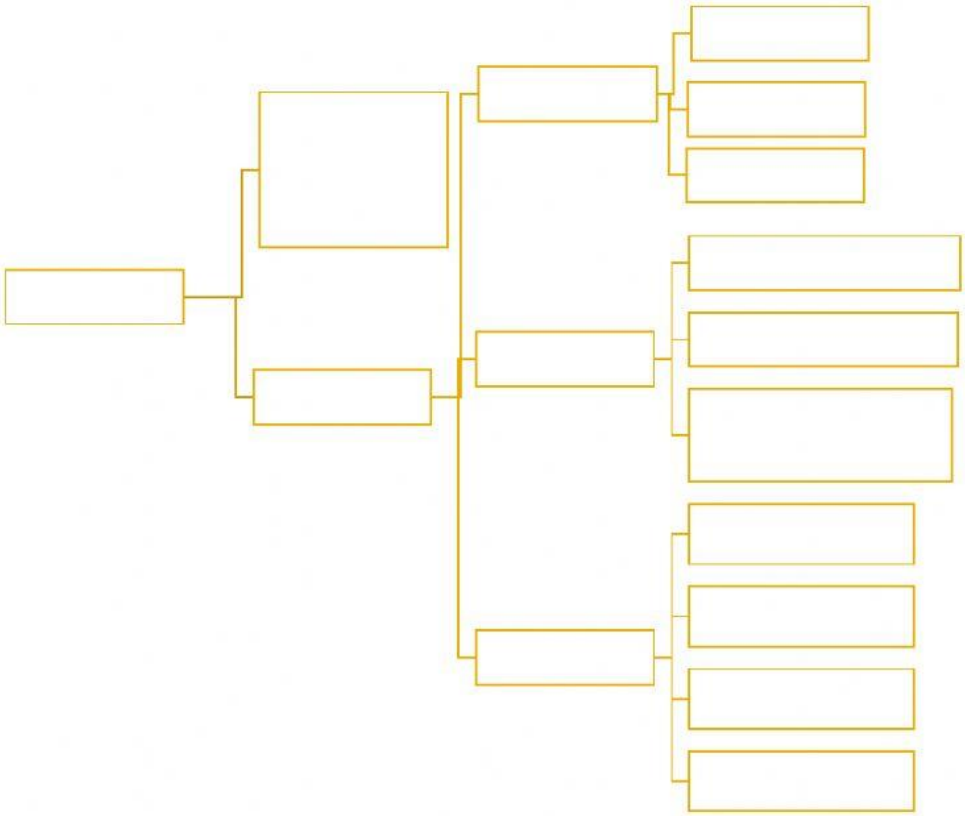

Realice una lectura del contenido y complete el siguiente esquema, arrastrando las palabras donde corresponde.

Se divide en cuatro cavidades llamadas aurículas y ventrículos.

Plaquetas

Arterias

Sistema circulatorio

Sangre

Componentes

Glóbulos rojos

Vasos sanguíneos

Venas

Corazón

Capilares

Está formado por músculo cardíaco.

Glóbulos blancos

Plasma

Se encarga del transporte de oxígeno y nutrientes a los órganos y tejidos del cuerpo.

Bombea la sangre a todo el cuerpo.

4. Compare la estructura y función de las venas con la de las arterias.

Venas	Arterias

LIVEWORKSHEETS