ACTIVIDAD 1.

1.

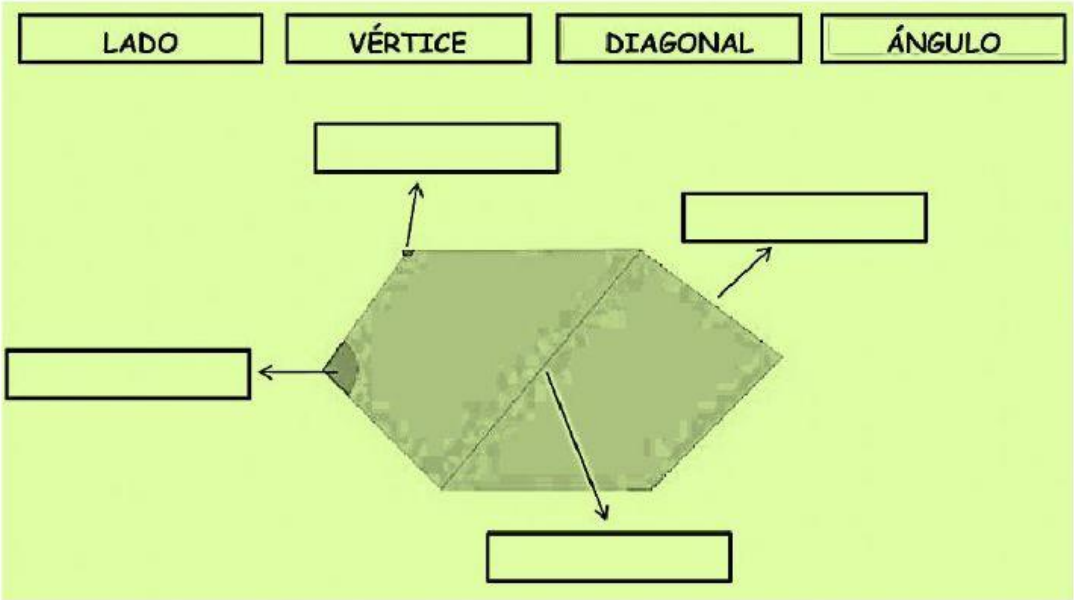

Arrastra y coloca los nombres correctamente.

LIVEWORKSHEETS

2.

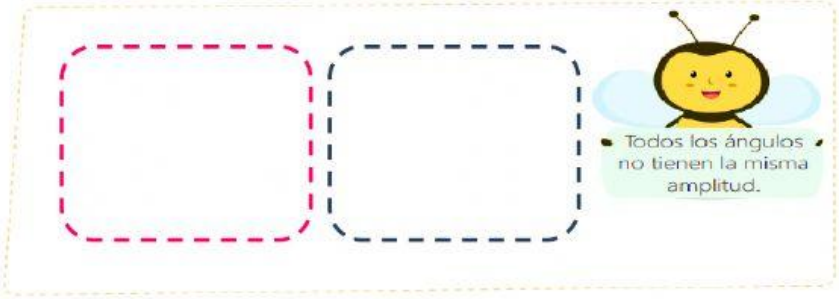

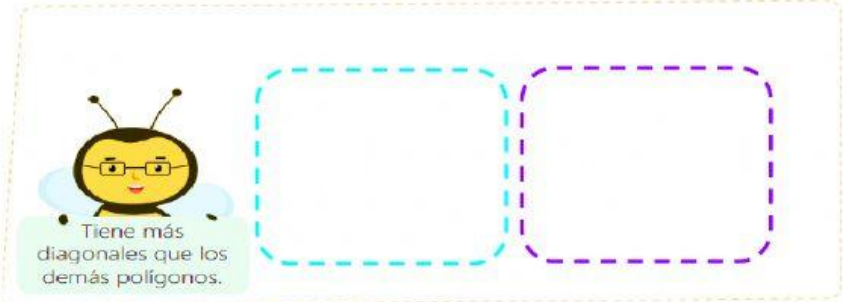

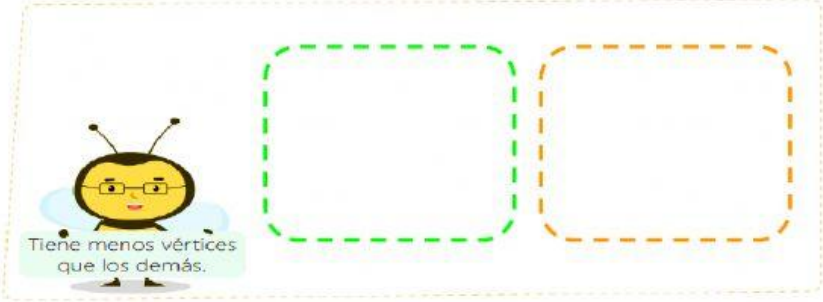

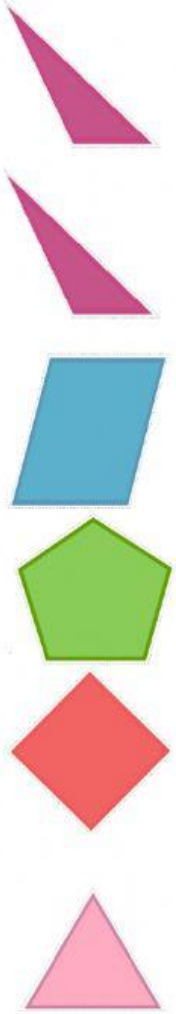

Lee cada pista y arrastra el polígono que cumpla esa característica.

LIVEWORKSHEETS

3.

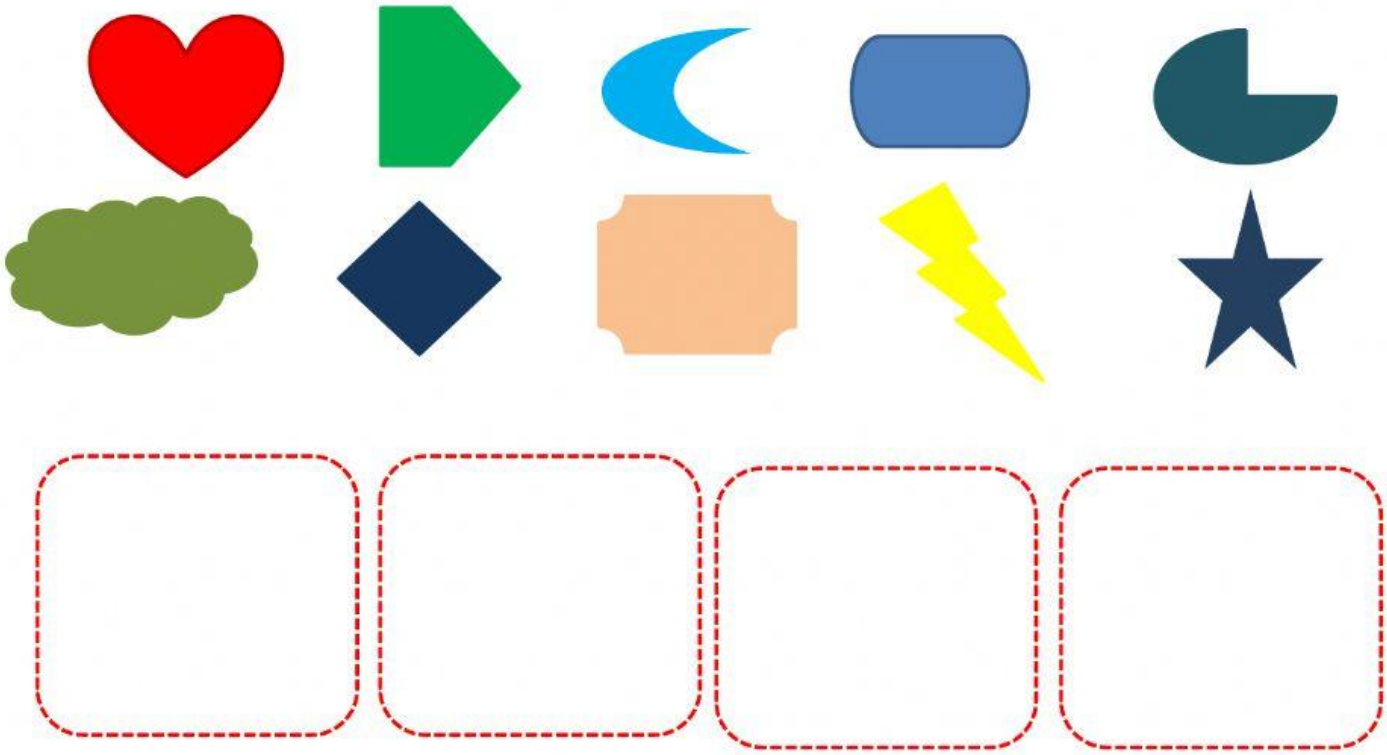

Observa las figuras y arrastra las que son polígonos.

LIVEWORKSHEETS

4. Completa la siguiente tabla e indica el nombre de cada polígono.

FIGURA	NÚMERO DE LADOS	NÚMERO DE VÉRTICES	NÚMERO DE ÁNGULOS	NOMBRE
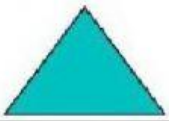				
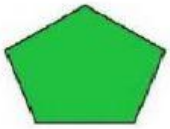				
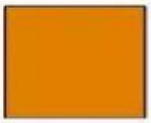				
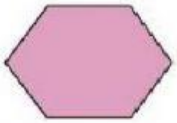				
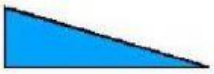				
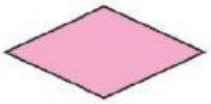				

LIVEWORKSHEETS

5.

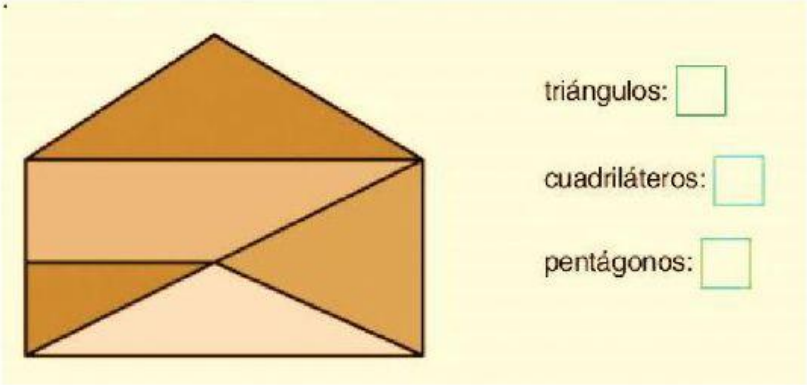

Observa , cuenta polígonos y escribe en las casillas la cantidad de polígonos visto de acuerdo

6.

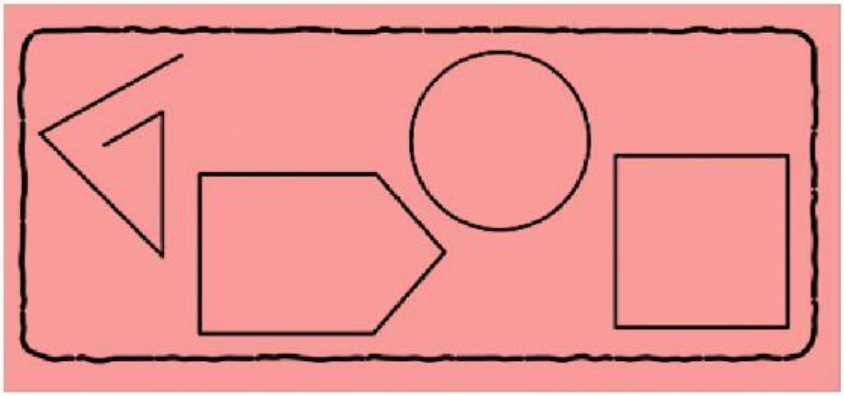

Selecciona las figuras que sean polígonos.

LIVEWORKSHEETS

7. Coloca **V** si es verdadero o **F** si es falso.

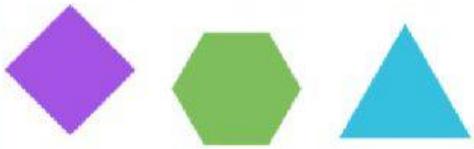

Polígonos regulares ☐

Son aquellos que presentan congruencia en la medida de sus lados y ángulos.

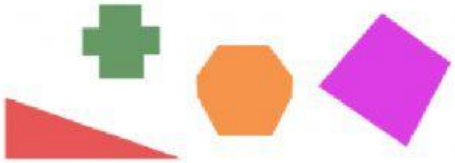

Polígonos irregulares ☐

Son aquellos donde al menos uno de sus lados no es de igual longitud que los demás.

LIVEWORKSHEETS

8.

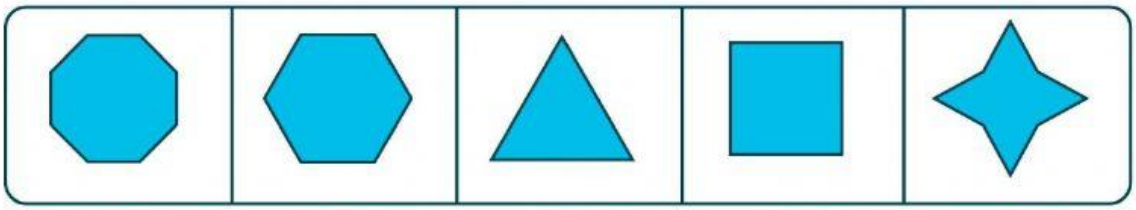

Indica cuál de estas figuras tiene sólo tres lados.

9.

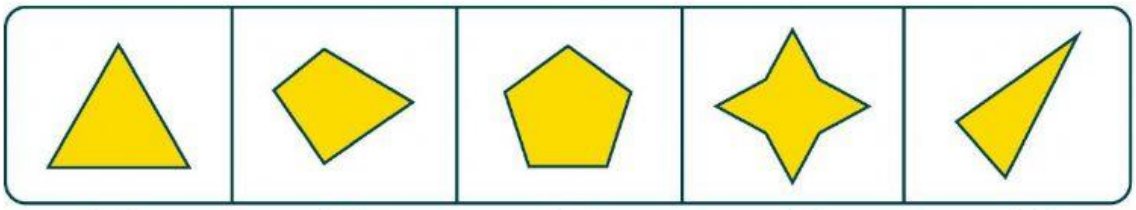

Indica cuál de estas figuras tiene sólo cuatro lados.

© Grupo Gesfomedia S.L.

mundoprimaria.com

LIVEWORKSHEETS

10.

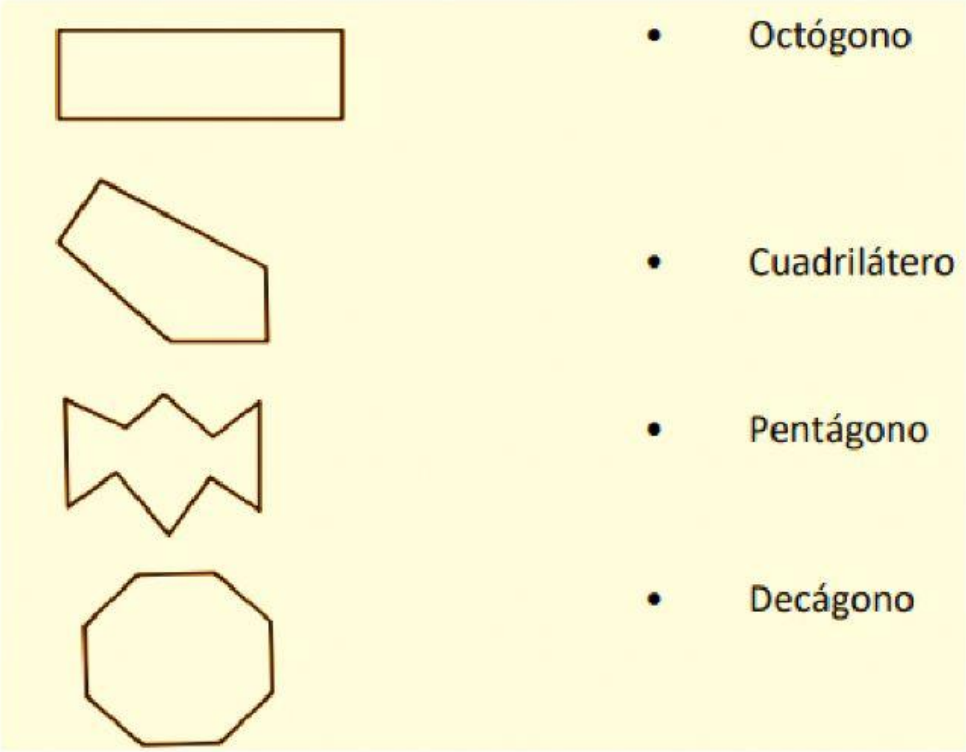

Relaciono por medio de flechas.

LIVEWORKSHEETS