NOME: _____

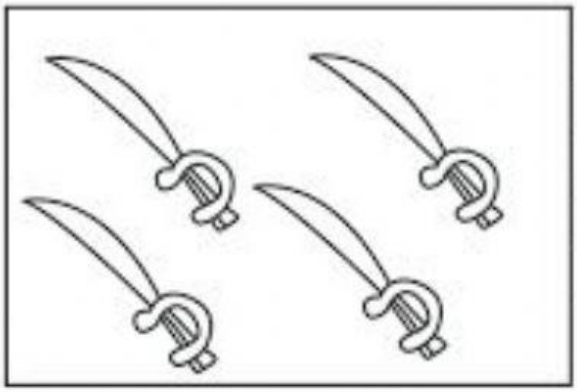

O PIRATA PRECISA CONTAR E REGISTRAR A QUANTIDADE DE ESPADAS QUE POSSUI E SEPARAR OS CONJUNTOS PARES DE ÍMPARES.

Nº ☐

PAR ☐

ÍMPAR ☐

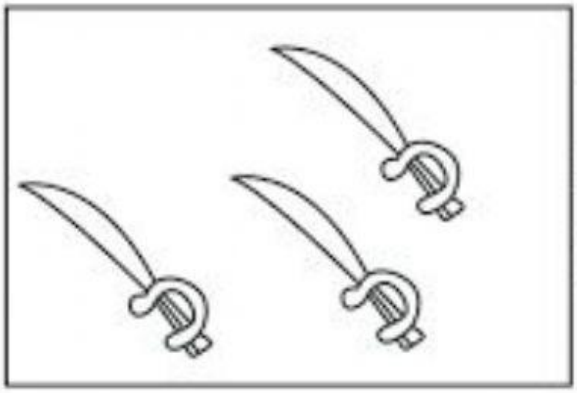

Nº ☐

PAR ☐

ÍMPAR ☐

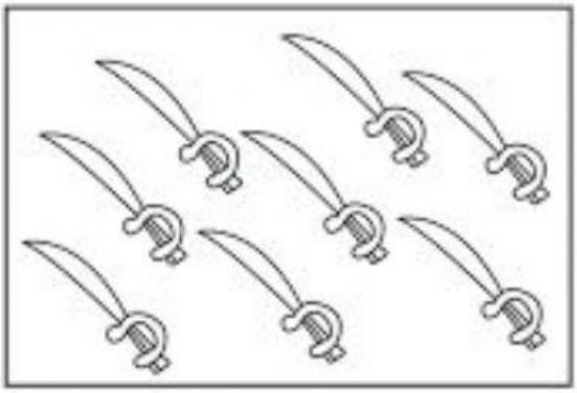

Nº ☐

PAR ☐

ÍMPAR ☐

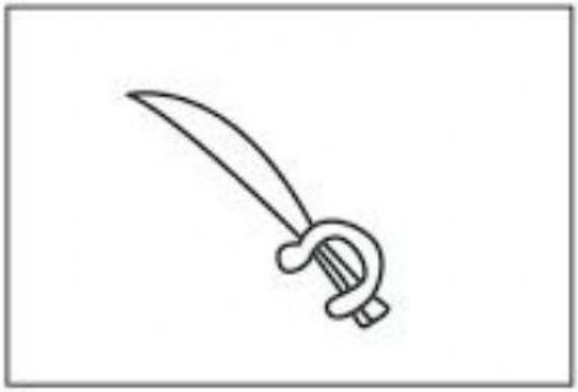

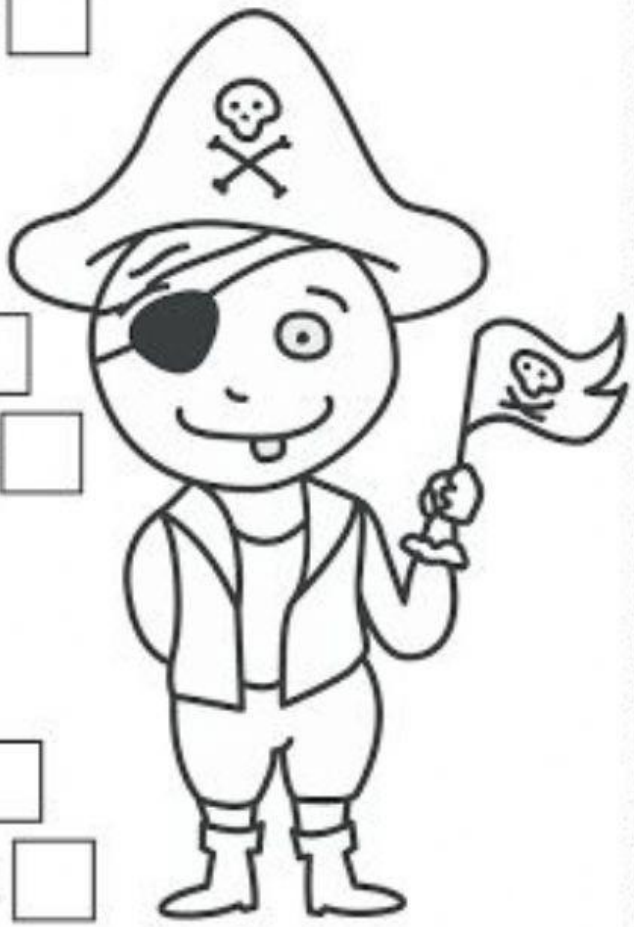

Nº ☐

PAR ☐

ÍMPAR ☐

LIVEWORKSHEETS