1. Padankan deria dan fungsi bagi organ deria manusia menggunakan pilihan jawapan di bawah. (10 markah)

Hidung	Lidah	Telinga	Mata
Menghidu	Merasa	Mendengar	Melihat

Organ	Deria	Fungsi
Contoh : 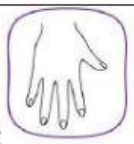	Kulit	Menyentuh
a) 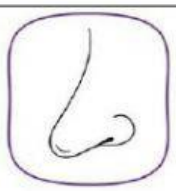	.....	.....
b) 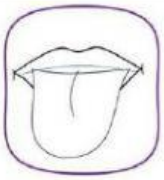	.....	.....
c) 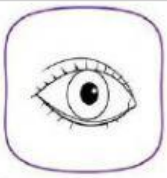	.....	.....
d) 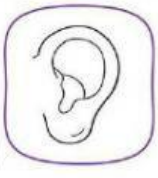	.....	.....

10

LIVEWORKSHEETS