I.E.P. DIVINO MAESTRO
LOS CEDROS CHORRILLOS

Conteo de datos y Gráfico de barras

***1.-**

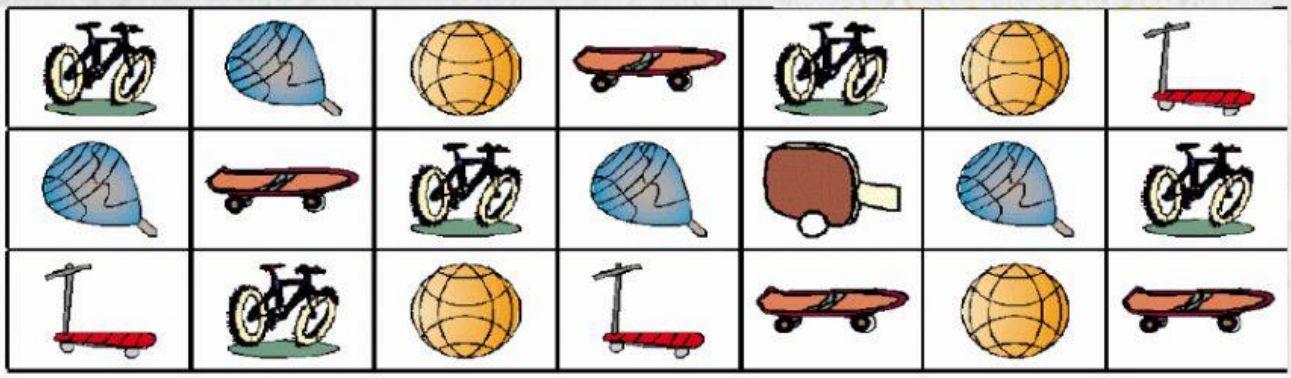

Cuenta los juguetes preferidos por los niños de 5 años y completa el cuadro*

Juguete						
Escribe el número						

***2.-**

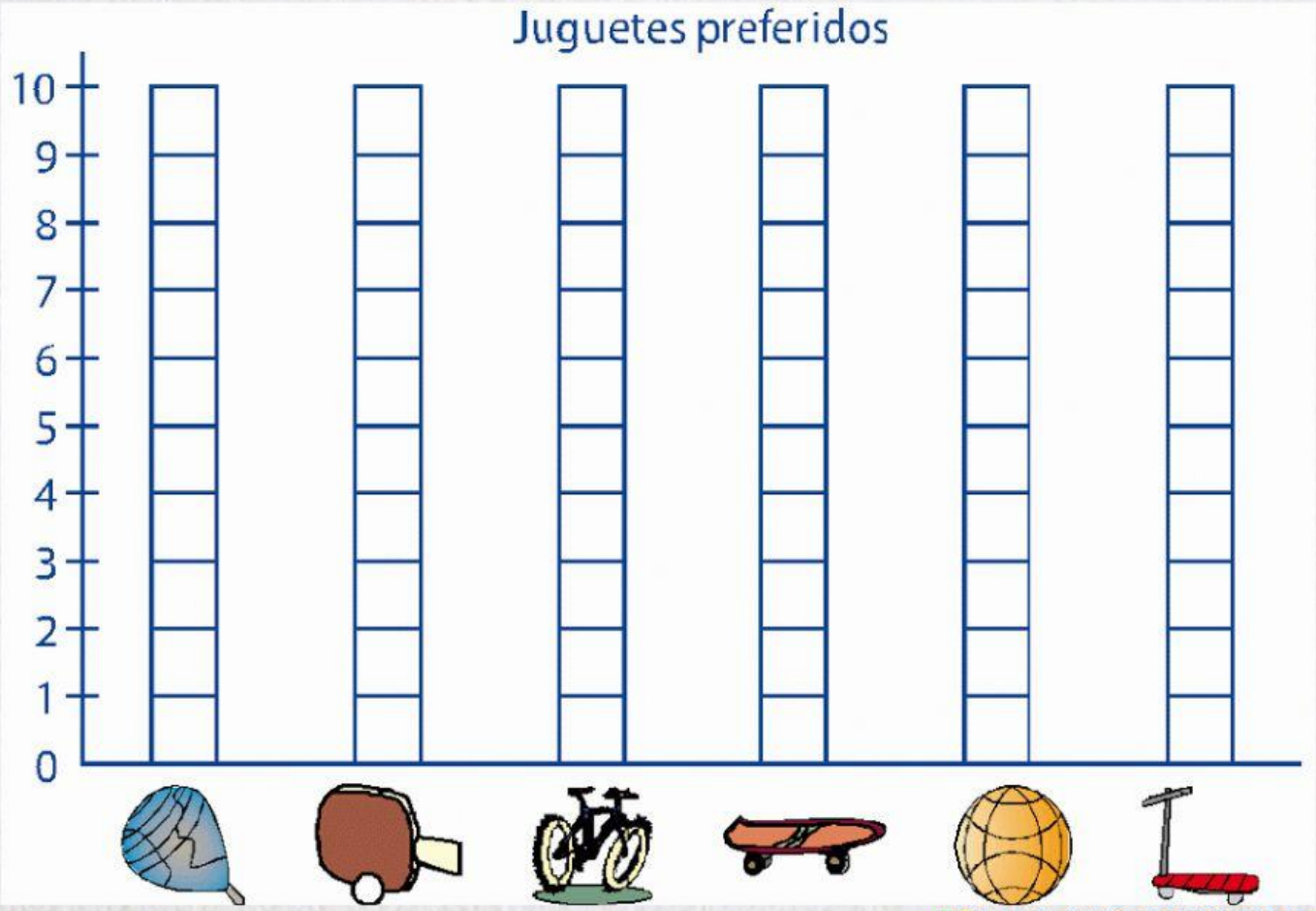

Ahora, en el gráfico de barras, pinta un cuadrito por cada juguete que contaste*

LIVEWORKSHEETS

I.E.P.
DIVINO MAESTRO
LOS CEDROS
CHORRILLOS

LIVEWORKSHEETS