# MÚSICA - 5º CURSO

1.-

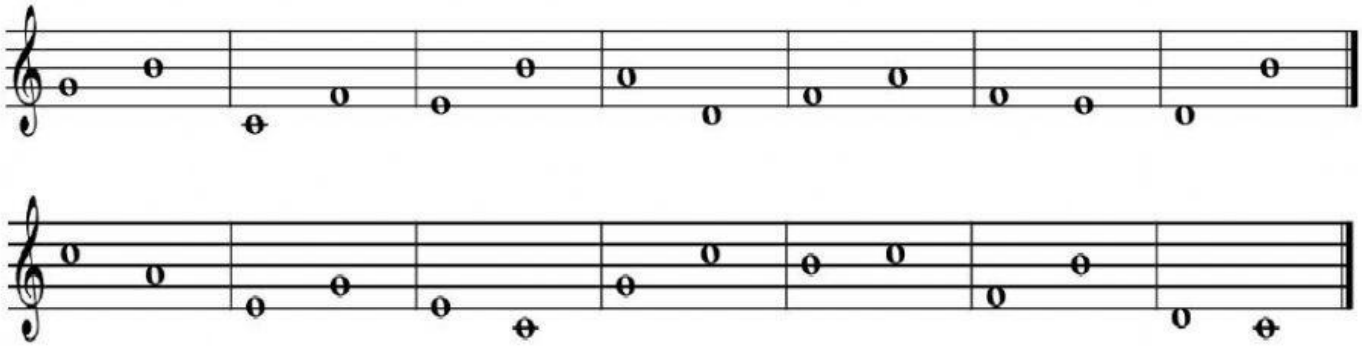

Determina si estos intervalos son ASCENDENTES ↗ o DESCENDENTES ↘ .

2.-

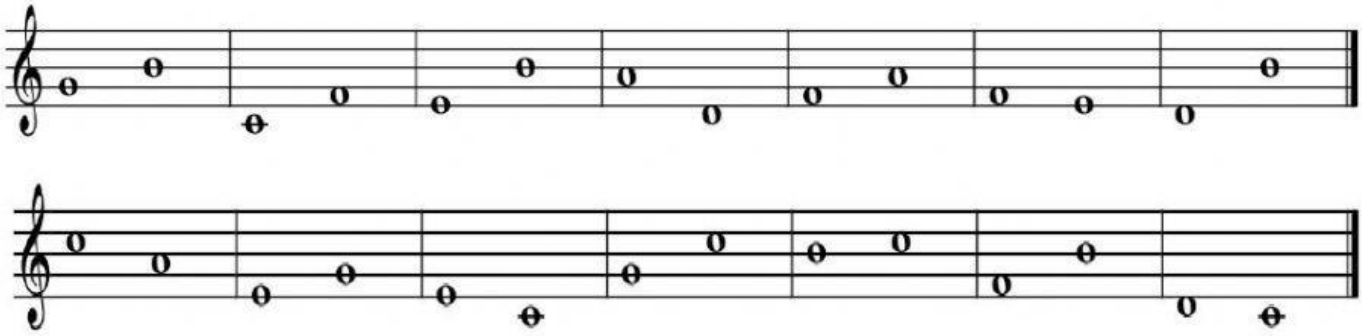

Escribe el nombre de las notas de los siguientes intervalos:

3.-

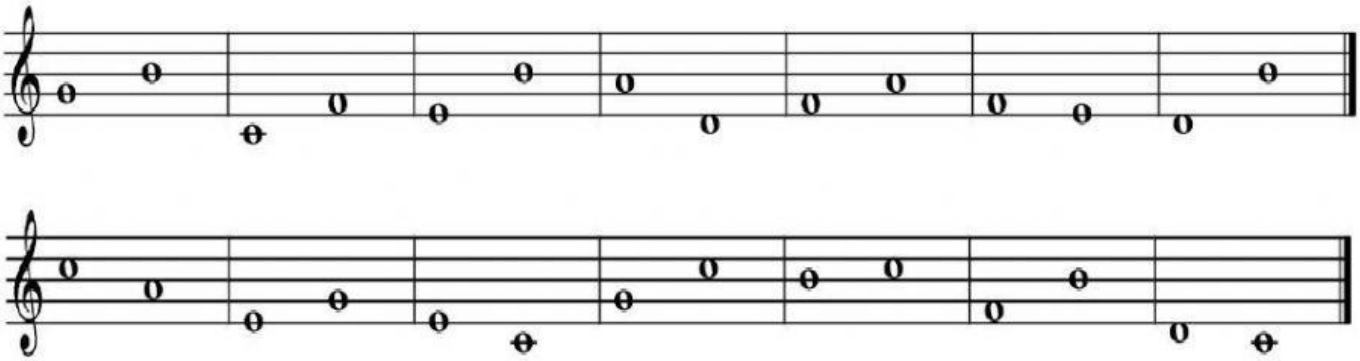

Nombra estos intervalos contando el número de notas que lo componen. (Recuerda: desde la primera hasta la última).

4.-

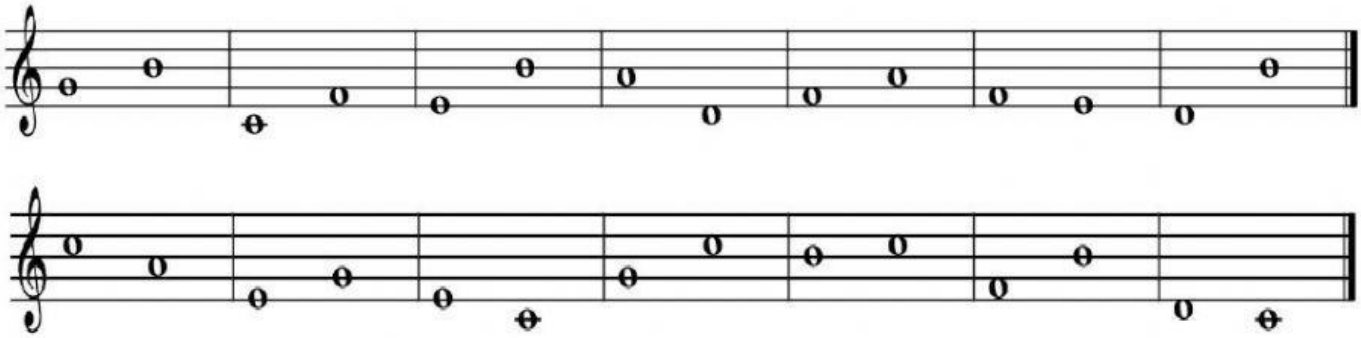

Cuenta el número de tonos y semitonos de estos intervalos. Recuerda que los **SEMITONOS** están entre las notas **MI-FA** y **SI-DO'**; entre el resto de notas siempre es una distancia de 1 TONO.

LIVEWORKSHEETS