Colegio Quitalmahue

LECCIÓN: NÚMEROS HASTA EL 10

FECHA: _____

NOMBRE Y APELLIDO: _____

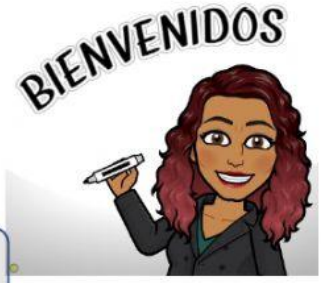

OBJETIVO: EMPLEAR NÚMEROS PARA CONTAR, IDENTIFICAR, CUANTIFICAR Y COMPARAR.

1. UNE CADA NÚMERO CON SU CANTIDAD REPRESENTADA.

6

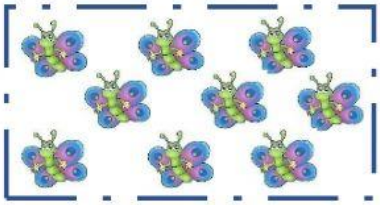

5

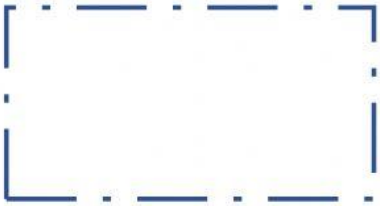

7

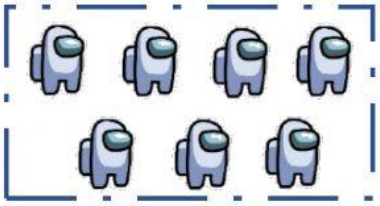

0

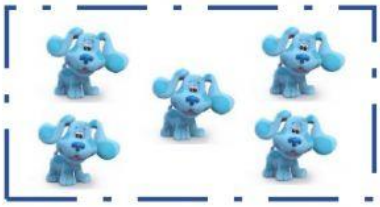

.

9

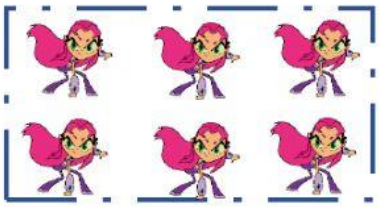

LIVEWORKSHEETS

2.

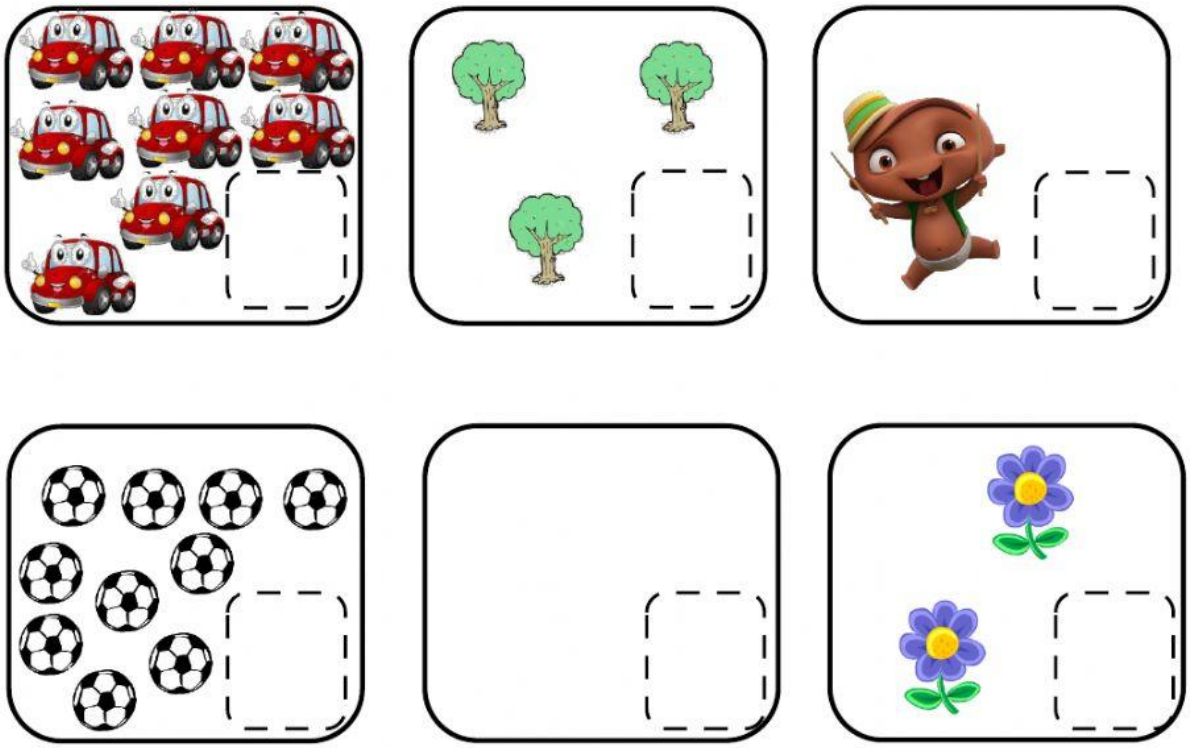

ESCRIBE EL NÚMERO QUE CORRESPONDA A LA CANTIDAD DE ELEMENTOS EN CADA GRUPO.

3.

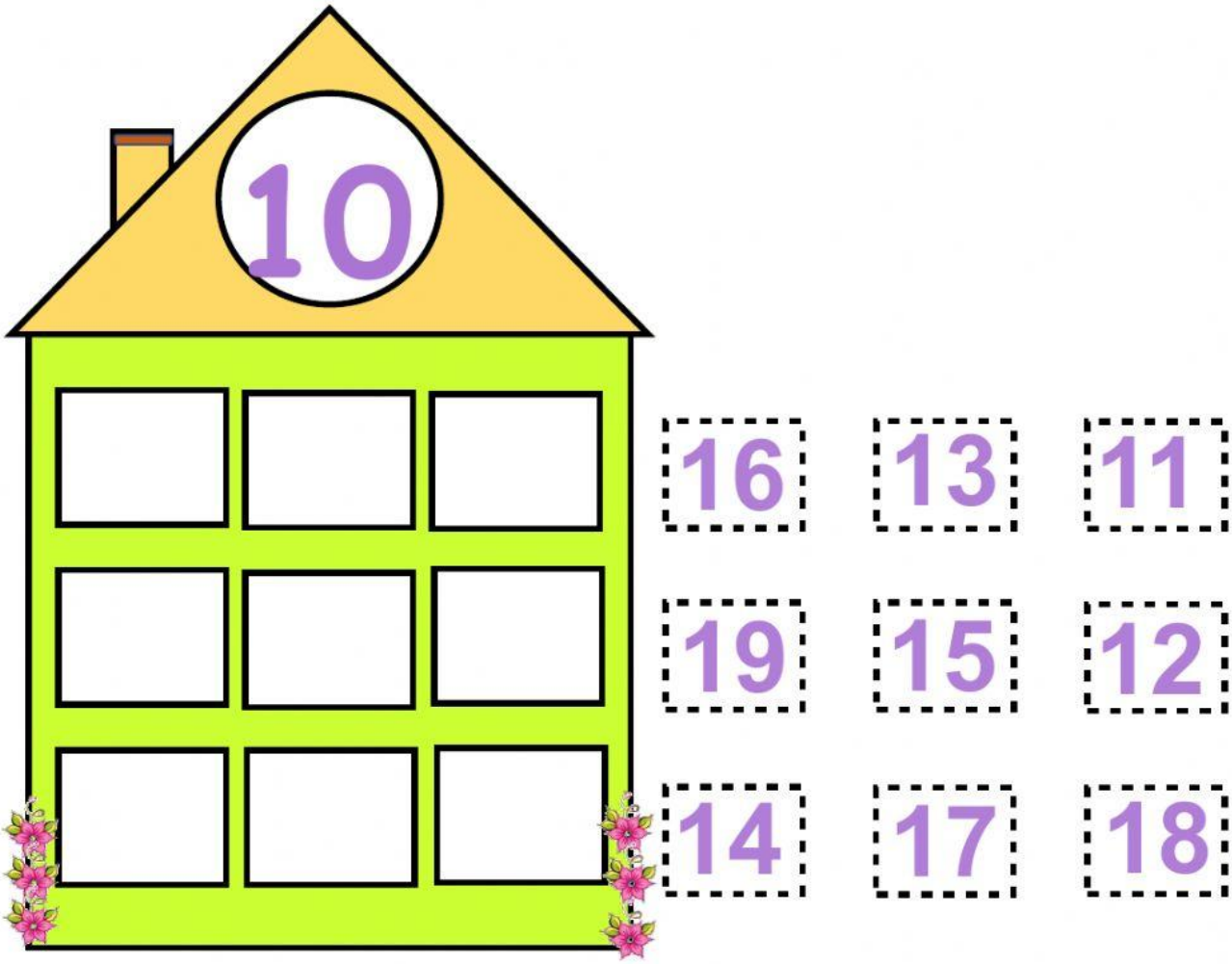

RECORTA ESTOS NÚMERO Y LUEGO PÉGALOS EN LA CASA DEL 10.

LIVEWORKSHEETS

4. MARCA EL NÚMERO CORRECTO COMO RESULTADO DE LAS ADICIONES.

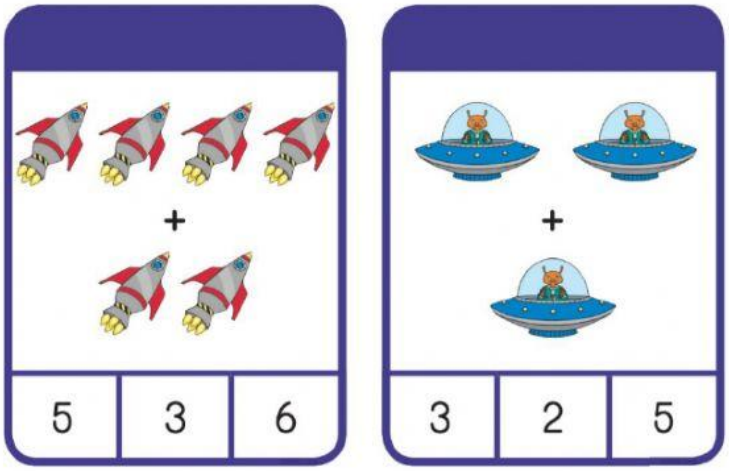

LIVEWORKSHEETS

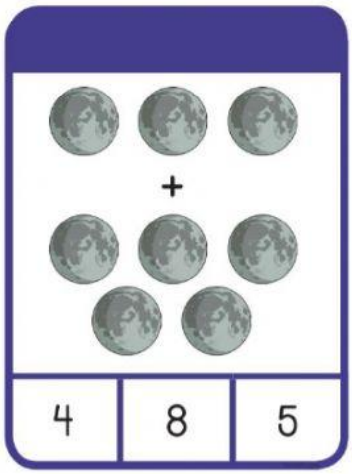

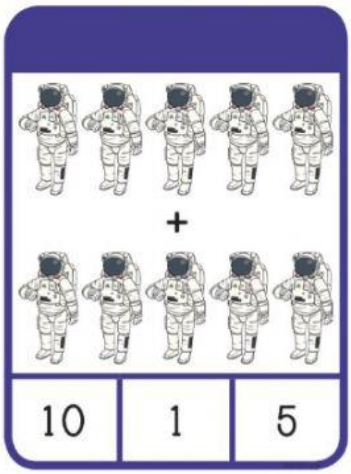

5.

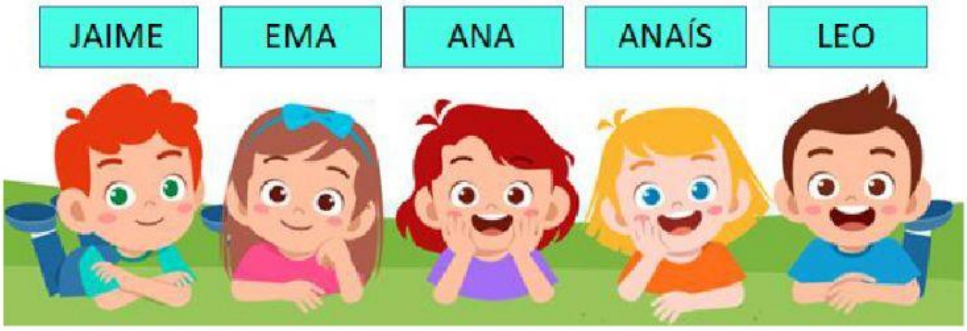

Observa

- ¿Quién está a la derecha de Ana?

- ¿Quién está a la izquierda de Anaís?

6. ESCUCHA:

MESA **CASA**

MASA

LIVEWORKSHEETS

7. Lee la siguiente frase

EL PUMA MALO

8.

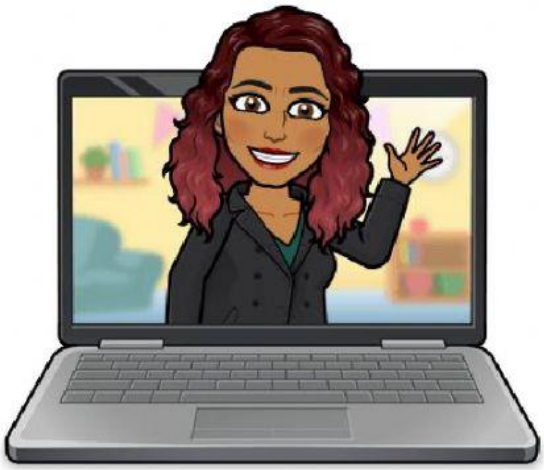

Observa el siguiente video:

LIVEWORKSHEETS