# ¿CUANTO VALE CADA SÍMBOLO?

La suma de los símbolos de cada fila da el número que sale al final.
La suma de los símbolos de cada columna da el número que sale al final.

| | | | | |
|---|---|---|---|---|
| ■ | ▲ | ▲ | ■ | 42 |
| ● | ● | ■ | ▲ | 43 |
| ◆ | ● | ■ | ■ | 42 |
| ▲ | ◆ | ◆ | ▲ | 38 |
| 41 | 41 | 41 | | |

| | |
|---|---|
| ■ | |
| ▲ | |
| ● | |
| ◆ | |
| | |

---

| | | | | |
|---|---|---|---|---|
| ■ | ◆ | ▲ | ■ | 22 |
| ▲ | ◆ | ◆ | ▲ | 24 |
| ■ | ● | ◆ | ▲ | 24 |
| ● | ▲ | ▲ | ▲ | 34 |
| 26 | 22 | 24 | | |

| | |
|---|---|
| ■ | |
| ▲ | |
| ● | |
| ◆ | |
| | |