ESCOLA: _____

NITERÓI: _____

PROFESSORA: _____.

TURMA:_____.

NOME E SOBRENOME:_____

QUE DIA DA SEMANA É HOJE?

SEGUNDA- FEIRA | TERÇA- FEIRA | QUARTA- FEIRA | QUINTA- FEIRA | SEXTA- FEIRA

CURIOSIDADE SOBRE O SAPO: UM SAPO ADULTO COME APROXIMADAMENTE, O EQUIVALENTE A 3 XÍCARAS DE MOSCAS POR DIA. HAJA MOSCA, NÃO É MESMO?!

MARQUE O NUMERAL EQUIVALENTE A QUANTIDADE DE MOSCAS QUE CADA SAPO TEM PARA COMER.

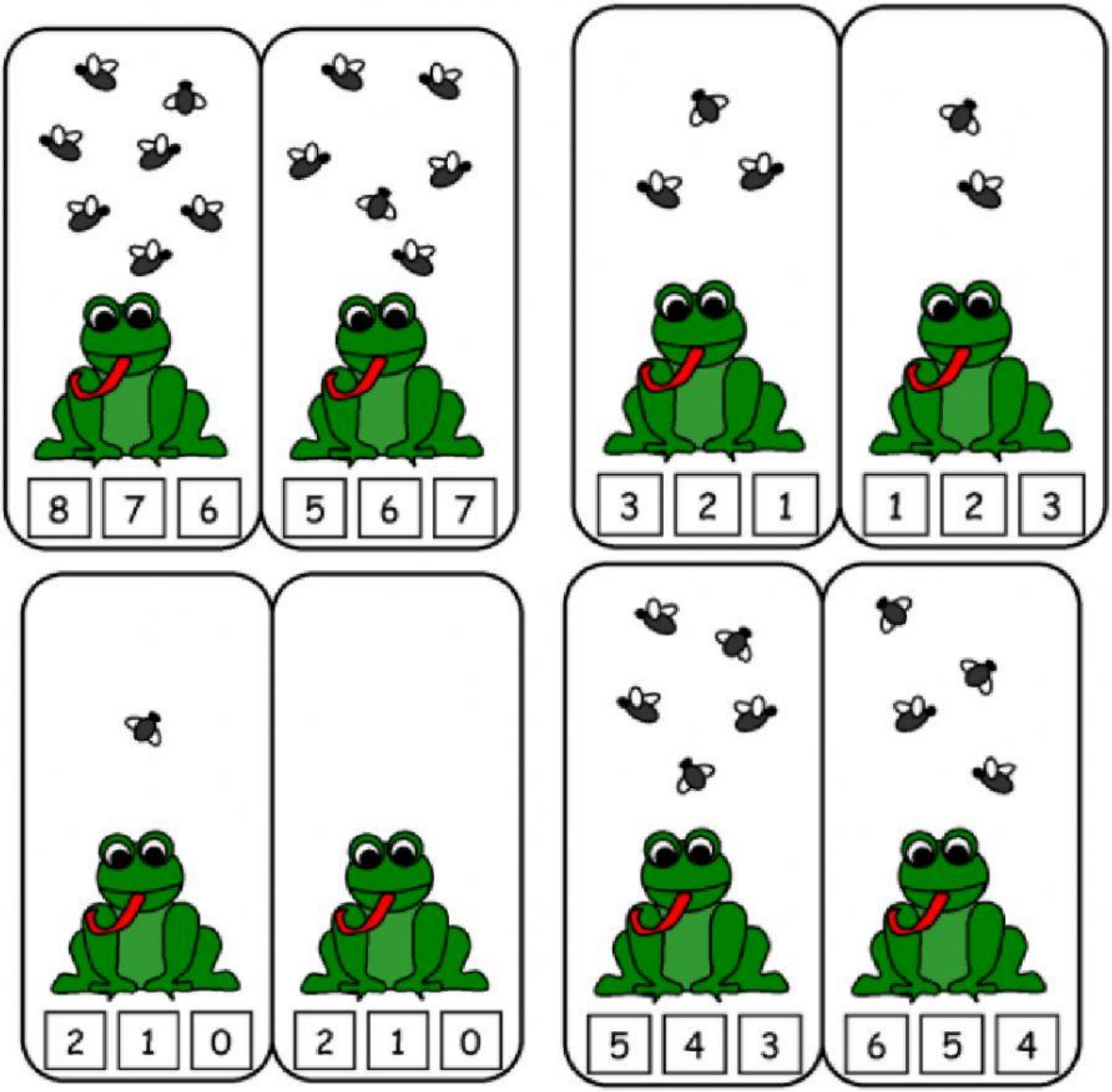

LIVEWORKSHEETS

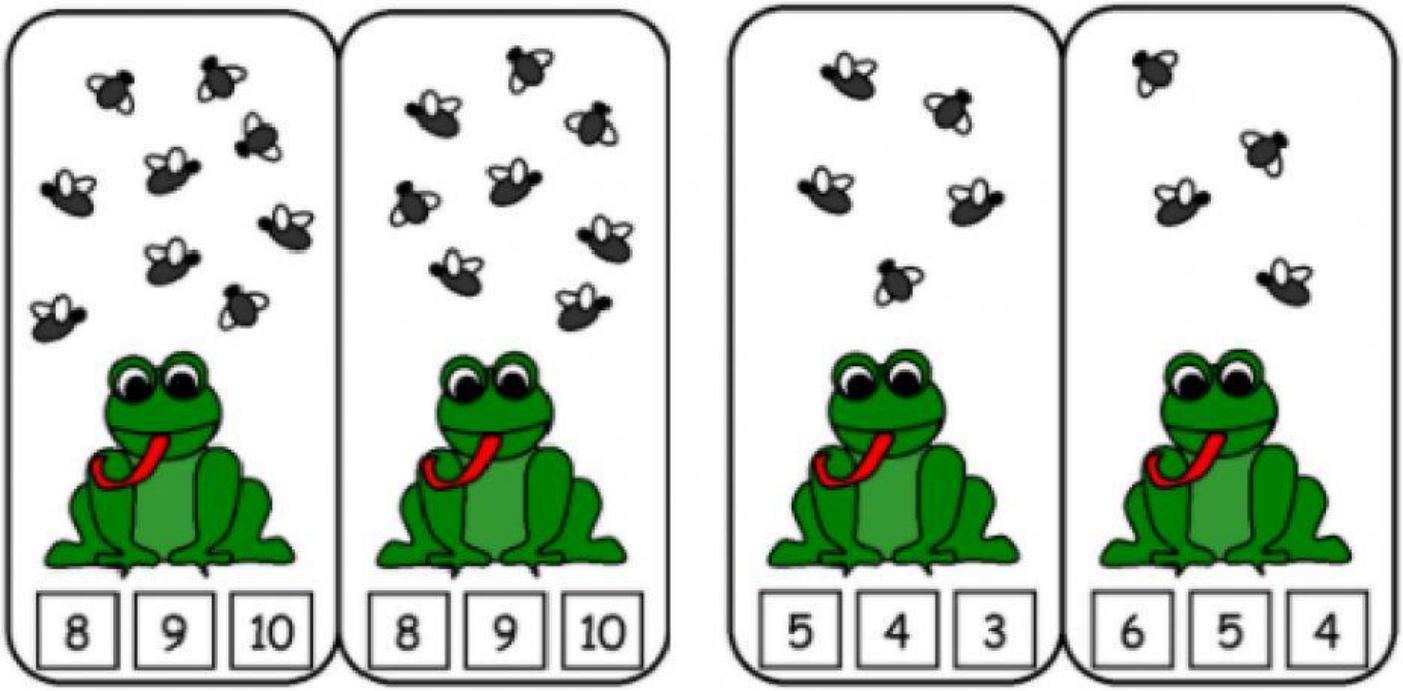

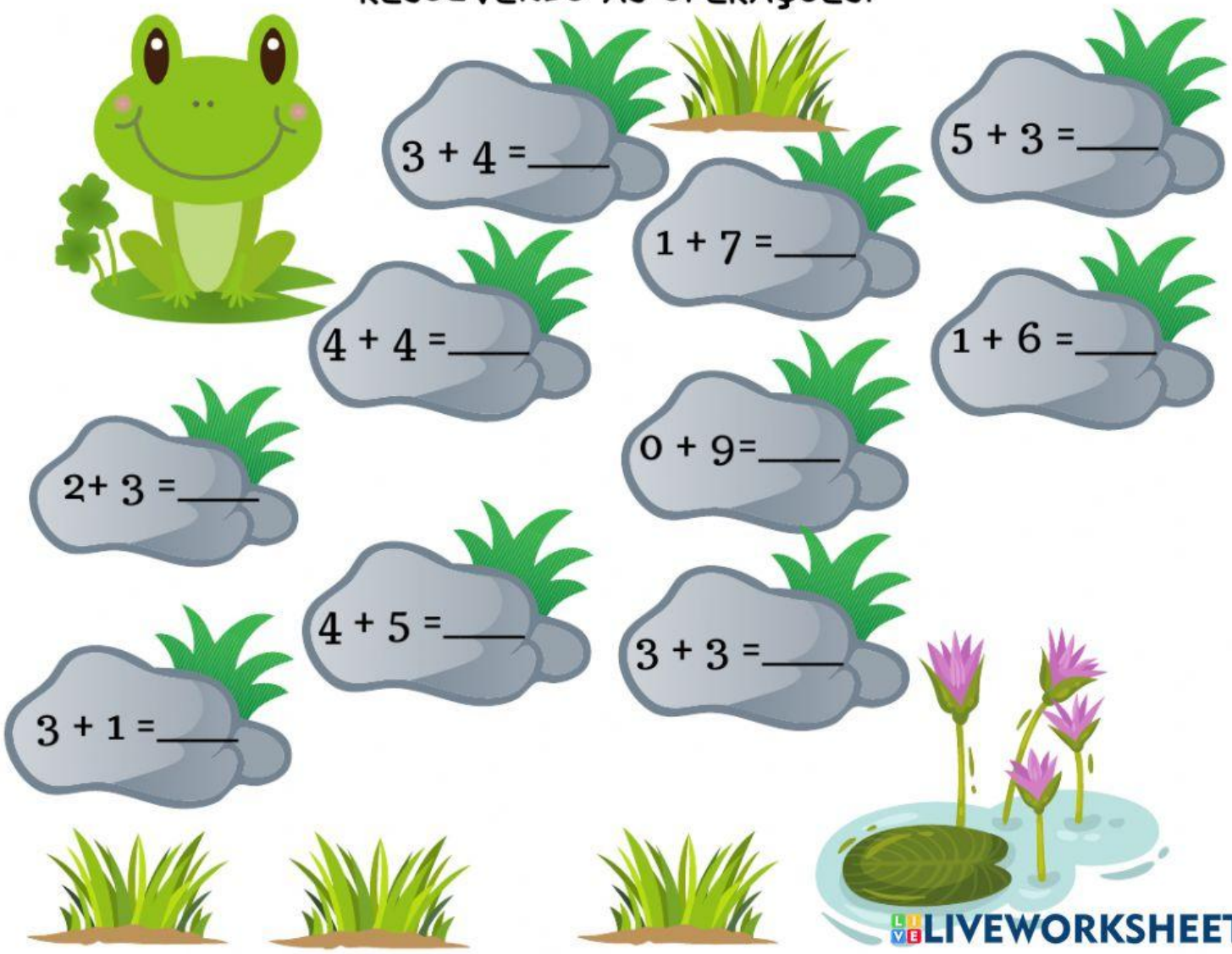

O SAPO PRECISA ATRAVESSAR A LAGOA. QUE TAL VOCÊ AJUDÁ- LO RESOLVENDO AS OPERAÇÕES?

LIVEWORKSHEETS