SEMANA DE NIVELACIÓN

SUBNIVEL ELEMENTAL
Segundo Grado

Actividad de Matemática (SUMA)

FECHA: _____ SEMANA #6

NOMBRE: _____

Indicaciones:

1. Lee la ficha en compañía de tu representante.
2. Cuenta y escribe las cantidades de cada grupo de elemento para resolver las sumas.

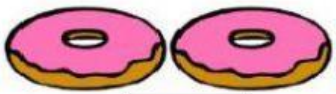 + 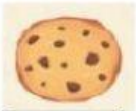 = ☐

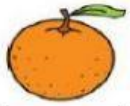 + 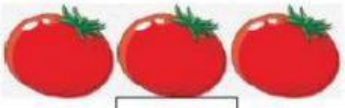 = ☐

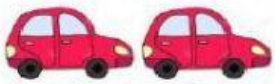 + 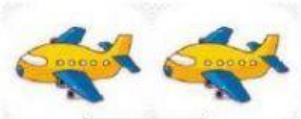 = ☐

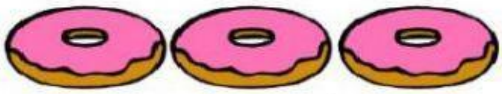 + 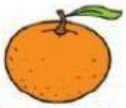 = ☐

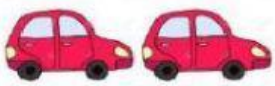 + 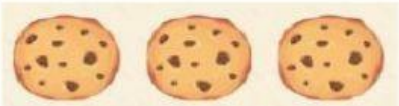 = ☐

LIVEWORKSHEETS